Collège de la Montcient
Gaillon-sur-Montcient

# PRÉPARE TON ENTRÉE EN 5E

## En mathématiques

Les automatismes sous forme de fiches

- DES RAPPELS DE COURS
- DES MÉTHODES EN VIDÉO
- DES EXERCICES CORRIGÉS
- UN ENTRAINEMENT AVEC UN TEST DE POSITIONNEMENT A L'ENTREE EN 5E

Mais aussi des jeux pour les vacances !

Livret réalisé par Mmes Forichon et El Houlagi du collège Eugène Delacroix de Roissy-en-Brie

**Merci aux enseignants de l'académie de Lille, à M. Monka, Mme Hernando, M. Auclair et M. Longuet**

# SOMMAIRE


## THÈME 1 : NOMBRES ET CALCULS

I Les fractions
II Nombres décimaux
III Problèmes

## THÈME 2 : ORGANISATION ET GESTION DE DONNÉES

I Proportionnalité
II Pourcentages
III Tableaux et graphiques

## THÈME 3 : GÉOMÉTRIE

I Mémo: quadrilatères particuliers
II Constructions
III Propriétés des droites
IV Symétrie axiale

## THÈME 4 : GRANDEURS ET MESURES

I Angles
II Périmètres
III Aires

## THÈME 5 : PROGRAMMATION

I. En débranché, sans ordinateur ni tablette
II. Avec ordinateur ou tablette

## ENTRAINEMENT – TEST DE POSITIONNEMENT 5E

## VACANCES – LES JEUX

## LES CORRIGÉS

# Nombres et Calculs

## I. Les fractions

*Scanne le QR-code ou clique ici et accède à toutes les méthodes de M. Monka*

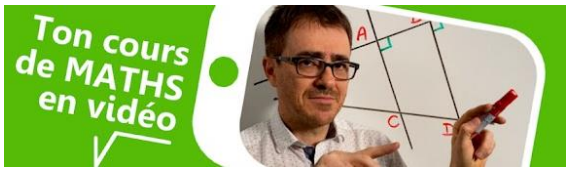


### EXERCICES RESOLUS

**Exercice 1**

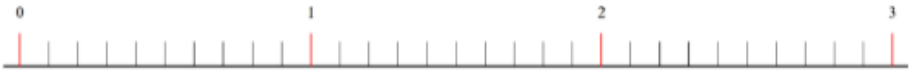

Sur une demi-droite graduée, placer les nombres suivants : $\frac{2}{10}$ ; $\frac{23}{10}$ et $\frac{5}{2}$

**Exercice 2**

Dans une classe de 6ème, il y a 24 élèves. Les trois huitièmes pratiquent un sport.
Combien d'élèves font du sport dans cette classe ?

### SOLUTIONS

**Exercice 1**

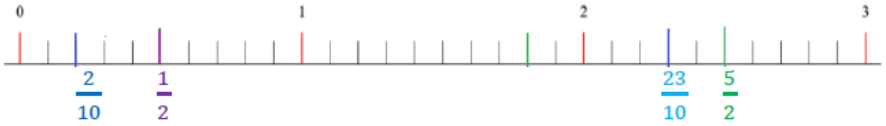

- Pour placer $\frac{23}{10}$, on peut utiliser le fait que : $\frac{23}{10} = \frac{20}{10} + \frac{3}{10} = 2 + \frac{3}{10}$
- Pour placer $\frac{5}{2}$, on reporte 5 fois le demi de l'unité, en partant de l'abscisse 0. On peut aussi utiliser le fait que : $\frac{5}{2} = \frac{4}{2} + \frac{1}{2} = 2 + \frac{1}{2}$

**Exercice 2**

- Je commence par écrire la fraction correspondant à "**trois huitièmes**" : $\frac{3}{8}$
- Prendre les **trois huitièmes** de 24, c'est calculer **trois fois un huitième** de 24 :

$$\boxed{24} \xrightarrow{\text{un huitième}} \boxed{3} \xrightarrow{\text{trois fois}} \boxed{9}$$

Il y a donc 9 élèves qui pratiquent un sport dans la classe.

### A TOI DE JOUER !

### EXERCICE 1

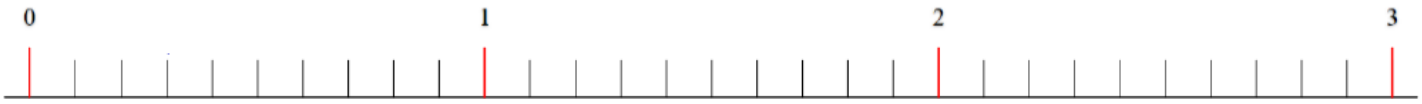

Sur la demi-droite graduée ci-dessous, placer les nombres suivants : $\frac{7}{10}$ ; $\frac{14}{10}$ ; $\frac{20}{10}$ ; $\frac{1}{2}$ ; $\frac{3}{2}$ et $\frac{6}{2}$

### EXERCICE 2

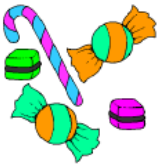

Sophie a 20€ dans son porte-monnaie. Elle en a dépensé les trois cinquièmes pour acheter des bonbons.

Combien Sophie a-t-elle dépensé ?

### EXERCICE 3

Dans une salle de permanence d'un collège, il y a 60 élèves. Un tiers des élèves font des maths, un quart apprennent leur leçon de SVT et les autres bavardent en attendant que ça sonne...

Calculer le nombre d'élèves qui bavardent en attendant que ça sonne.

## EXERCICE 4

Un peu de calcul mental…

| | réponse |
|---|---|
| La moitié de 120 | |
| $\frac{1}{2} \times 64$ | |
| $0{,}5 \times 27$ | |

| | réponse |
|---|---|
| Le quart* de 28 | |
| $\frac{1}{4} \times 60$ | |
| $0{,}25 \times 36$ | |

** le quart c'est la moitié de la moitié*

## EXERCICE 5

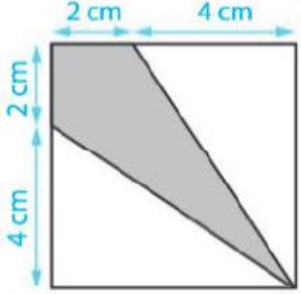

Quelle fraction du carré ci-contre est grisée ?

source : concours Kangourou, 2010

## ENTRAINEMENT EN LIGNE

*Parce que tu es en VACANCES…*
*Scanne le QR-Code ou clique ici pour t'entraîner en t'amusant avec les applications de Christophe Auclair !*

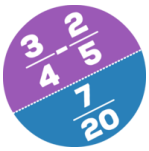


**Domino Fractions**

# II. Nombres décimaux

*Scanne le QR-code ou clique ici et accède à toutes les méthodes de M. Monka*

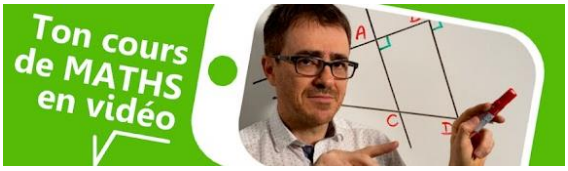


## EXERCICE RESOLU

Pose et effectue les 4 opérations suivantes :

a. La somme de 54,8 et 7,92

b. La différence entre 86,5 et 37,41

c. Le produit de 5,47 par 8,6

d. Le quotient de 737,1 par 13

## SOLUTION

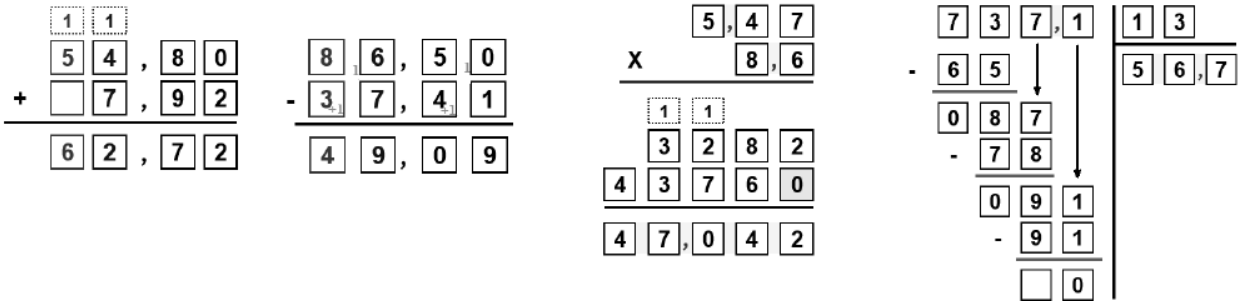

## A TOI DE JOUER !

### EXERCICE 1

Dans chaque cas, trouve la bonne opération et réponds au problème posé.

- Emma commande une paire de basket sur internet. Le prix est de 69,90 € et les frais de livraison sont de 3,45 €.
  **Combien paye-t-elle en tout ?**
  ☐ $69{,}90 + 3{,}45$ ☐ $69{,}90 - 3{,}45$ ☐ $69{,}90 \times 3{,}45$
- Ryan achète une enceinte bluetooth. Le prix est de 39,50 € et le commerçant fait une remise de 7,90 €.
  **Combien paye-t-il son enceinte ?**
  ☐ $39{,}50 + 7{,}90$ ☐ $39{,}50 - 7{,}90$ ☐ $39{,}50 \times 7{,}90$
- Icham offre un bouquet de 8 tulipes à son amie, il paie en tout 10,80 €.
  **Quel est le prix d'une tulipe ?**
  ☐ $10{,}80 + 8$ ☐ $10{,}80 \div 8$ ☐ $10{,}80 \times 8$

### EXERCICE 2

Complète le ticket de caisse suivant :

**Ouvert du lundi au samedi de 8h30 à 21h30 et le dimanche matin de 8h30 à 12h30**

| Quantité | Produit | Prix unitaire | Prix |
|---|---|---|---|
| 1 | Gel douche | 2,68 € | __,__ |
| 3 | Pains chocolat | 0,79 € | __,__ |
| 2 | Yaourts à boire | 4, 50 € | __,__ |

TOTAL EUR [ __,__ ]

Payé en espèces 50 €

Rendu en espèces [ __,__ ]

### EXERCICE 3

Qui présentera le journal télévisé à la rentrée prochaine ? Sans utiliser ta calculatrice et sans poser, effectue mentalement les calculs suivants pour retrouver son identité.

**Etape 1 :** $35{,}7 \times 10 = ?$

| | | |
|---|---|---|
| 357<br>Le personnage a des lunettes | 35,70<br>Le personnage n'a pas de lunettes | 3,57<br>Pour les lunettes : on ne sait pas ! |

**Etape 2 :** $740 \div 100 = ?$

| | | |
|---|---|---|
| 0,74<br>Le personnage a un chapeau | 74 000<br>Le personnage n'a pas de chapeau | 7,4<br>Pour le chapeau : on ne sait pas ! |

**Etape 3 :** $95{,}07 \div 10 = ?$

| | | |
|---|---|---|
| 95,7<br>Le personnage est chauve | 9,57<br>Le personnage a des cheveux courts | 9,507<br>Le personnage a des cheveux longs |

**Etape 4 :** $0{,}9 \times 100 = ?$

| | | |
|---|---|---|
| 90<br>Le personnage a des boucles d'oreille | 7,4<br>Le personnage n'a pas de boucles d'oreille | 74 000<br>Pour les boucles d'oreilles : on ne sait pas ! |

| | | | | | |
|---|---|---|---|---|---|
| 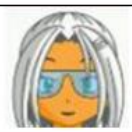 | 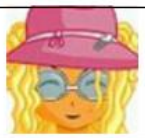 | 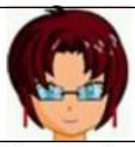 | 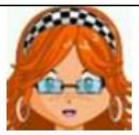 | 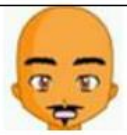 | 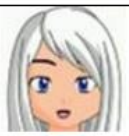 |
| Mme Leplus | Mme Moulin | Mme Canler | Mme Cémoi | M. Durand | Mme Leplat |
| 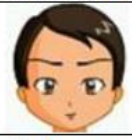 | 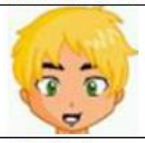 | 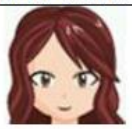 | 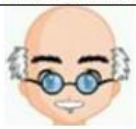 | 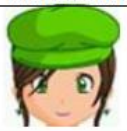 | 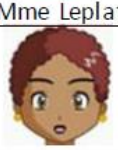 |
| M. Forgez | M. Saison | Mme George | M. Milo | Mme Glazo | Mme Thomas |

## ENTRAINEMENT EN LIGNE

*Parce que tu es en VACANCES... Scanne le QR-Code ou clique ici pour t'entraîner en t'amusant avec les applications de Christophe Auclair !*

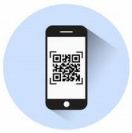

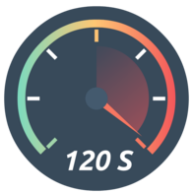

# III. *Problèmes*

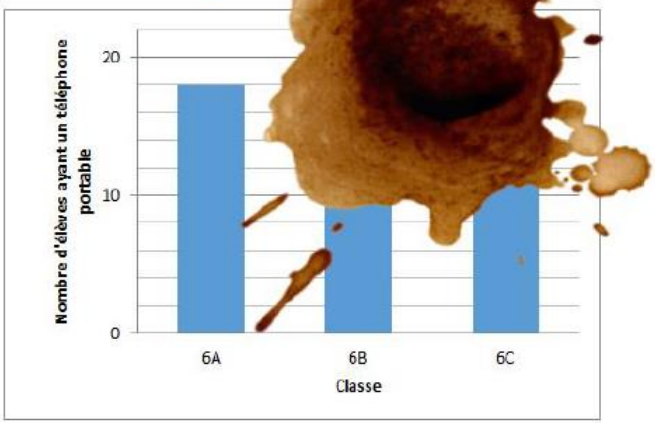

**EXERCICE RESOLU**

Un sondage a été mené sur les 74 élèves de 6e d'un collège pour savoir combien d'entre eux possédaient un téléphone portable. Les réponses des 51 élèves qui en ont un sont récapitulées dans le tableau et le diagramme suivants. Malheureusement, un enseignant a renversé son café sur les documents.

| Classe | 6A | 6B | 6C |
|---|---|---|---|
| Nombre d'élèves ayant un téléphone portable | | | 20 |

Combien d'élèves ont un portable en 6B ?

**SOLUTION**

D'après l'énoncé nous savons que 51 élèves ont un téléphone portable.
Parmi ces **51 élèves** :
● 20 appartiennent à la 6C : information extraite du tableau.
● **18** à la 6A : information extraite du diagramme en barres.

20 + 18 = 38
Il y a donc 38 élèves ayant un téléphone dans ces deux classes.
Sur les 51 élèves, 38 élèves sont en 6A ou 6C, les autres sont en 6B.
51−(20+18)=51−38=13
Il y a donc **13 élèves en 6B** qui ont un téléphone portable.

**A TOI DE JOUER !**

**EXERCICE 1**

Olga souhaite s'offrir un livre et une BD.
À la librairie, elle paie le tout avec 3 billets de 5€ et 4 pièces de 2€. Olga a payé son livre 9,50 €.

Quel est le prix de sa BD ?

**EXERCICE 2**

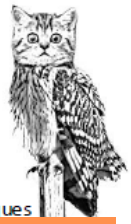

Une mouche a 6 pattes.
Une araignée a 8 pattes.
Ensembles, 2 mouches et 3 araignées ont autant de pattes que 10 oiseaux et combien de chats ?

Concours Kangourou des mathématiques

**EXERCICE 3**

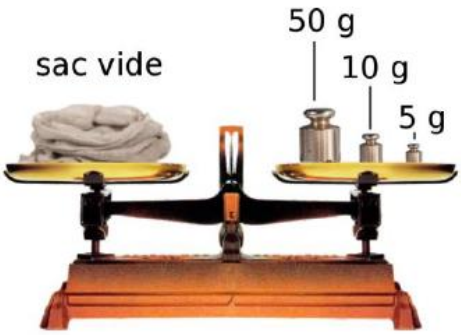

Un sac est rempli de billes toutes identiques. Combien y a-t-il de billes dans ce sac ?

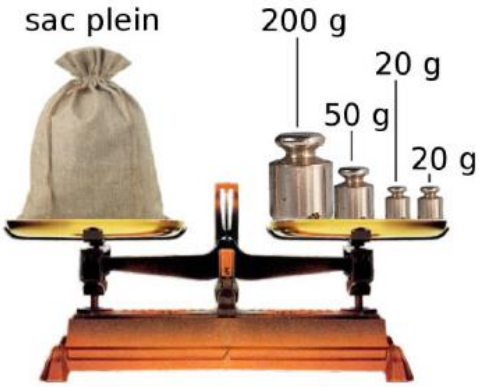


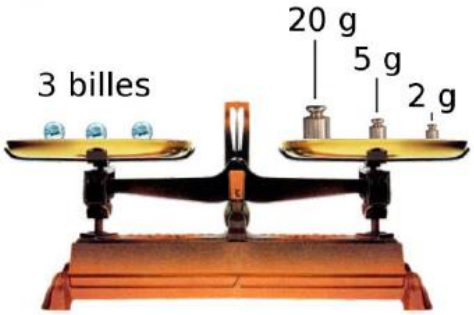

# Organisation et gestion de données

## I. Proportionnalité

*Scanne le QR-code ou clique ici et accède à toutes les méthodes de M. Monka*

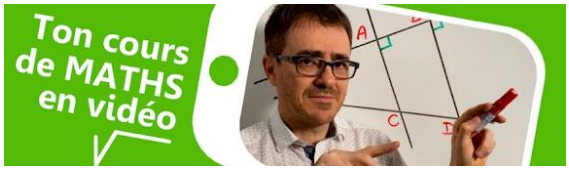


### EXERCICES RESOLUS

**Exercice 1**

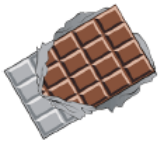

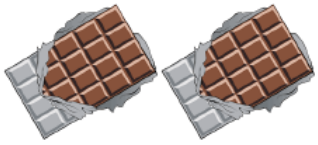

1,50 €
La tablette

2,50 €
Le lot de 2 tablettes

Le prix des tablettes de chocolat est-il proportionnel au nombre de tablettes achetées? Expliquer.

**Exercice 2**

Le tableau ci-dessous donne la durée d'enregistrement vidéo (en h) d'une clé USB en fonction de la capacité de cette clé (en Go).

| Capacité (en Go) | 4 | 8 | 10 |
|---|---|---|---|
| Durée (en h) | 6 | 12 | 15 |

La durée d'enregistrement vidéo (en h) est-elle proportionnelle à la capacité de cette clé (en Go) ?

### SOLUTIONS

**Exercice 1**

1,50 € × 2 = 3 € or ici le prix pour deux tablettes est de 2,50 €.

Ainsi, pour 2 fois plus de chocolat, on ne paie pas 2 fois plus cher : **le prix n'est pas proportionnel** au nombre de tablettes achetées.

**Exercice 2**

On constate que l'on peut passer de chaque nombre de la 1ère ligne à ceux de la 2ème ligne en multipliant toujours par le même nombre :

| Capacité (en Go) | 4 | 8 | 10 |
|---|---|---|---|
| Durée (en h) | 6 | 12 | 15 |

×1,5

La durée d'enregistrement vidéo (en h) est donc **proportionnelle** à la capacité de cette clé (en Go).

**1,5 est appelé le coefficient de proportionnalité.**

### A TOI DE JOUER !

**EXERCICE 1**

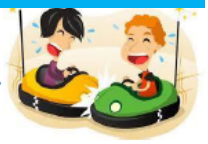

Voici les tarifs pratiqués par un manège.

| Nombre de tours | 1 | 2 | 5 |
|---|---|---|---|
| Prix (en €) | 3 | 6 | 12 |

Le prix est-il proportionnel au nombre de tours?

**EXERCICE 2**

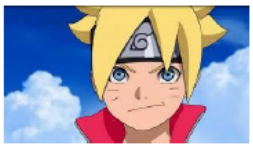

Le documentaliste d'un collège décide d'acheter des mangas pour le CDI. Voici les tarifs.

| Nombre de mangas | 2 | 4 | 10 |
|---|---|---|---|
| Prix (en €) | 13 | 26 | 65 |

Le prix est-il proportionnel au nombre de mangas achetés?

## Exercice 3

Une voiture roule à la vitesse constance de 110 km/h, cela signifie qu'elle parcourt 110 km en 1h.
On considère que la distance (en km) est proportionnelle à la durée (en h).

1. Quelle distance parcourt cette voiture en 2h?
2. Quelle distance parcourt cette voiture en 5h?
3. Quelle distance parcourt cette voiture en 6h30?

Aide : on peut utiliser le tableau suivant.

| Durée (en h) | 1 | 2 | 5 | 6,5 |
|---|---|---|---|---|
| Distance (en km) | | | | |

## Exercice 4

Un paysagiste est payé 4 € pour tondre 200 m² de pelouse.
Son salaire (en €) est proportionnel à la surface tondue (en m²).

1- Combien est-il payé pour tondre 500 m² de pelouse ?
2- Combien est-il payé pour tondre 700 m² de pelouse ?
3- La semaine dernière, il a tondu le gazon d'un client, et a été payé 20 €. Quelle est la surface (en m²) du terrain de ce client ?

Aide : on peut utiliser le tableau suivant.

| Surface (en m²) | 200 | 100 | 400 | 500 |
|---|---|---|---|---|
| Salaire (en €) | 4 | | | |

## Exercice 5

Des camarades souhaitent s'inscrire à un club de squash. Ce club propose deux tarifs à ses adhérents.

| *Tarif Normal :* | *Tarif Privilège :* |
|---|---|
| *8 € la séance* | *20 € la carte « privilège » puis 5 € la séance* |

1- a- Rémi souhaite faire 5 séances de squash. Quel tarif est le plus intéressant pour lui ?

1- b- Lucile souhaite faire 10 séances de squash. Quel tarif est le plus intéressant pour elle ?

2- a- Complète le tableau suivant :

| Nombre de séances | 1 | 2 | 3 | 4 | 5 | 6 | 7 | 8 | 9 | 10 |
|---|---|---|---|---|---|---|---|---|---|---|
| Prix à payer (en €) avec le Tarif Normal | ... | ... | ... | ... | ... | ... | ... | ... | ... | ... |

Le prix à payer (en €) avec le Tarif Normal est-il proportionnel au nombre de séances ?

2- b- Complète le tableau suivant :

| Nombre de séances | 1 | 2 | 3 | 4 | 5 | 6 | 7 | 8 | 9 | 10 |
|---|---|---|---|---|---|---|---|---|---|---|
| Prix à payer (en €) avec le Tarif Privilège | ... | ... | ... | ... | ... | ... | ... | ... | ... | ... |

Le prix à payer (en €) avec le Tarif Privilège est-il proportionnel au nombre de séances ?

3- A partir de combien de séances le Tarif Privilège devient-il plus intéressant que le Tarif Normal ? Observe bien les deux tableaux précédents ...

# II. Pourcentages

*Scanne le QR-code ou clique ici et accède à toutes les méthodes de M. Monka*

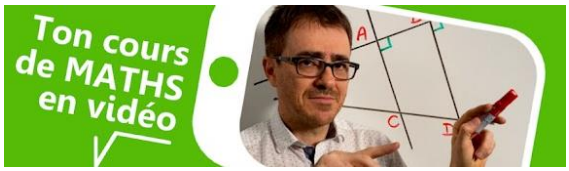


## EXERCICE RESOLU

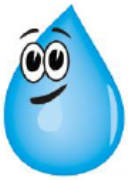

La chaudière d'Anaïs fuit.
En 2019, elle avait consommé 120 $m^3$ d'eau.
Le plombier estime que sa consommation d'eau augmente de 15% en 2020.

Quelle quantité d'eau supplémentaire consomme-t-elle en 2020 ?

## SOLUTION

Pour calculer 15% de 120 $m^3$ : on multiplie 120 $m^3$ par $\frac{15}{100}$.

Augmentation = $\frac{15}{100} \times 120\ m^3$

Augmentation = $0{,}15 \times 120\ m^3$
Augmentation = 18 $m^3$
L'augmentation en 2020 est de 18 $m^3$.

## A TOI DE JOUER !

### EXERCICE 1

1.

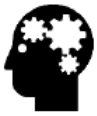

Après trois semaines de vacances, on peut perdre jusqu'à 20% de notre QI (Quotient intellectuel). Heureusement, cela revient rapidement !
   Sachant qu'Émile a 98 de QI, combien peut-il perdre en 3 semaines de vacances ?`

2.

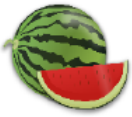

92 % de la masse d'une pastèque est constituée d'eau. Calculer la masse d'eau d'une pastèque de 3,5 kg.

3.

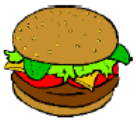

7 % de la population américaine mange des hamburgers tous les jours.
   Calculer le nombre d'américains qui mangent des hamburgers tous les jours.
   *La population américaine est d'environ 328 millions.*

### EXERCICE 2

Relier chaque cellule de gauche à une cellule de droite.

revient à...

| | |
|---|---|
| Prendre 10% d'une quantité | Prendre la moitié de cette quantité |
| Prendre 25% d'une quantité | Diviser cette quantité par 10 |
| Prendre 50% d'une quantité | Prendre le quart de cette quantité |

### EXERCICE 3

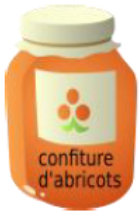


Masse : 35 g
Sucre : 50%

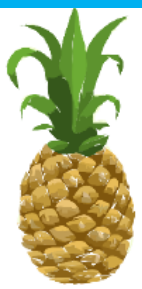

Masse : 280 g
Sucre : 10%

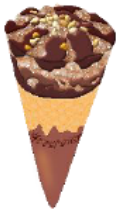

Masse : 75 g
sucre : 20%

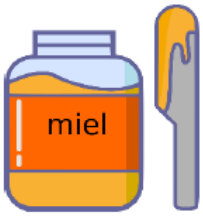


Masse : 20 g
sucre : 75%

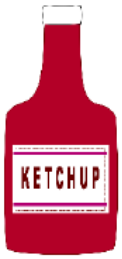


Masse : 48 g
Sucre : 25%

Il est recommandé de consommer au maximum 25 g de sucre par jour

Voilà une partie des aliments que Robert a mangé aujourd'hui.
Calculer mentalement la masse de sucre consommée avec ces aliments.

Pour en savoir plus : https://www.mangerbouger.fr/PNNS

## EXERCICE 5

Des camarades souhaitent s'inscrire à un club de squash. Ce club propose deux tarifs à ses adhérents.

| *Tarif Normal :*<br>*8 € la séance* | *Tarif Privilège :*<br>*20 € la carte « privilège » puis 5 € la séance* |
|---|---|

1- a- Rémi souhaite faire 5 séances de squash. Quel tarif est le plus intéressant pour lui ?

1- b- Lucile souhaite faire 10 séances de squash. Quel tarif est le plus intéressant pour elle ?

2- a- Complète le tableau suivant :

| Nombre de séances | 1 | 2 | 3 | 4 | 5 | 6 | 7 | 8 | 9 | 10 |
|---|---|---|---|---|---|---|---|---|---|---|
| Prix à payer (en €) avec le Tarif Normal | ... | ... | ... | ... | ... | ... | ... | ... | ... | ... |

Le prix à payer (en €) avec le Tarif Normal est-il proportionnel au nombre de séances ?

2- b- Complète le tableau suivant :

| Nombre de séances | 1 | 2 | 3 | 4 | 5 | 6 | 7 | 8 | 9 | 10 |
|---|---|---|---|---|---|---|---|---|---|---|
| Prix à payer (en €) avec le Tarif Privilège | ... | ... | ... | ... | ... | ... | ... | ... | ... | ... |

Le prix à payer (en €) avec le Tarif Privilège est-il proportionnel au nombre de séances ?

3- A partir de combien de séances le Tarif Privilège devient-il plus intéressant que le Tarif Normal ? Observe bien les deux tableaux précédents ...

# III. *Tableaux et graphiques*

*Scanne le QR-code ou clique ici et accède à toutes les méthodes de M. Monka*

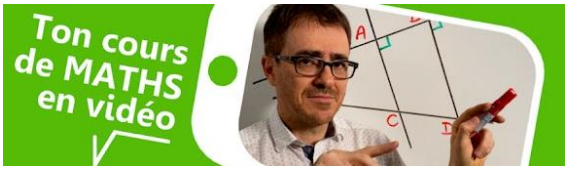


## EXERCICE RESOLU

Un professeur de français a demandé à ses élèves quel était leur type de livre préféré.

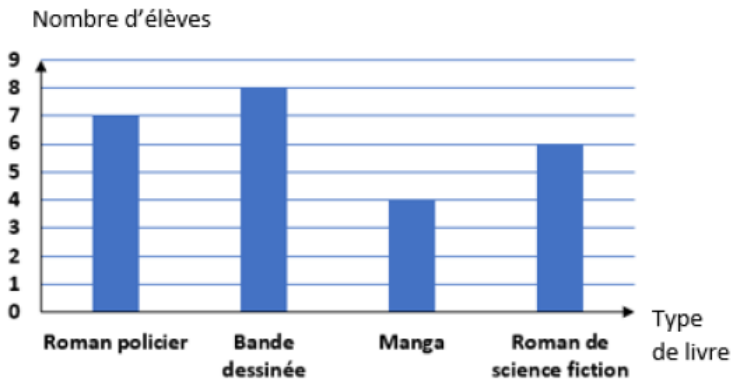

Le digramme ci-contre donne les réponses des élèves.

1. Combien d'élèves préfèrent lire un roman de science-fiction ?
2. Quel type de livre a recueilli 4 votes ?
3. Quel type de livre a recueilli le plus de votes ?
4. Combien d'élèves ont répondu au questionnaire de leur professeur ?

## SOLUTION

1. 6 élèves préfèrent lire un roman de science-fiction.
2. Les mangas ont recueilli 4 votes.
3. La bande dessinée a obtenu le plus de votes. Elle a obtenu 8 votes.
4. Je calcule le nombre total de réponses : 7 + 8 + 4 + 6 = 25 25 élèves ont répondu à leur professeur de français.

## A TOI DE JOUER !

### EXERCICE 1

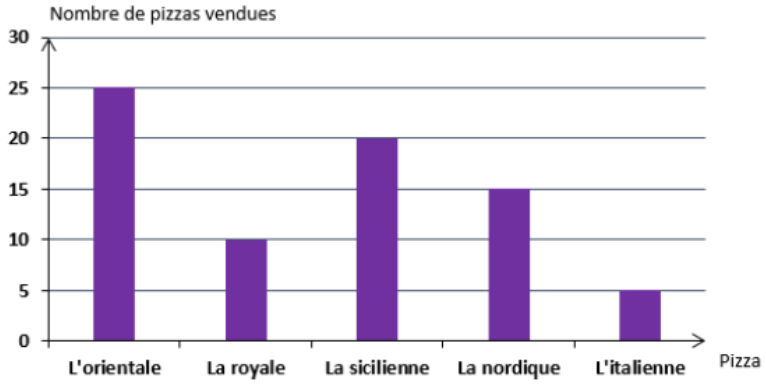

Le diagramme ci-contre nous renseigne sur le nombre de pizzas vendues samedi soir par un restaurateur.

1. Quelle est la pizza la plus vendue ?
2. Combien a-t-il vendu de « nordiques » ?
3. Quelles sont les pizzas qui ont été vendues plus de 15 fois ?
4. Combien de pizzas ont été vendues samedi soir ?

### EXERCICE 2

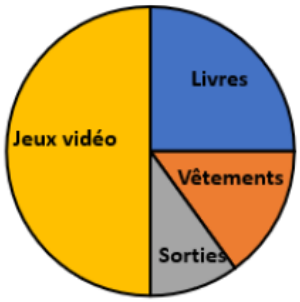

Ce diagramme circulaire donne la répartition des dépenses d'un adolescent.

1. Quel pourcentage de son argent de poche représente la dépense pour les jeux vidéo ?
2. Quel pourcentage de son argent de poche représente la dépense pour les livres ?

### EXERCICE 3

Le tableau ci-dessous donne les distances en kilomètres entre des villes des Hauts de France.

| | Douai | Dunkerque | Lens | Lille | Maubeuge |
|---|---|---|---|---|---|
| **Douai** | | 118 | 24 | 40 | 75 |
| **Dunkerque** | 118 | | 103 | 93 | 164 |
| **Lens** | 24 | 103 | | 38 | 93 |
| **Lille** | 40 | 93 | 38 | | 87 |
| **Maubeuge** | 75 | 164 | 93 | 87 | |

La distance entre Maubeuge et Lens est 93 km.

1. Quelle est la distance en kilomètres entre Lens et Lille ?
2. Quelles sont les villes distantes de 93 km ?
3. Quelles sont les deux villes les plus proches ?
4. Quelles sont les deux villes les plus éloignées ?
5. Pierre habite Dunkerque. Le week-end dernier, il est allé chez son meilleur ami.
   En observant les deux photos suivantes, trouver dans quelle ville habite son meilleur ami.

Au départ

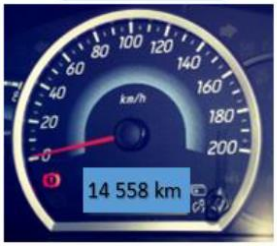


A l'arrivée

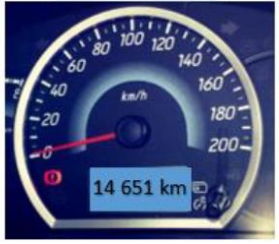

# Espace et géométrie

## I. *Mémo : quadrilatères particuliers*

**Schéma bilan**

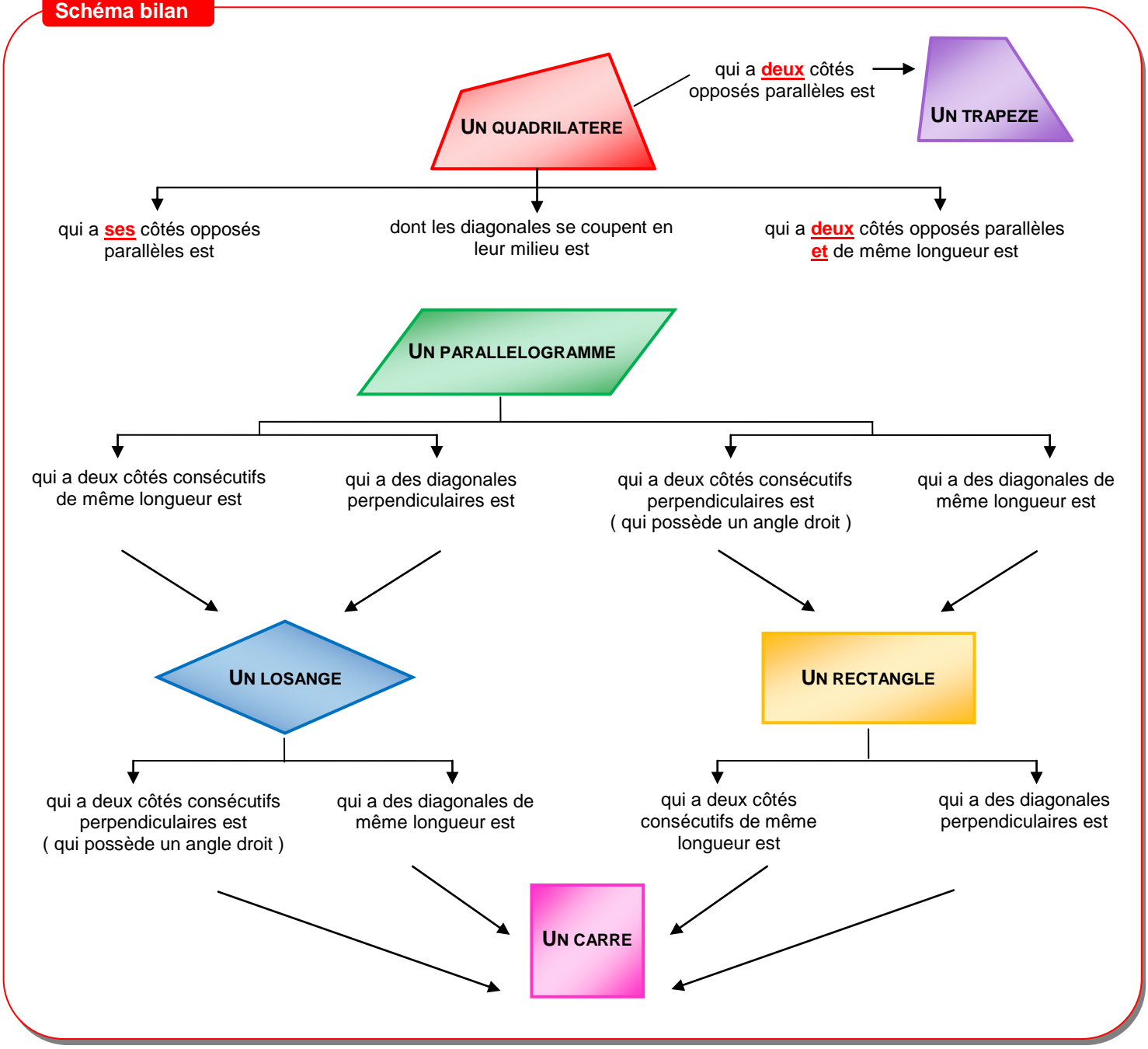

# II. Constructions

*Scanne les QR-codes ou clique ici et accède à toutes les méthodes de M. Monka*

**EXERCICE RESOLU**

Décrire les figures ci-dessous puis les reproduire en vraie grandeur.

| figure 1 | figure 2 | figure 3 |
|---|---|---|
| 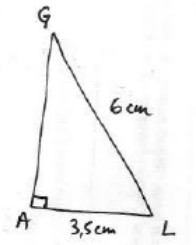  | 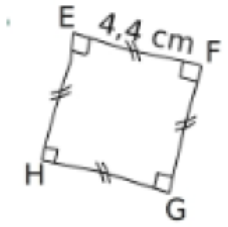  | 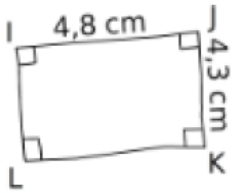  |

**SOLUTION**

| figure 1 | figure 2 | figure 3 |
|---|---|---|
| Le triangle GAL a un angle droit : **GAL est un triangle rectangle en A.** **Utiliser l'équerre.** | Le quadrilatère EFGH a 4 angles droits et 4 côtés de même longueur : **EFGH est un carré**. **Utiliser l'équerre.** | Le quadrilatère IJKL a 4 angles droits : **IJKL est un rectangle**. **Utiliser l'équerre.** |

**A TOI DE JOUER !**

Pour chaque exercice, décrire la figure puis construire la figure.

**EXERCICE 1**

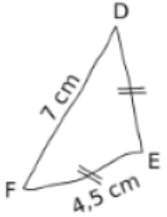


**EXERCICE 2**

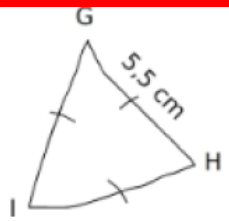


**EXERCICE 3**

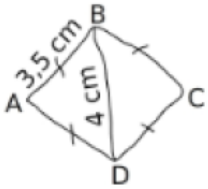


**EXERCICE 4**

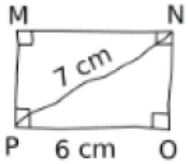


**EXERCICE 5**

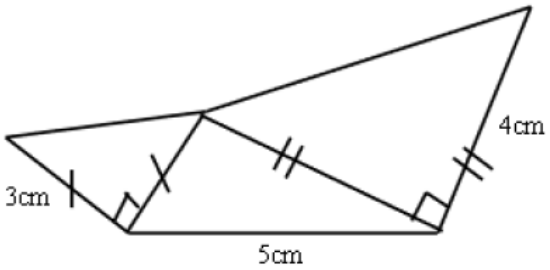

1. Décrire la figure ci-dessous.
2. Reproduire la figure.

Aide : Penser à utiliser le compas pour tracer les triangles.

**EXERCICE 6**

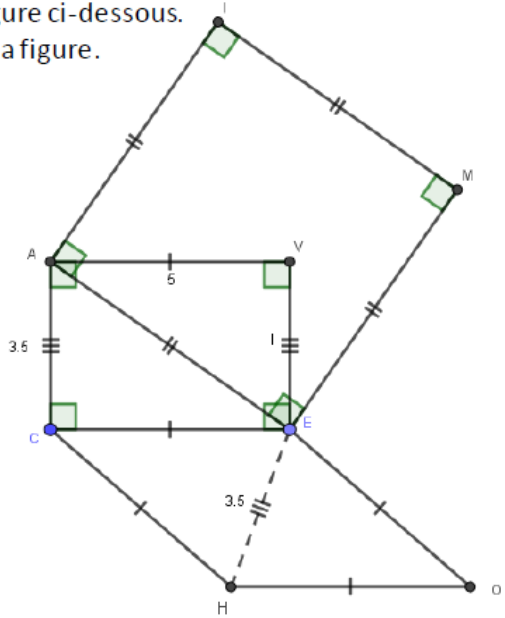

1. Décrire la figure ci-dessous.
2. Reproduire la figure.

# III. Propriétés des droites

*Scanne les QR-codes ou clique ici et accède à toutes les méthodes de M. Monka*

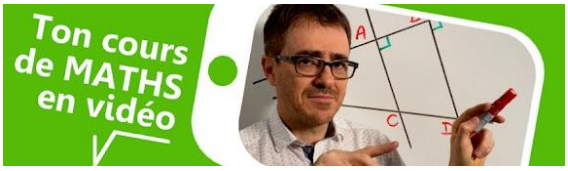


## EXERCICES RESOLUS

**Exercice 1**

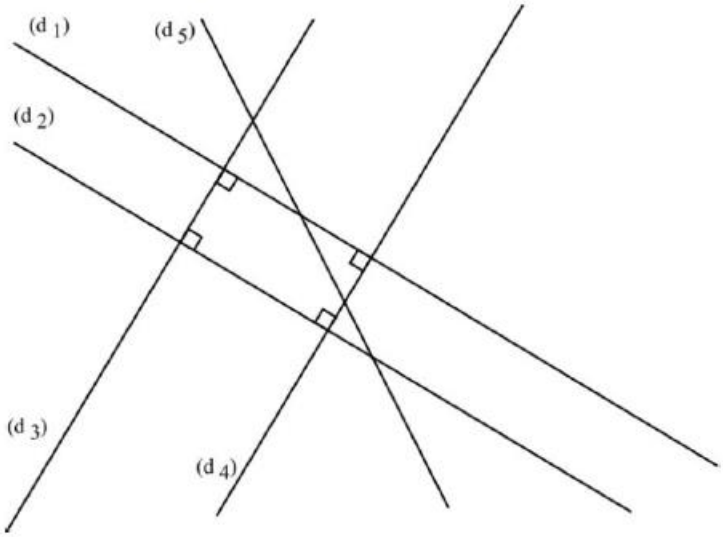

On considère la figure ci-dessous.

1. Donner deux droites perpendiculaires entre elles.
2. Donner deux droites parallèles entre elles.

**Exercice 2**

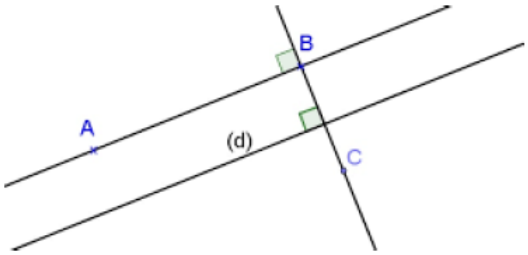

On considère la figure ci-dessous.

Démontrer que les droites (AB) et (d) sont parallèles.

## SOLUTIONS

**Exercice 1**

1. $(d_3) \perp (d_2)$ ou $(d_3) \perp (d_1)$ ou $(d_4) \perp (d_2)$ ou $(d_4) \perp (d_1)$
2. $(d_3) // (d_4)$ ou $(d_2) // (d_1)$

**Exercice 2**

On sait que : (AB) ⊥ (BC) et (d) ⊥ (BC)

↓

On utilise la propriété :
Si deux droites sont perpendiculaires à une même droite alors elles sont parallèles

On en déduit que : (AB) // (d)

**A TOI DE JOUER !**

## Exercice 1

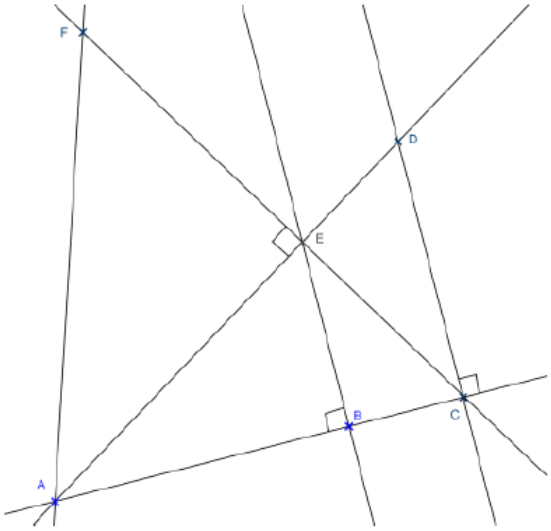

On considère la figure ci-dessous.

1. Donner deux droites perpendiculaires entre elles.
2. Donner deux droites parallèles entre elles.

## Exercice 2

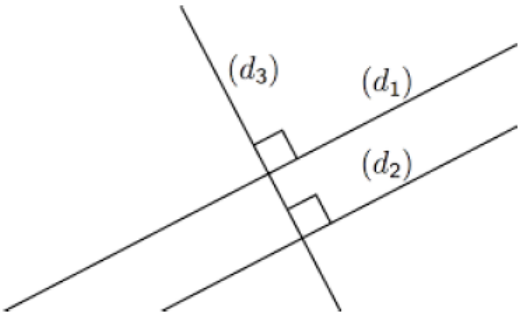

On considère la figure ci-dessous.

Démontrer que les droites $(d_1)$ et $(d_2)$ sont parallèles.

## Exercice 3

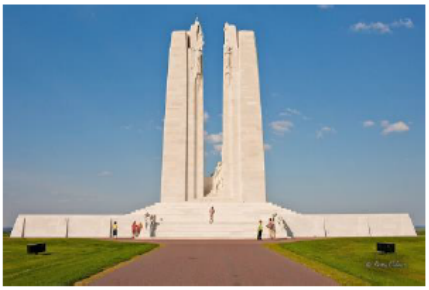

figure 1

Le mémorial canadien de Vimy (figure 2) honore la mémoire des soldats canadiens morts pour la France pendant la guerre 1914-1918. Il est constitué de deux pylônes, perpendiculaires au sol, représentant la France et le Canada. On a modélisé ce mémorial par la figure 2.

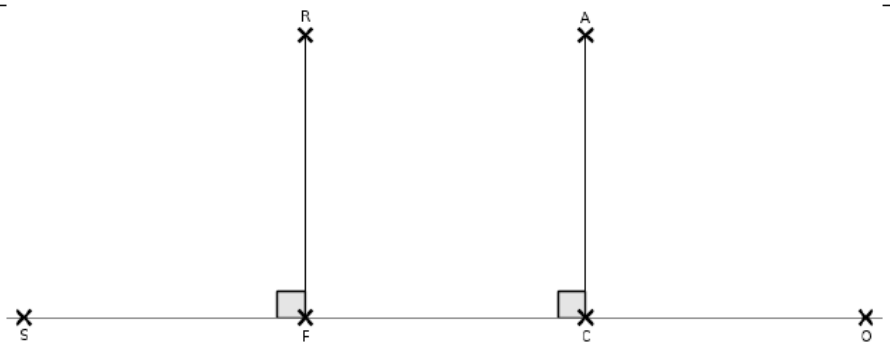


figure 2

Démontrer que les droites (RF) et (AC) sont parallèles.

# IV. Symétrie axiale

*Scanne le QR-code ou clique ici et accède à toutes les méthodes de M. Monka*

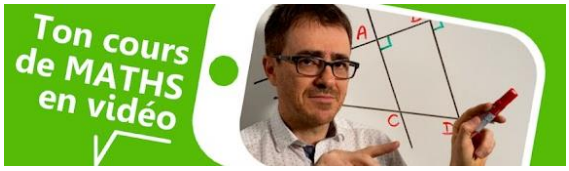


## EXERCICE RESOLU

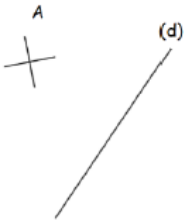

Construire A' le symétrique du point A par rapport à la droite (d).

## SOLUTION

| 1. Tracer la droite perpendiculaire à (d) passant par A. | 2. A l'aide du compas, reporter la distance de A à la droite (d). | 3. Le point A' est le point d'intersection de la droite perpendiculaire et de l'arc de cercle. |
|---|---|---|
| 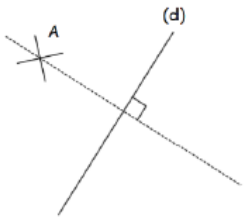 | 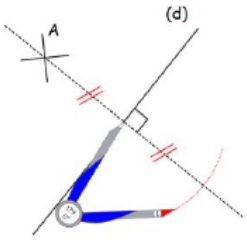 | 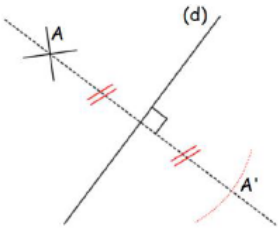 |

## A TOI DE JOUER !

### EXERCICE 1

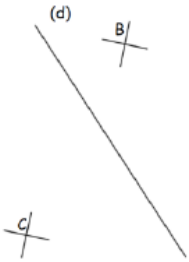

Construire le symétrique des points B et C par rapport à la droite (d).

### EXERCICE 2

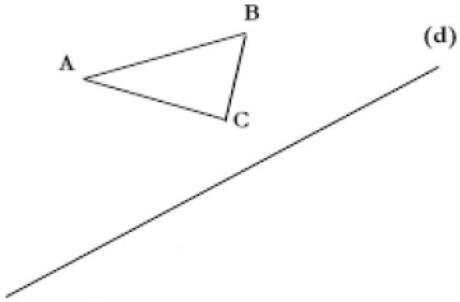

Construire le symétrique du triangle ABC par rapport à la droite (d).

### EXERCICE 3

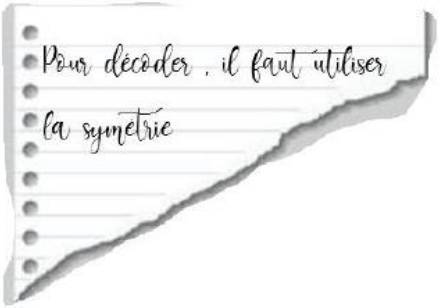

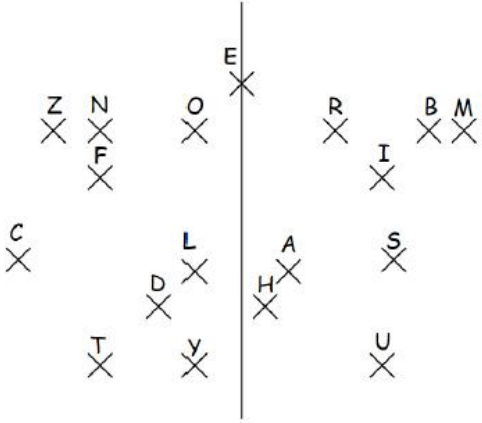

Un espion te donne le message suivant :

ZAET

Sauras-tu trouver la solution ?

## EXERCICE 4

1.

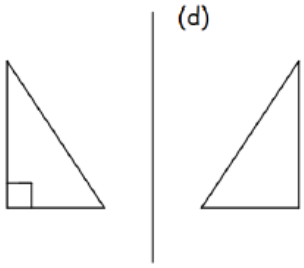

Compléter le codage de cette figure. La droite (d) est un axe de symétrie de la figure.

2.

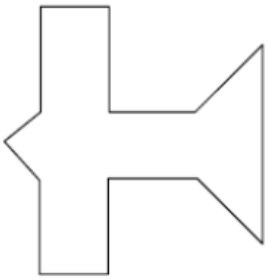

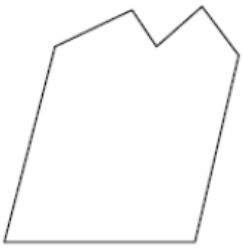

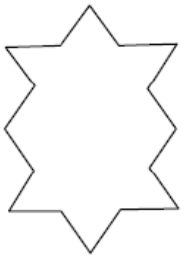

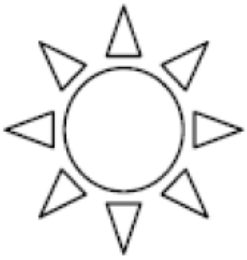

Tracer, s'ils existent, le(s) axe(s) de symétrie des figures ci-dessous.

## ENTRAINEMENT EN LIGNE

*Parce que tu es en VACANCES…*
*Scanne le QR-Code ou clique ici pour t'entraîner en t'amusant avec les applications de* ***Christophe Auclair****!*

# Grandeurs et mesures

## I. Angles

*Scanne les QR-codes ou clique ici et accède à toutes les méthodes de M. Monka*

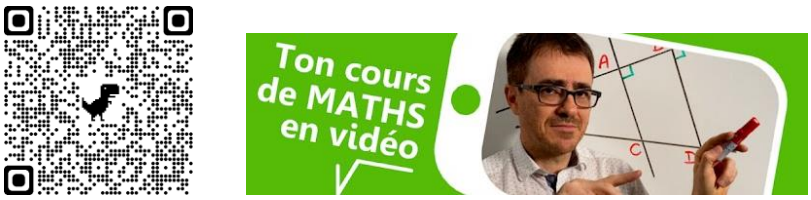


**EXERCICES RESOLUS**

### Mesurer un angle

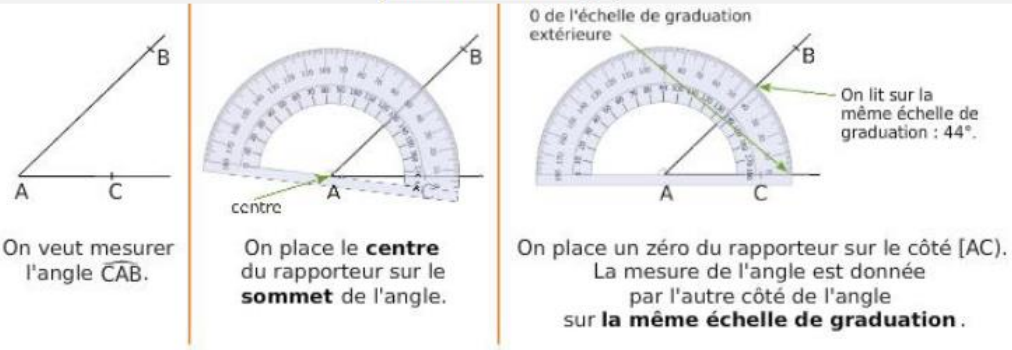


On veut mesurer l'angle $\widehat{CAB}$.

On place le **centre** du rapporteur sur le **sommet** de l'angle.

On place un zéro du rapporteur sur le côté [AC]. La mesure de l'angle est donnée par l'autre côté de l'angle sur **la même échelle de graduation**.

### Tracer un angle de 108°

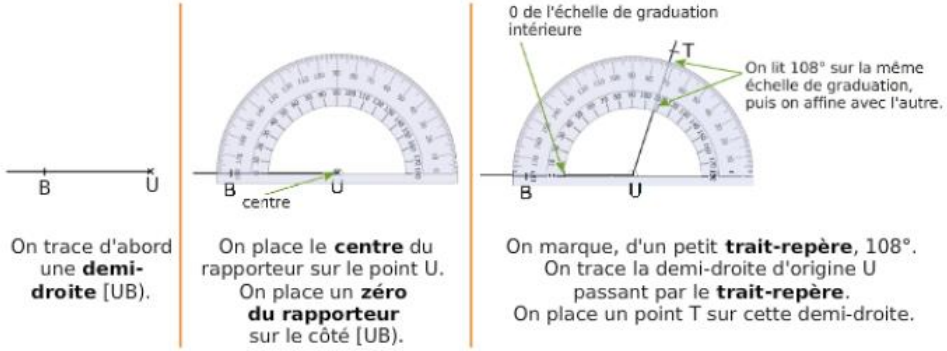


On trace d'abord une **demi-droite** [UB).

On place le **centre** du rapporteur sur le point U. On place un **zéro du rapporteur** sur le côté [UB).

On marque, d'un petit **trait-repère**, 108°. On trace la demi-droite d'origine U passant par le **trait-repère**. On place un point T sur cette demi-droite.

**A TOI DE JOUER !**

**EXERCICE 1**

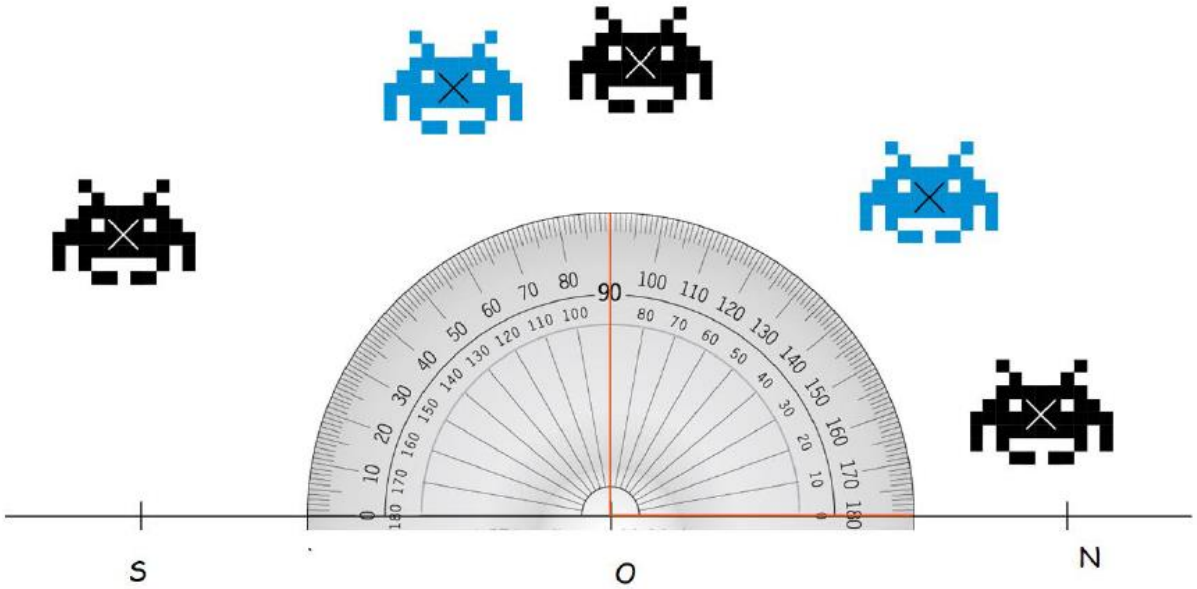

La terre est attaquée ! Pour la défendre, on a placé deux canons au point O : pour chaque canon tu vas devoir fournir un angle afin de tirer sur le monstre qui arrive.
Pour les monstres bleus, tu dois donner la mesure d'un angle dont un côté est [ON).
Pour les monstres noirs, tu dois donner la mesure d'un angle dont un côté est [OS).

## EXERCICE 2

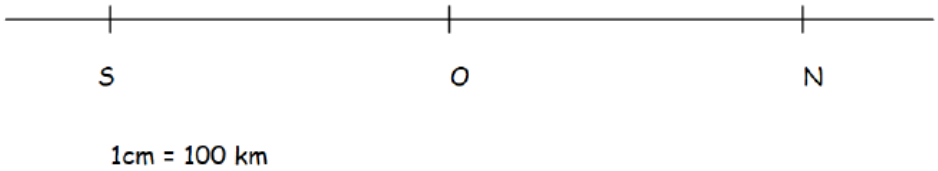

Des monstres ont un système de camouflage. C'est à toi de placer la position de chaque monstre sur la carte ci-dessous à l'aide des informations fournies :

$monstre\ 1\ (A)$ : $\widehat{NOA} = 60°\ et\ OA = 250\ km$ $\quad$ $monstre\ 2\ (B)$ : $\widehat{NOB} = 160°\ et\ OB = 380\ km$

$monstre\ 3\ (C)$ : $\widehat{COS} = 80°\ et\ OC = 400\ km$ $\quad$ $monstre\ 4\ (D)$ : $\widehat{DOS} = 95°\ et\ OD = 480\ km$

# II. Périmètres

*Scanne le QR-code ou clique ici et accède à toutes les méthodes de M. Monka*

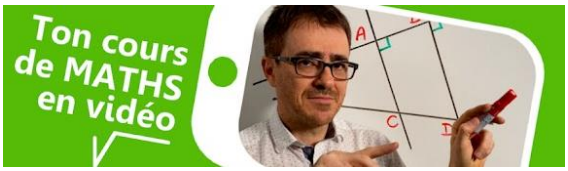


## EXERCICES RESOLUS

Calculer le périmètre du rectangle ABCD.

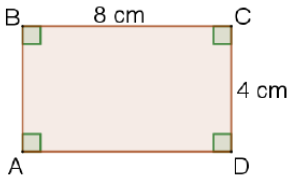


Calculer la longueur de ce cercle. Arrondir à l'unité.

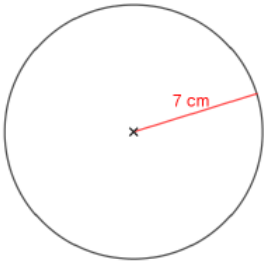


## SOLUTIONS

$\mathcal{P}$ = 4+ 8 + 4+ 8 = 24

Cette figure a un périmètre de **24 cm**.

Dans cet exercice, on donne le **rayon du cercle** égal à 7 cm. Tu dois alors utiliser la formule suivante:

$L = 2 \times \pi \times \boldsymbol{R}$ avec $\pi \approx 3{,}14$. Dans cette formule, **la lettre $\boldsymbol{R}$ désigne le rayon.** Le rayon est de 7 cm. On remplace donc $R$ par 7 dans la formule.

$$L = 2 \times \pi \times R$$
$$L \approx 2 \times 3{,}14 \times 7cm \approx 44cm$$

La longueur du cercle est d'environ 44 cm.

## A TOI DE JOUER !

### EXERCICE 1

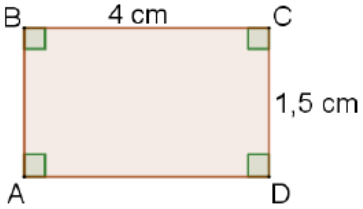


Calculer le périmètre du rectangle ABCD.

### EXERCICE 2

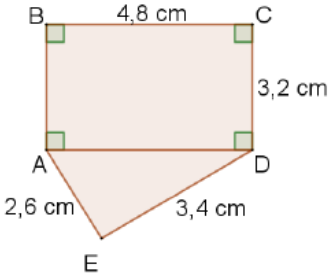


Calculer le périmètre du polygone ABCDE.

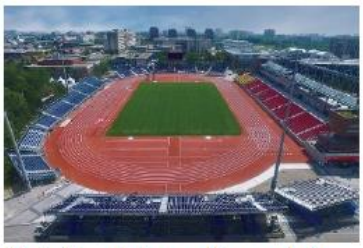

Voici le schéma d'une piste d'athlétisme. Les longueurs sont arrondies à l'unité.

### EXERCICE 3

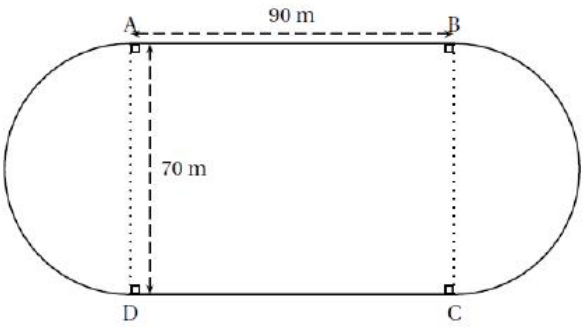


ABCD est un rectangle

AB = 90 m et AD = 70 m

Calculer la longueur d'un tour de piste. (On donnera le résultat arrondi à l'unité).

## ENTRAINEMENT EN LIGNE

*Parce que tu es en VACANCES... Scanne le QR-Code ou clique ici pour t'entraîner en t'amusant avec les applications de Christophe Auclair!*

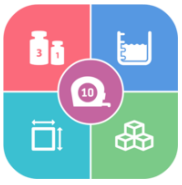

# III. Aires

*Scanne le QR-code ou clique ici et accède à toutes les méthodes de M. Monka*

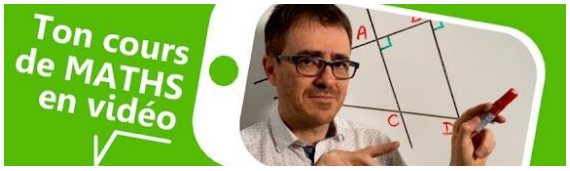


## EXERCICES RESOLUS

### Enoncé

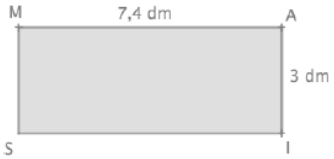

Calculer l'aire du rectangle MAIS.
Convertir la réponse en m².

### Solution

$\mathcal{A}_{rectangle}$ = longueur × largeur

$\mathcal{A}_{rectangle}$ = 7,4 dm × 3 dm

$\mathcal{A}_{rectangle}$ = 22,2 dm²

$\mathcal{A}_{rectangle}$ = 0,222 m²

pensez à mettre l'unité

### Enoncé

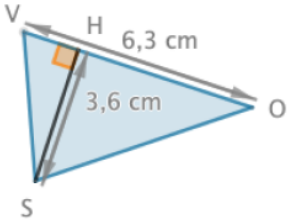

Calculer l'aire du triangle ci-dessous.

### Solution

$\mathcal{A}_{triangle} = \frac{\text{longueur de la base} \times \text{hauteur}}{2}$

On écrit la formule pour calculer l'aire d'un triangle

$\mathcal{A}_{triangle} = \frac{6{,}3 \text{ cm} \times 3{,}6 \text{ cm}}{2}$

$\mathcal{A}_{triangle}$ = 11,34 cm²

### Enoncé

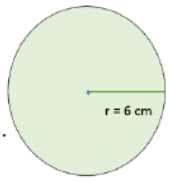

Calculer l'aire d'un disque de **7 cm de rayon**.
Donner la valeur arrondie au cm² près.

### Solution

$\mathcal{A}_{disque} = \pi \times r \times r$ — On écrit la formule pour calculer l'aire d'un disque

$\mathcal{A}_{disque} \approx 3{,}14 \times 6\ cm \times 6\ cm$

$\mathcal{A}_{disque} \approx 113$ cm² — Valeur arrondie à l'unité

## A TOI DE JOUER !

### EXERCICE 1

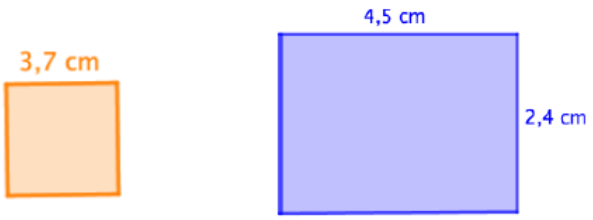

Calculer l'aire du carré et du rectangle ci-dessous :

### EXERCICE 2

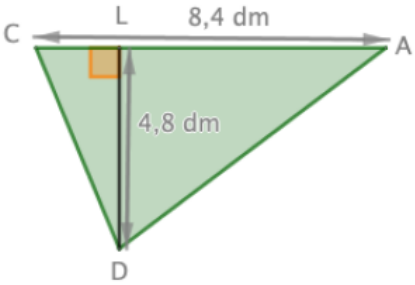

Calculer l'aire du triangle ci-dessous.

### EXERCICE 3

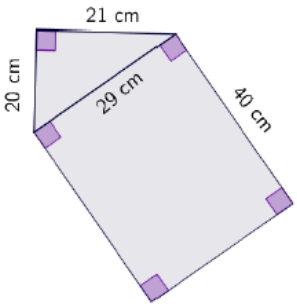

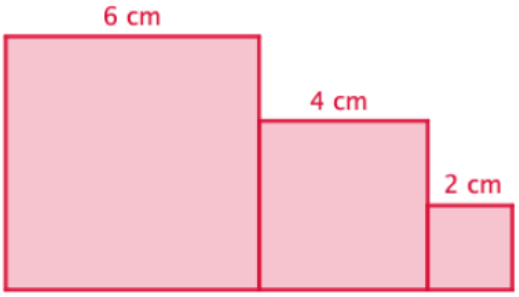

Calculer l'aire des figures ci-dessous sachant que la deuxième est constituée de 3 carrés.

## Exercice 4

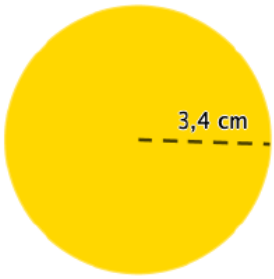

Calculer l'aire de la figure ci-contre.
Donner la valeur arrondie à l'unité.

## Exercice 5

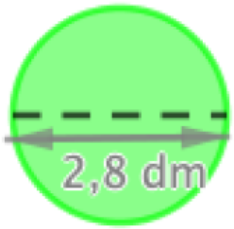

Calculer l'aire de la figure ci-contre.
Donner la valeur arrondie à l'unité.

## Exercice 6

Léa possède un jardin qu'elle voudrait transformer en une prairie fleurie.
Une fontaine circulaire est installée dans la partie rectangulaire.

1.

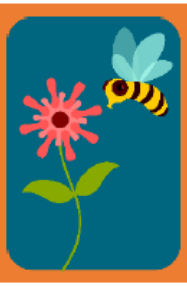

Calculer l'aire totale qu'elle pourra semer.

Voici les indications qu'on trouve sur la boîte :

**Prairie fleurie**

- Floraison rapide ;
- Fleuri tout l'été ;
- Sans entretien ;
- Couvre 25 m² ;
- Hauteur jusqu'à 50 cm ;
- Exposition : Ensoleillée.

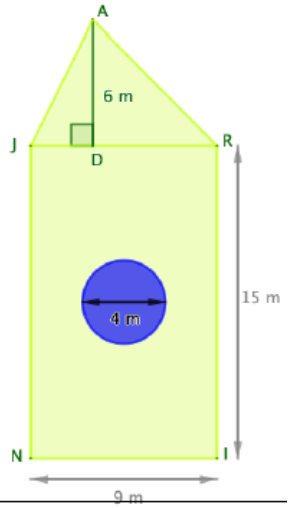


2. Calculer le nombre de boîtes nécessaires pour réaliser son nouveau jardin extraordinaire.

---

## Entrainement en ligne

*Parce que tu es en VACANCES…*
*Scanne le QR-Code ou clique ici pour t'entraîner en t'amusant avec les applications de Christophe Auclair!*

# Algorithmique et programmation

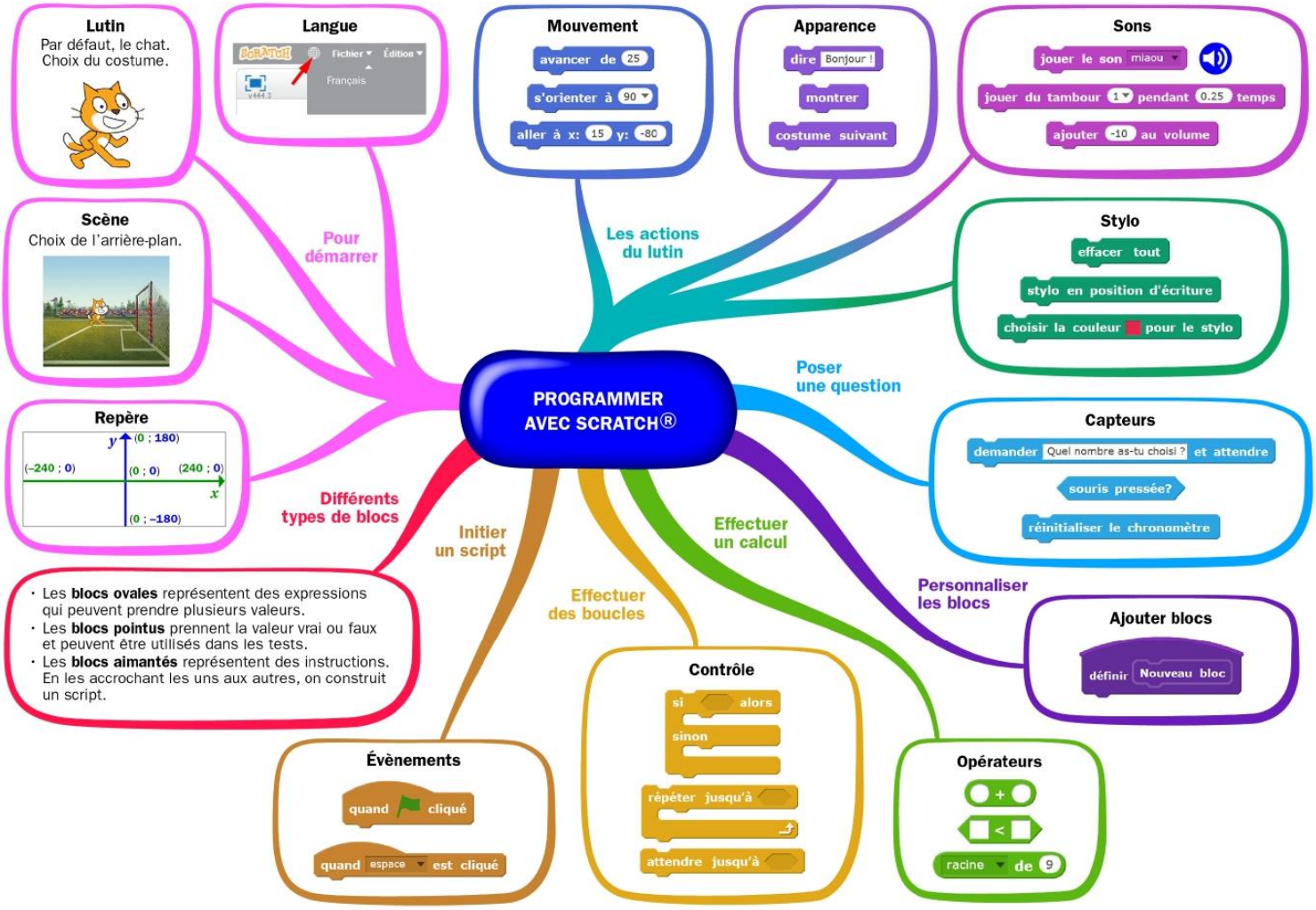


*Scanne le QR-code ou clique ici et accède à toutes les méthodes de Mme Hernando en vidéo !*

## I. En débranché, sans ordinateur ni tablette

**EXERCICE 1**

Voici trois programmes réalisés avec le logiciel Scratch :

- au départ de chaque programme le « lutin » est orienté vers la droite,
- les longueurs sont en pixel.

Chacun de ces programmes permet de réaliser le tracé d'un des chiffres ci-dessous (**6**, **4**, **3** ou **2**), l'extrémité entourée d'un cercle est le point de départ.

```
quand a est pressé
avancer de 40
tourner de 90 degrés
avancer de 40
tourner de 90 degrés
avancer de 40
tourner de 90 degrés
avancer de 40
tourner de 90 degrés
avancer de 40
```

```
quand b est pressé
tourner de 180 degrés
avancer de 40
tourner de 90 degrés
avancer de 80
tourner de 90 degrés
avancer de 40
tourner de 90 degrés
avancer de 40
tourner de 90 degrés
avancer de 40
```

```
quand c est pressé
avancer de 40
tourner de 90 degrés
avancer de 40
tourner de 90 degrés
avancer de 40
tourner de 180 degrés
avancer de 40
tourner de 90 degrés
avancer de 40
tourner de 90 degrés
avancer de 40
```

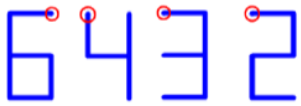


1. Associer à chaque programme, le chiffre qu'il permet de tracer.
2. En s'inspirant des autres programmes, écrire le programme du chiffre qui n'en a pas.

## EXERCICE 2

On donne le programme suivant qui permet de tracer plusieurs triangles équilatéraux de tailles différentes.

Ce programme comporte une variable nommée "côté". Les longueurs sont données en pixels.

On rappelle que l'instruction 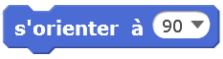

signifie que l'on se dirige vers la droite.

| Numéros d'instructions | Script |
|---|---|
| 1 | quand cliqué |
| 2 | effacer tout |
| 3 | aller à x: -200 y: -100 |
| 4 | s'orienter à 90 |
| 5 | mettre côté à 100 |
| 6 | répéter 5 fois |
| 7 | triangle |
| 8 | avancer de côté |
| 9 | ajouter à côté -20 |

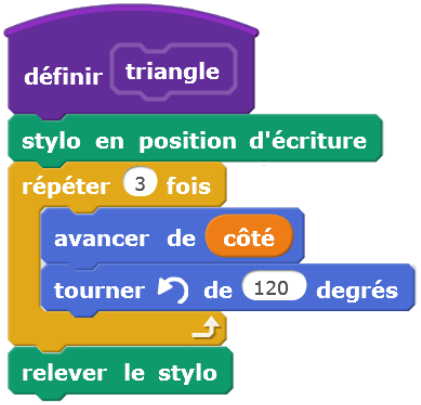

Le bloc **triangle**

1. Quelles sont les coordonnées du point de départ du tracé ?
2. Combien de triangles sont dessinés par le script ?
3. a. Quelle est la longueur (en pixels) du côté du deuxième triangle tracé ?
   b. Tracer à main levée l'allure de la figure obtenue quand on exécute ce script.
4. On modifie le script initial pour obtenir la figure ci-contre.

Indiquer le numéro d'une instruction du script après laquelle on peut placer l'instruction 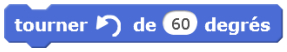

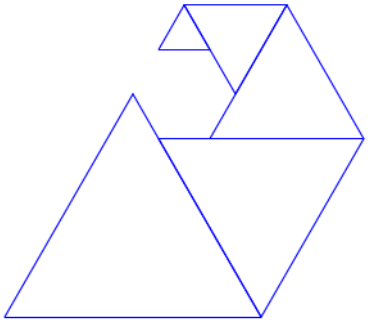

pour obtenir cette nouvelle figure.

## EXERCICE 3

Margot a écrit le programme suivant. Il permet de dessiner avec trois touches du clavier.

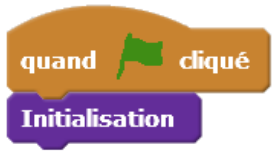


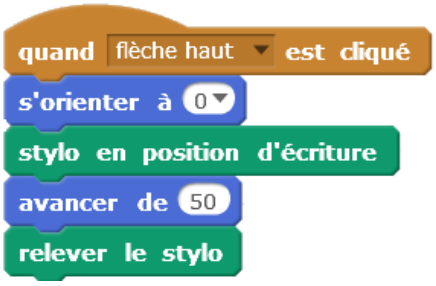


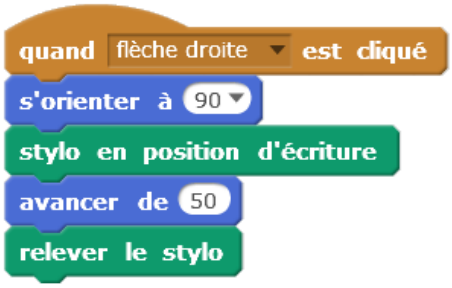


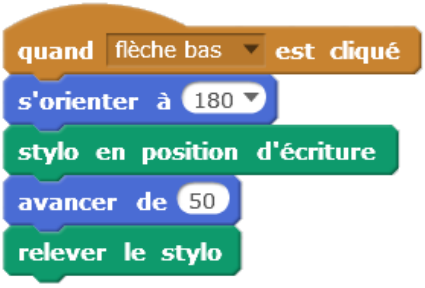


**Pour information**

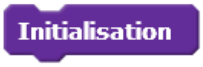


Ce bloc efface le dessin précédent, positionne le crayon à gauche de l'écran et relève le stylo.

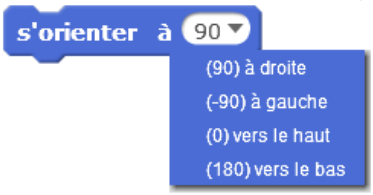


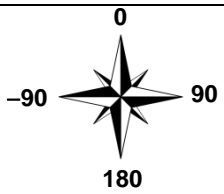

**1.** Parmi les trois dessins suivants, un seul ne pourra pas être réalisé avec ce programme. Lequel ? Expliquer

| Dessin 1 | Dessin 2 | Dessin 3 |
|---|---|---|
| 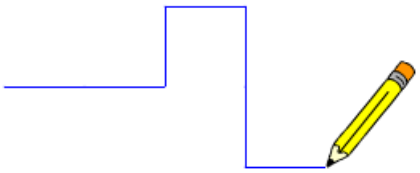 | 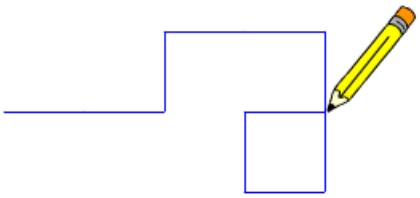 | 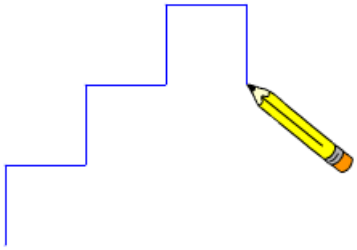 |

**2.**

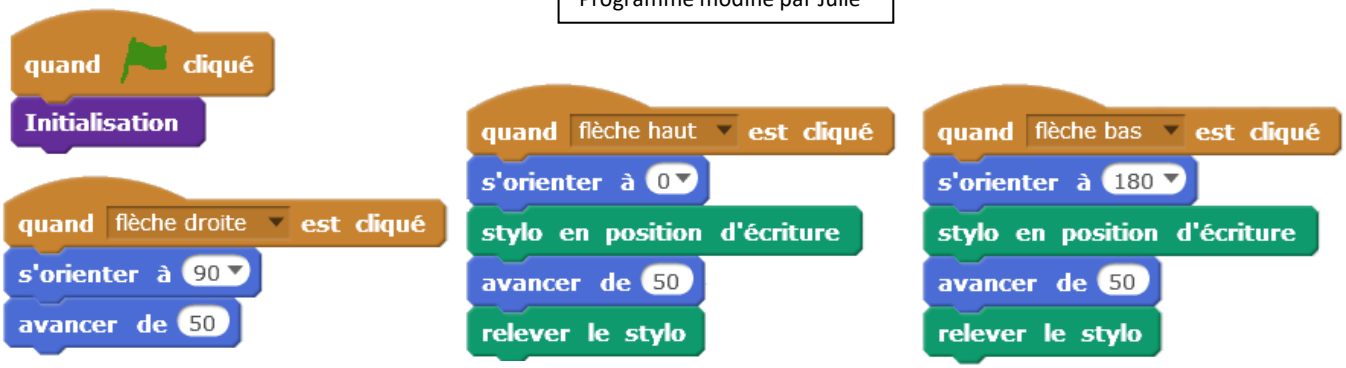

Julie a modifié le programme de Margot (voir ci-dessous). Que devient alors le dessin 3 avec le programme modifié par Julie ?

Programme modifié par Julie

# II. Avec ordinateur ou tablette

**EXERCICE 1**

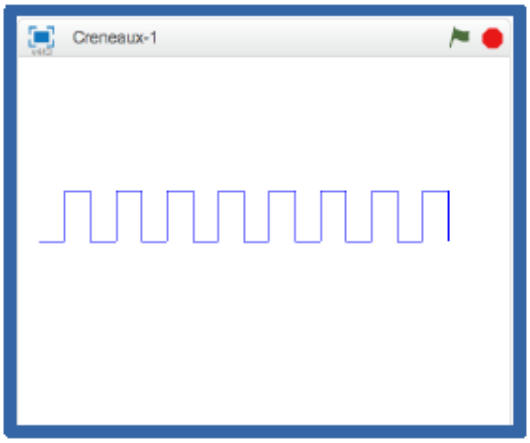

Dessine une ligne polygonale en forme de créneaux.

*Scanne le QR-code ou clique ici pour voir l'animation à réaliser*

**EXERCICE 2**

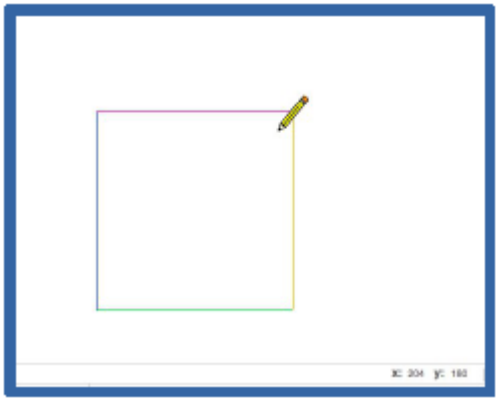

Tracer un carré, dont les côtés sont de couleurs différentes.

*Scanne le QR-code ou clique ici pour voir l'animation à réaliser*

**EXERCICE 3**

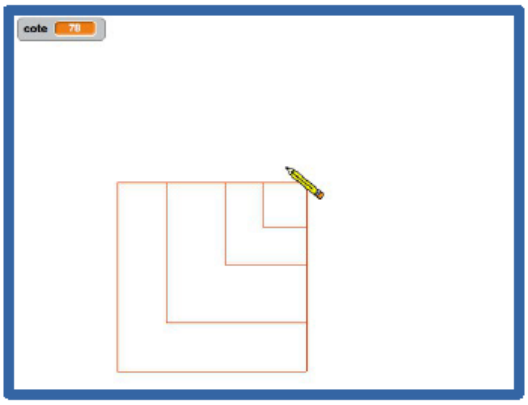

Trace un carré dont la longueur du côté est paramétrable.

*Scanne le QR-code ou clique ici pour voir l'animation à réaliser*

**EXERCICE 4**

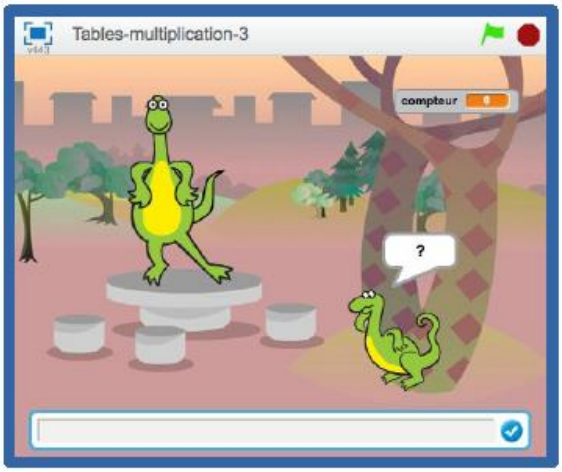

Le grand dinosaure interroge le petit sur les tables de multiplication.

Le petit répond.

Analyse de la réponse, juste ou fausse.

Au bout de 4 réponses justes, l'interrogation s'arrête.

*Scanne le QR-code ou clique ici pour voir l'animation à réaliser*

# Entraînement – Test de positionnement 5e

## Nombres et calculs

Utiliser et représenter les grands nombres entiers, des fractions simples, les nombres décimaux

- ***L'élève utilise les grands nombres entiers et des nombres décimaux ayant au plus quatre décimales.***

**Exercice 1**

Quel est le nombre $100$ fois plus petit que $7\,453$ ?
Quel est le nombre $100$ fois plus grand que $12{,}677$ ?

**Exercice 2**

Sachant que $38 \times 12 = 456$, calculer $38000 \times 12$.

**Exercice 3**

Pour chaque opération proposée dans la première colonne, cocher la case correspondant à l'ordre de grandeur du résultat.

| Opération | 1 | 10 | 100 | 1 000 | 10 000 |
|---|---|---|---|---|---|
| $118 \times 98$ | | | | | |
| $43{,}5 + 873$ | | | | | |
| $902 - 5{,}7$ | | | | | |
| $8\,980 \times 0{,}1$ | | | | | |
| $87{,}63 : 8$ | | | | | |

**Exercice 4**

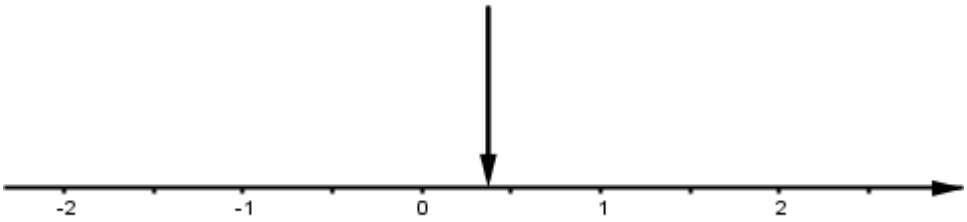


La flèche ci-dessus indique un nombre de l'axe gradué.
Quel est ce nombre : $0{,}20$ ? $0{,}37$ ? $0{,}62$ ? $0{,}75$ ?

**Exercice 5**

Encadrer chaque nombre proposé par deux nombres entiers consécutifs.

- $\ldots < 7\,999{,}101 < \ldots$
- $\ldots < 98{,}6 < \ldots$
- $\ldots < 20{,}69 < \ldots$

**Exercice 6**

Quelle écriture ne correspond pas au nombre $7{,}89$ ?

$\frac{789}{10}$ ; $7 + \frac{8}{10} + \frac{9}{100}$ ; $3{,}240 + 4{,}65$ ; $7$ unités et $89$ centièmes

- ***L'élève ajoute des fractions de même dénominateur.***

**Exercice 1**

Calculer :

$$\frac{2}{5} + \frac{7}{5} \qquad \frac{9}{11} + \frac{5}{11} \qquad \frac{2}{25} + \frac{7}{25} + \frac{4}{25}$$

**Exercice 2**

On place bout à bout quatre segments de longueurs respectives $\frac{2}{7}$ ; $\frac{3}{7}$ ; $\frac{4}{7}$ et $\frac{5}{7}$.
Quelle est la longueur totale du segment obtenu ?

**Exercice 3**

Françoise veut acheter une montre. Elle possède $\frac{3}{8}$ de la somme et son père lui donne $\frac{5}{8}$ du prix de la montre.
Françoise aura-t-elle assez d'argent pour acheter cette montre ?

| | |
|---|---|
| Calculer avec des nombres entiers et des nombres décimaux | • ***L'élève connaît la priorité de la multiplication sur l'addition et la soustraction.***<br>**Exercice 1**<br>Relier chaque calcul au résultat qui convient :<br>$3 + 7 \times 8$ • • 80<br>$8 + 4 \times 5$ • • 77<br>$(8 + 4) \times 5$ • • 59<br>$7 \times (8 + 3)$ • • 60<br>$5 \times 8 + 40$ • • 28<br><br>**Exercice 2**<br>Alice calcule mentalement $3 + 4 \times 5$ et trouve 23. Arthur utilise une calculatrice et trouve 35. Qui a raison ? Expliquer la réponse. |
| Résoudre des problèmes en utilisant des fractions simples, les nombres décimaux et le calcul | • ***L'élève résout des problèmes relevant des structures additives et multiplicatives et mobilisant une ou plusieurs étapes de raisonnement.***<br>**Exercice 1**<br>Dans une classe de 25 élèves de sixième, chaque élève a 7 cahiers grand format et 3 cahiers petit format.<br>Combien de cahiers de chaque sorte y a-t-il dans cette classe ?<br><br>**Exercice 2**<br>Un maçon doit transporter :<br>• 8 sacs de ciment pesant chacun 35 kg ;<br>• 1 000 briques pesant chacune 1,5 kg ;<br>• 750 kg de sable.<br>Combien pèse le chargement ?<br><br>**Exercice 3**<br>3 croissants et 1 pain au chocolat coûtent 2,90 €. Le prix d'un croissant est 0,70 €.<br>Quel est le prix du pain au chocolat ?<br><br>• ***L'élève résout des problèmes de proportionnalité, notamment en utilisant le coefficient de proportionnalité.***<br>**Exercice 1**<br>7 kg de framboises coûtent 21 €.<br>Quel est le prix de 10,5 kg de framboises ?<br><br>**Exercice 2**<br>Parmi les situations suivantes, laquelle ne relève pas de la proportionnalité ?<br>**A -** Dans un gâteau aux fruits pour 4 personnes, il faut 300 g de farine, combien de grammes de farine faudra-t-il pour un gâteau pour 12 personnes ?<br>**B -** Une équipe de football a marqué 3 buts à la mi-temps d'un match. Combien aura-t-elle marqué de buts à la fin du match ?<br>**C -** 3 seaux contiennent 15 L d'eau, combien de seaux faut-il pour transporter 45 L d'eau ?<br><br>**Exercice 3**<br>12 objets identiques pèsent en tout 240 grammes.<br>Combien pèsent deux de ces objets ?<br><br>• ***L'élève sait appliquer un pourcentage dans des cas simples.***<br>**Exercice 1**<br>Dans un collège, 25 % des élèves viennent en deux roues, 40 % viennent par le bus et les autres viennent à pied.<br>Quel est le pourcentage des élèves qui viennent à pied ?<br><br>**Exercice 2**<br>Calculer mentalement :<br>• 50 % de 240 ;<br>• 10 % de 530 ;<br>• 25 % de 36 ;<br>• 75 % de 120. |

**Exercice 3**

Un pull coûtant 30 euros bénéficie d'une réduction de 20 %.
Quel est le montant en euro de cette réduction ?

## Espace et géométrie

Reconnaître, nommer, décrire, reproduire, représenter, construire des solides et figures géométriques

- ***L'élève code des figures simples du plan et de l'espace.***

**Exercice 1**

Nommer les sommets des figures suivantes et coder ces figures.

| | |
|---|---|
| $ABC$ triangle isocèle en $B$ | $DEF$ triangle équilatéral |
| 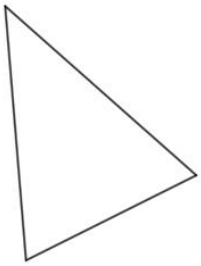 | 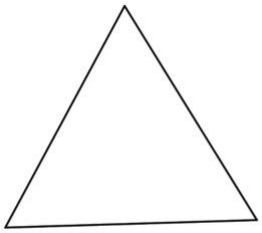 |
| $JKLM$ rectangle de longueur $JK$ et de largeur $KL$ | $NOPQ$ losange |
| 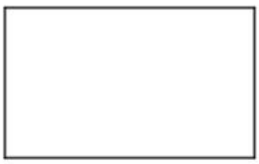 | 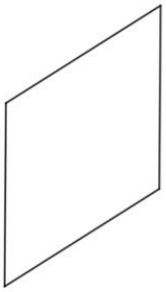 |

**Exercice 2**

Le solide ci-contre est un pavé droit.
Coder les longueurs égales.

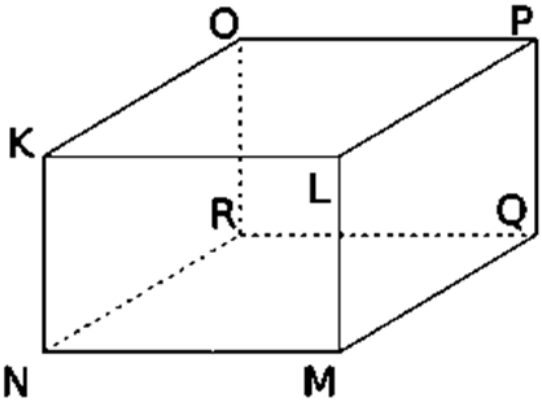


À l'aide

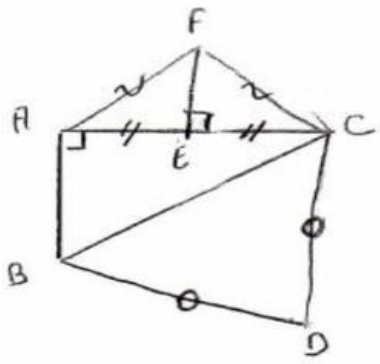


- ***L'élève utilise le vocabulaire associé à ces figures pour les décrire.***

**Exercice**

du schéma ci-dessous, déterminer :

- deux segments de même longueur ;
- un triangle rectangle ;
- le milieu d'un segment ;
- un triangle isocèle.

- ***L'élève reproduit ou construit des figures simples ou complexes.***

**Exercice 1**

Tracer trois droites $(d_1)$, $(d_2)$et $(d_3)$ elles que :

- $(d_1)$ est parallèle à $(d_2)$ ;
- $(d_2)$ est perpendiculaire à $(d_3)$.

**Exercice 2**

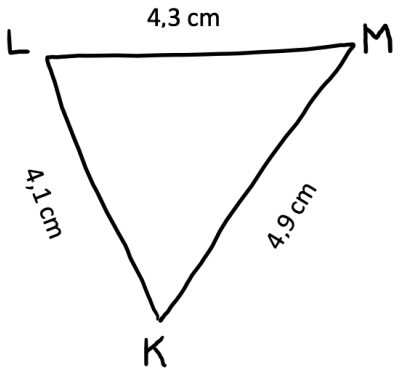

Le triangle ci-dessous a été tracé à main levée.
Construire ce triangle avec les instruments de géométrie en respectant les mesures indiquées.

**Exercice 3**

Construire la figure correspondant au programme de construction suivant.

- Tracer un segment $[AB]$ de longueur 6 cm.
- Tracer un segment $[BC]$ de longueur 8 cm, perpendiculaire à $[AB]$.
- Relier $A$ et $C$.
- Tracer le cercle de diamètre $[AC]$.

- ***L'élève complète une figure par symétrie axiale.***

**Exercice 1**

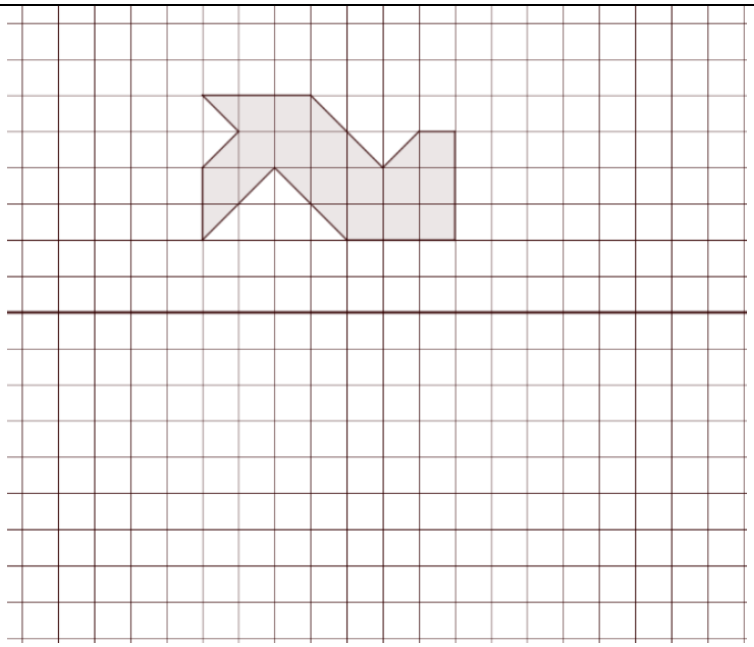

En utilisant seulement le quadrillage, tracer la symétrique de la figure ci-dessous par rapport à la droite.

**Exercice 2**

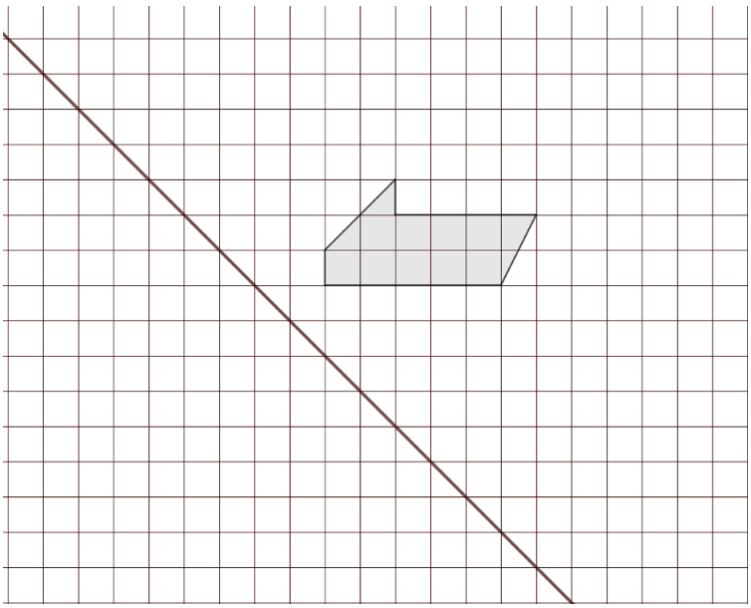

En utilisant seulement le quadrillage, tracer la symétrique de la figure ci-dessous par rapport à la droite.

# VACANCES Les jeux

## Jeu 1 : Sudoku

Chaque ligne, chaque colonne et chaque zone (carrés 3x3) doit comporter une et une seule fois chacun des chiffres de 1 à 9

| | | | | | | | | |
|---|---|---|---|---|---|---|---|---|
| | 1 | | | 8 | 7 | | 2 | 4 |
| 5 | | 9 | | | | | | |
| | | 8 | 2 | 6 | | | | 3 |
| 9 | 3 | 5 | 7 | | | 4 | 1 | |
| | | | | | | | | |
| | 8 | 7 | | | 1 | 5 | 3 | 2 |
| 8 | | | | 9 | 6 | 2 | | |
| | | | | | | 3 | | 1 |
| 2 | 6 | | 3 | 7 | | | 9 | |

## Jeu 2 : L'addition

On sait que ★+ ★ + 10 = 2010.
Combient vaut ★?

## Jeu 3 : le labyrinthe

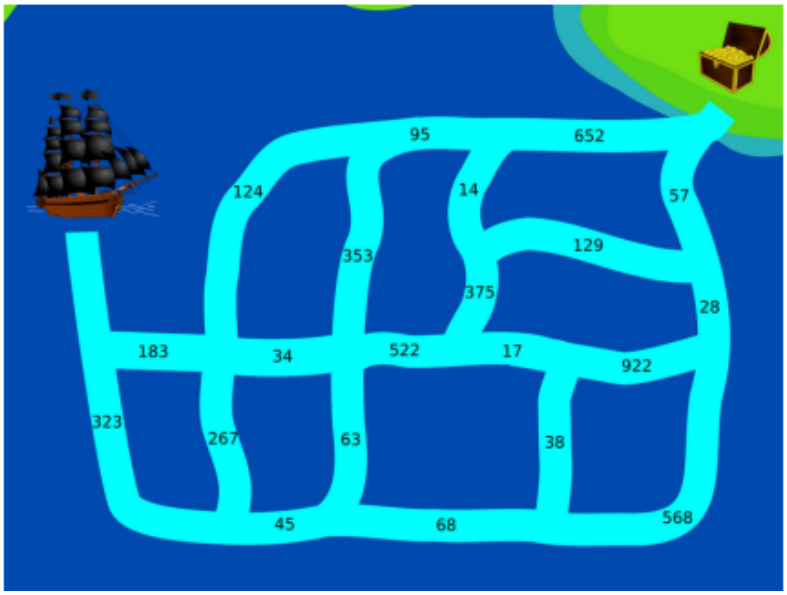

Aide le capitaine Matheux à rejoindre l'île au trésor en suivant uniquement les chemins multiples de 3.

## Jeu 4 : Navadra

Des défis tous les jours en cliquant ici ou en scannant le QR-code !
Inscris-toi avec le code NOJL

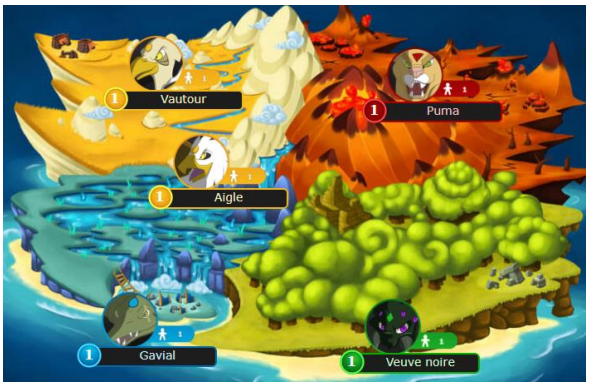


## Jeu 5 : Mathador

Trouve 32 avec 3 / 4 / 5 / 11 et 15.

Chaque nombre peut être utilisé au maximum une fois.

Un nouveau tirage tous les vendredis, ici !

## Jeu 6 : Sudoku killer

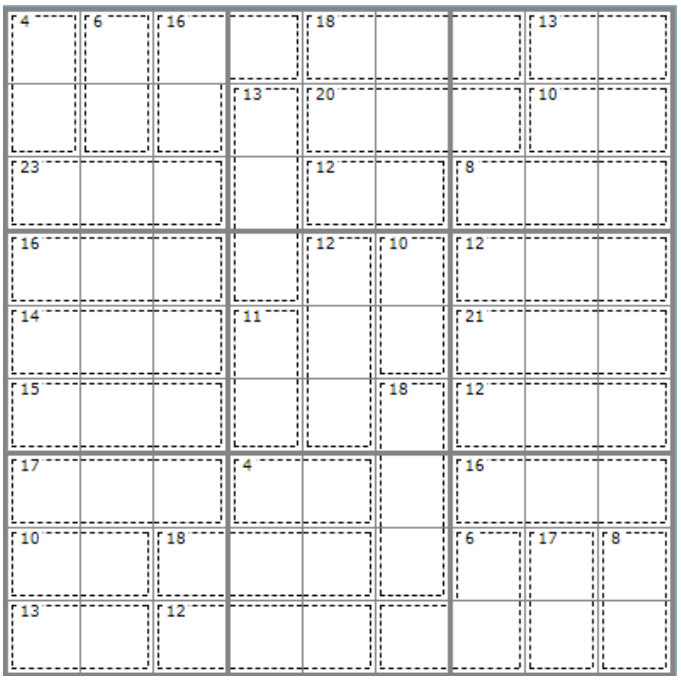

Il y a des nombres dans des zones délimitées par des pointillés. Chaque nombre est égal à la somme des chiffres de la zone correspondante. Les chiffres de 1 à 9 sont présents une et une seule fois sur les lignes, les colonnes et les régions. Et la somme des chiffres présents dans les différentes zones en pointillés doit être égale aux nombres indiqués dans chaque zone. Un chiffre ne peut pas se répéter au sein d'une zone.

## Jeu 7 : Apprends à jouer aux échecs et/ou joue une partie !

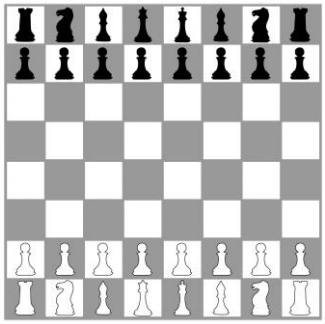

*Scanne le QR-code ou clique ici pour devenir un maître des échecs !*

## Jeu 8 : Sudoku irrégulier

Les chiffres de 1 à 9 sont présents une et une seule fois sur les lignes, les colonnes et les régions de formes irrégulières.

| | | | | | | | | |
|---|---|---|---|---|---|---|---|---|
| 7 | | 6 | | | | 8 | 4 | 5 |
| | | | 8 | | | | 9 | 7 |
| | | 3 | | 5 | | | | 6 |
| | | 7 | 1 | 6 | | | 3 | |
| 1 | 8 | | 5 | | 7 | | 6 | 4 |
| | 6 | | | 4 | 8 | 1 | | |
| 6 | | | | 8 | | 2 | | |
| 3 | 9 | | | | 4 | | | |
| 5 | 4 | 8 | | | | 6 | | 1 |

## Jeu 9 : Le tigre

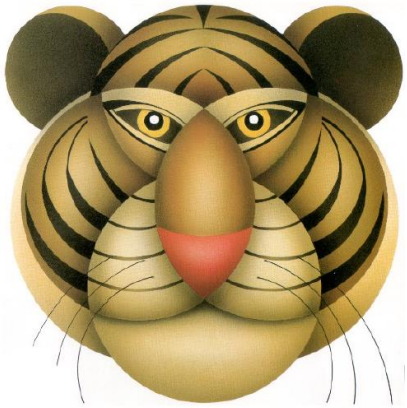

L'objectif est de construire un tigre à l'aide d'une règle et d'un compas.

- Tracer au crayon à papier sans appuyer afin de pouvoir effacer traits et noms à la fin.
- Tracer au milieu de la page un segment [AB] horizontal de 6 cm de long.
- Tracer les cercles de centres A et B et de rayon 4 cm. Nommer E (en haut) et F (en bas) leurs intersections.
- Tracer le cercle de centre F et de rayon 4 cm. Puis celui de centre E et de rayon 4 cm sauf deux arcs autour du nez.
- Sur le segment [AF] (respectivement [BF]), placer un point à 0,5 cm de A (resp. B). Pour **l'extérieur des joues**, prendre ces points pour centre et tracer des arcs de cercle de rayon 5 cm.
- Tracer la droite (EF) puis y placer un point G à 1 cm au-dessus de E.
- Tracer la droite perpendiculaire à (EF) passant par G, puis y placer les points H et H' à 5 cm de G, ainsi que I et I' à 6 cm de G, et enfin J et J' à 1 cm de G.
- **Les oreilles** s'obtiennent avec des arcs de cercles de centre H (resp. H') et de rayon 3 cm, ainsi que de centre I (resp. I') et de rayon 2,5 cm.
- **Les paupières** s'obtiennent avec des arcs de cercles de centre G et de rayon 3,5 cm, ainsi que de centre A (resp. B) et de rayon 3,5 cm, puis enfin de centre J (resp. J') et de rayon 2 cm.

Sur la perpendiculaire à (EF) passant par E se trouvent **les centres des yeux**, à 1,9 cm de E. Prendre 6 mm de rayon pour les tracer, et dessiner un gros point pour **les pupilles**.

En bas de la figure, nommer K l'intersection entre la droite (EF) et le cercle de centre F déjà tracé. Pour **les moustaches**, tracer des arcs de cercle de centre K et de rayons 4 cm, puis 4,5 cm, et enfin 5,5 cm.

Sur la droite parallèle à (EF) passant par A (resp. B), placer au-dessus de (AB) les points L (resp. L') à 0,3 cm de A, ainsi que M (resp. M') à 0,9 cm de A, et enfin N (resp. N') à 1,2 cm de A.

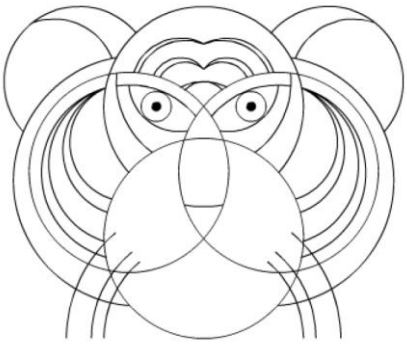

- Pour **les rayures des joues**, tracer un arc de cercle de centre A (respectivement B) de rayon 3,5 cm, puis des arcs de cercles de centres L, M et N (resp. L', M' et N') passant par l'extrémité du 1er arc (commune avec le cercle de centre E).
- Pour **les rayures du front**, placer le point O sur [EF] à 1 cm de E.

Tracer l'arc de cercle de centre E passant par G ; nommer P et P' ses extrémités.

Tracer l'arc de cercle de centre O passant par G ; nommer R et R' ses extrémités.

Sur (EF), placer S à 1,5 cm au-dessus de E, ainsi que T à 2,5 cm au-dessus de E.

Tracer les 8 arcs de cercles de centres P, P', R et R' et passant par S ou T.

Effacer ensuite les traits et les noms des points devenus inutiles. Terminer en coloriant le tigre !

## Jeu 10 : Sudoku niveau 2

Chaque ligne, chaque colonne et chaque zone (carrés 3x3)
doit comporter une et une seule fois chacun des chiffres de 1 à 9

| | | | | | | | | |
|---|---|---|---|---|---|---|---|---|
| | | 3 | 1 | | | 8 | 4 | |
| 7 | | | | | 6 | | | |
| | | 1 | | 8 | 2 | | | 5 |
| | 6 | | | 3 | 9 | 4 | | |
| 3 | | | | 6 | | | | 7 |
| | | 9 | 2 | 5 | | | 1 | |
| 2 | | | 9 | 4 | | 5 | | |
| | | | 6 | | | | | 4 |
| | 9 | 8 | | | 7 | 3 | | |

## Jeu 11 : Les carrés

On s'intéresse aux nombres de 3 chiffres qui possèdent les propriétés suivantes :

- si on efface leur dernier chiffre, le nombre restant écrit est un carré parfait.
- si on efface leur premier chiffre, le nombre restant écrit est un carré parfait.

Quelle est la somme de tous les nombres de trois chiffres ayant ces deux propriétés ?

## Jeu 12 : Construis des cubes et des polycubes en origami

*Scanne le QR-code ou clique ici pour apprendre à construire des cubes et des polycubes en origami !*

## Jeu 13 : Le pavé

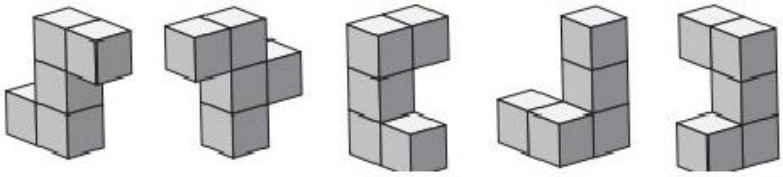

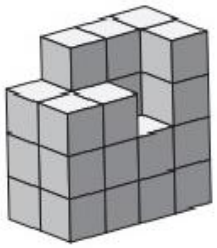

Laquelle des cinq formes proposées permet de compléter l'assemblage pour obtenir un pavé droit ?

A) B) C) D) E)

## Jeu 14 : le jeu des calissons

Le but du jeu est de reconstituer un empilement de cubes :

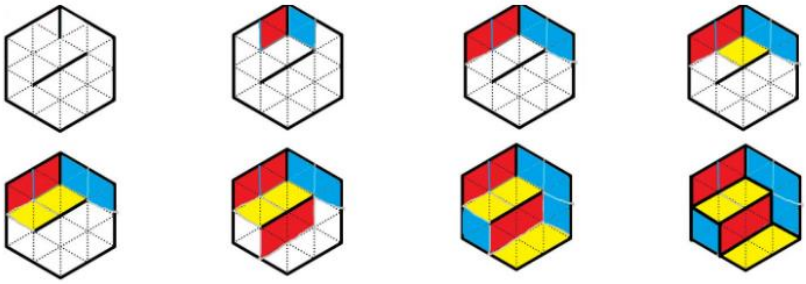

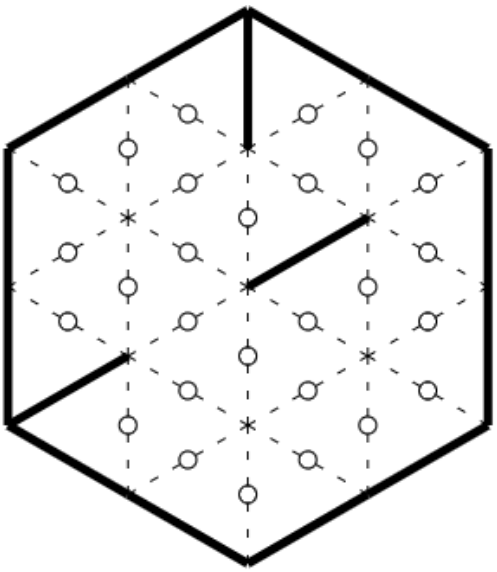

exemple :

Tu aimes le jeu des calissons ?
Découvre de nouvelles grilles en ligne, ici

## Jeu 15 : Le chat

Le chat Pacha boit 60 mL de lait les jours où il ne chasse pas et 80 mL les jours où il chasse les souris. En 14 jours, il a chassé les souris un jour sur deux. Combien a-t-il bu de lait pendant ces 14 jours ?

A) 840 mL B) 980 mL C) 1050 mL D) 1120 mL E) 1960 mL

## Jeu 16 : Le cygne

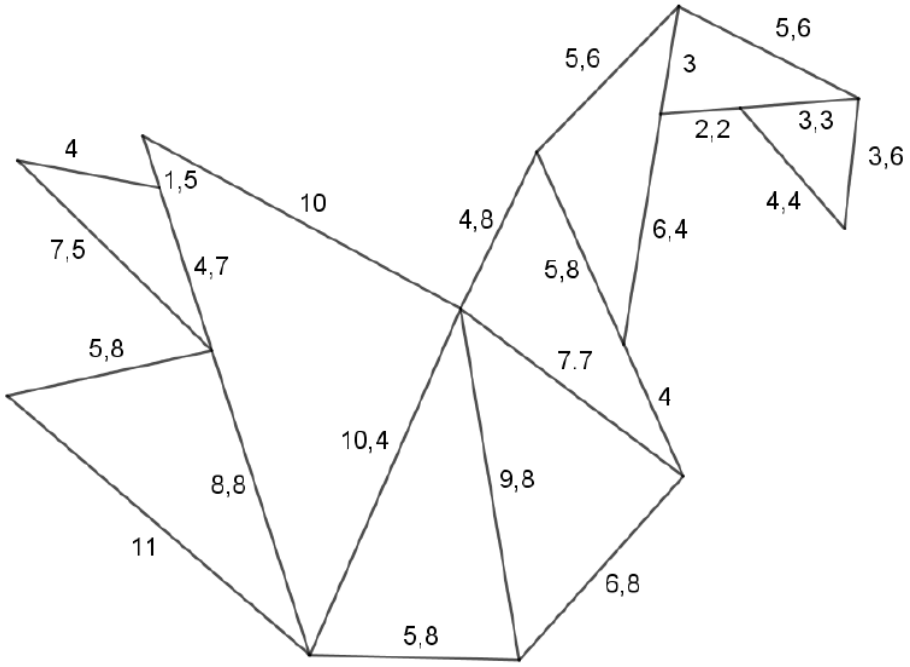

Trace la figure suivante en vraie frandeur, puis colorie-la. Les mesures sont en centimètres.

## Jeu 17 : Le puzzle

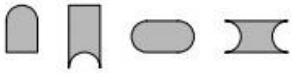

Les 4 pièces ci-contre sont arrangées comme celles d'un puzzle (sans recouvrement). Laquelle des 5 figures proposées ne peut pas être réalisée ?

A) B) C) D) E)

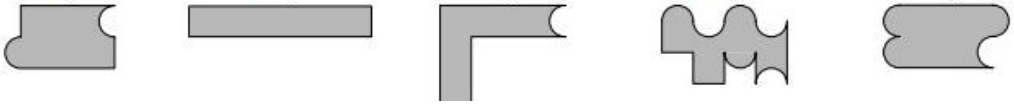

## Jeu 18 : Apprends à jouer au bridge

*Scanne le QR-code ou clique ici pour apprendre à jouer au bridge !*

## Jeu 19 : Sudoku irrégulier niveau 2

| | | | | | | | | |
|---|---|---|---|---|---|---|---|---|
| 8 | 7 | | 3 | 2 | 9 | | | 6 |
| | | 7 | 6 | | | | | 5 |
| | | 6 | | | | 7 | 8 | |
| 3 | | | | | | | 2 | 7 |
| 4 | | | | | | | | 8 |
| 9 | 6 | | | | | | | 3 |
| | 2 | 9 | | | | 5 | | |
| 1 | | | | | 6 | 2 | | |
| 7 | | | 5 | 1 | 3 | | 9 | 2 |

## Jeu 20 : Sudoku niveau 3

| | | | | | | | | |
|---|---|---|---|---|---|---|---|---|
| | | | | 8 | | | 3 | 7 |
| 2 | | 8 | 7 | | | | 9 | |
| | | | 5 | | | 4 | | |
| | 3 | | | 4 | | | | |
| | | 1 | 3 | 6 | 5 | 7 | | |
| | | | | 7 | | | 2 | |
| | | 2 | | | 9 | | | |
| | 1 | | | | 7 | 9 | | 6 |
| 4 | 6 | | | 1 | | | | |

## Jeu 21 : Construis un flexaèdre

*Scanne le QR-code ou clique ici pour apprendre à construire un flexaèdre*

# Corrigés

# Nombres et Calculs

## I. Les fractions

### Exercice 1

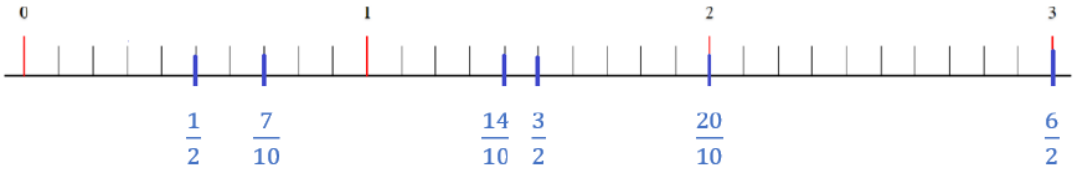


### Exercice 2

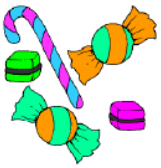

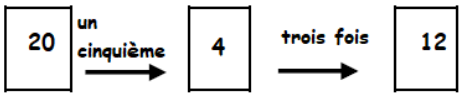

On veut prendre les $\frac{3}{5}$ de 20, c'est-à-dire 3 fois $\frac{1}{5}$ de 20

Sophie a dépensé 12€.

### Exercice 3

$\frac{1}{3}$ des élèves font des maths, soit **20 élèves** (60 ÷ 3)

$\frac{1}{4}$ des élèves apprennent leur SVT, **soit 15 élèves** (60 ÷ 4)

**20 élèves + 15 élèves = 35 élèves**

Il y a 35 élèves qui travaillent.

**60 élèves – 35 élèves = 25 élèves**

**25 élèves bavardent**

### Exercice 4

Un peu de calcul mental…

| | réponse |
|---|---|
| La moitié de 120 | **60** |
| $\frac{1}{2} \times 64$ | **32** |
| $0{,}5 \times 27$ | **13,5** |

| | réponse |
|---|---|
| Le quart* de 28 | **7** |
| $\frac{1}{4} \times 60$ | **15** |
| $0{,}25 \times 36$ | **9** |

### Exercice 5

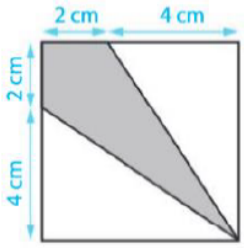

**Aire grisée = Aire du carré – Aire des deux triangles blancs**

**Aire du carré** (de côté 6 cm) = 6 X 6 = 36 cm²

**Aire de chaque triangle blanc** (triangle rectangle) = 4 x 6 :2 = 12 cm²

(Les deux triangles blancs ont la même aire)

**Aire grisée = 36 – 24 = 12 cm²**

**Ainsi, $\frac{12}{36}$ est la fraction de l'aire du carré qui est grisée (ou $\frac{1}{3}$).**

# II. *Nombres décimaux*

## Exercice 1

Dans chaque cas, trouve la bonne opération et réponds au problème posé.

- Emma commande une paire de basket sur internet. Le prix est de 69,90 € et les frais de livraison sont de 3,45 €.
  **Combien paye-t-elle en tout ?**
  ☒ $69{,}90 + 3{,}45$ ☐ $69{,}90 - 3{,}45$ ☐ $69{,}90 \times 3{,}45$
- Ryan achète une enceinte bluetooth. Le prix est de 39,50 € et le commerçant fait une remise de 7,90 €.
  **Combien paye-t-il son enceinte ?**
  ☐ $39{,}50 + 7{,}90$ ☒ $39{,}50 - 7{,}90$ ☐ $39{,}50 \times 7{,}90$
- Icham offre un bouquet de 8 tulipes à son amie, il paie en tout 10,80 €.
  **Quel est le prix d'une tulipe ?**
  ☐ $10{,}80 + 8$ ☒ $10{,}80 \div 8$ ☐ $10{,}80 \times 8$

## Exercice 2

Complète le ticket de caisse suivant :

| Quantité | Produit | Prix unitaire | Prix |
|---|---|---|---|
| 1 | Gel | 2,68 € | 2,68 € |
| 3 | Pains | 0,79 € | 2,37 € |
| 2 | Yaourts | 4,50 € | 9,00 € |
| | | TOTAL | 14,05 € |
| | Payé en espèces | | 50 € |
| | Rendu en espèces | | 35,95 € |

## Exercice 3

| | | | |
|---|---|---|---|
| $35{,}7 \times 10 = 357$ | $740 \div 100 = 7{,}40$ | $95{,}07 \div 10 = 9{,}507$ | $0{,}9 \times 100 = 90$ |

La présentatrice sera : Mme Cémoi.

# III. *Problèmes*

## Exercice 1

Somme dépensée par Olga :
3×5€ + 4×2€ = 15€ + 8€ = 23€
Prix de la BD : 23€ – 9,50€ = **13,50€**

## Exercice 2

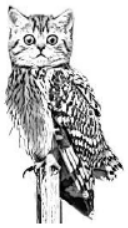

Le nombre de pattes de 2 mouches et 3 araignées :
2×6 + 3×8 = 12 + 24 = 36 pattes en tout
Le nombre total de pattes des 10 oiseaux et des chats est donc aussi 36.
Les 10 oiseaux ont $10 \times 2$ pattes soit 20 pattes en tout.
Le nombre de pattes de tous les chats est :
36 – 20 = 16, ce qui correspond à 4 chats ($16 \div 4$).

## Exercice 3

Balance 1 : Masse du sac vide : 50g + 10g + 5g = 65g

Balance 2 : Masse du sac rempli de billes : 200g + 50g + 20g + 20g = 290g
On en déduit la masse totale des billes : 290g – 65g = 225g

Balance 3 : Masse de trois billes : 20g + 5g + 2g = 27g
On en déduit la masse d'une bille : 27g ÷ 3 = 9g

Combien y a-t-il de fois 9g dans 225g ? 225 ÷ 9 = 25. Il y a donc 25 billes dans le sac.

# Organisation et gestion de données

## I. Proportionnalité

### Exercice 1

| Nombre de tours | 1 | 2 | 5 |
|---|---|---|---|
| Prix (en €) | 3 | 6 | 12 |

$3€ \times 5 = 15€$ or ici le prix pour 5 tours est de 12 €.
Ainsi, pour 5 fois plus de tours, on ne paie pas 5 fois plus cher : le prix (en €) n'est pas proportionnel au nombre de tours.

### Exercice 2

| Nombre de mangas | 2 | 4 | 10 |
|---|---|---|---|
| Prix (en €) | 13 | 26 | 65 |

On constate que l'on peut passer de chaque nombre de la 1ère ligne à ceux de la 2ème ligne en multipliant toujours par le même nombre : 6,5.
Le prix (en €) est donc proportionnel au nombre de mangas achetés.
6,5 est le coefficient de proportionnalité.

### Exercice 3

Une voiture roule à la vitesse constante de 110 km/h, cela signifie qu'elle parcourt 110 km en 1h.

| Durée (en h) | 1 | 2 | 5 | 6,5 |
|---|---|---|---|---|
| Distance (en km) | 110 | 220 | 550 | 715 |

1. La distance parcourue par cette voiture en 2h est 220 km.
2. La distance parcourue par cette voiture en 5h est 550 km.
3. La distance parcourue par cette voiture en 6h30 est 715 km.

### Exercice 4

Un paysagiste est payé 4 € pour tondre 200 m² de pelouse.

| Surface (en m²) | 200 | 100 | 400 | 500 | 700 | 1000 |
|---|---|---|---|---|---|---|
| Salaire (en €) | 4 | 2 | 8 | 10 | 14 | 20 |

1- Il est payé 10 € pour tondre 500 m² de pelouse.
2- Il est payé 14 € pour tondre 700 m² de pelouse.
3- La semaine dernière, il a tondu le gazon d'un client, et a été payé 20 €. La surface du terrain de ce client était 1000 m².

### Exercice 5

1- a- 8 € x5 = 40 € et 20 € + 5 € x 5 = 45 €. Pour 5 séances, le tarif le plus intéressant est le Tarif Normal.
1- b- 8 € x10 = 80 € et 20 € + 5 € x 10 = 70 €. Pour 10 séances, le tarif le plus intéressant est le Tarif Privilège.
2- a- Tarif Normal :

| Nombre de séances | 1 | 2 | 3 | 4 | 5 | 6 | 7 | 8 | 9 | 10 |
|---|---|---|---|---|---|---|---|---|---|---|
| Prix à payer (en €) | 8 | 16 | 24 | 32 | 40 | 48 | 56 | 64 | 72 | 80 |

Le prix à payer (en €) avec le Tarif Normal est proportionnel au nombre de séances.
2- b- Tarif Privilège :

| Nombre de séances | 1 | 2 | 3 | 4 | 5 | 6 | 7 | 8 | 9 | 10 |
|---|---|---|---|---|---|---|---|---|---|---|
| Prix à payer (en €) avec le Tarif Privilège | 25 | 30 | 35 | 40 | 45 | 50 | 55 | 60 | 65 | 70 |

Le prix à payer (en €) avec le Tarif Privilège n'est pas proportionnel au nombre de séances.
3- A partir de 7 séances le Tarif Privilège devient plus intéressant que le Tarif Normal.

# II. Pourcentages

## Exercice 1

1.

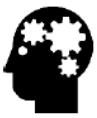

Perte possible de QI $= \frac{20}{100} \times 98$
   Perte possible de QI $= 0{,}20 \times 98$
   Perte possible de QI $= 19{,}6$
   Le QI d'Émile peut diminuer de 19,6.

2.

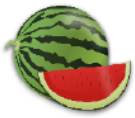

Masse d'eau $= \frac{92}{100} \times 3{,}5$ kg
   Masse d'eau $= 0{,}92 \times 3{,}5$ kg
   Masse d'eau $= 3{,}22$ kg
   La pastèque contient 3,22 kg d'eau.

3. Nombre d'américains $= \frac{7}{100} \times 328$ millions
   Nombre d'américains $= 0{,}07 \times 328$ millions
   Nombre d'américains $= 22{,}96$ millions
   22 960 000 américains mangent des hamburgers tous les jours.

## Exercice 2

Relier chaque cellule de gauche à une cellule de droite.

revient à...

| | |
|---|---|
| Prendre 10% d'une quantité | Prendre la moitié de cette quantité |
| Prendre 25% d'une quantité | Diviser cette quantité par 10 |
| Prendre 50% d'une quantité | Prendre le quart de cette quantité |

## Exercice 3

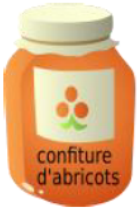


Masse : 35 g
Sucre : 50%

35 g ÷ 2 = **17,5 g**

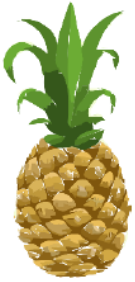

Masse : 280 g
Sucre : 10%

280 g ÷ 10 = **28 g**

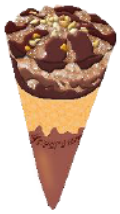

Masse : 75 g
Sucre : 20%

75 g ÷ 10 = 7,5 g
7,5 g × 2 = **15 g**

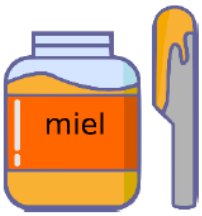

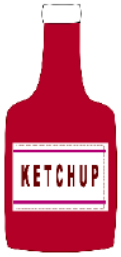

Masse : 20 g
Sucre : 75%

20 g ÷ 4 = 5 g
5 g × 3 = **15 g**

Masse : 48 g
Sucre : 25%

48 g ÷ 4 = **12 g**

## Exercice 4

1. Prix des 10 maillots blancs : 19,90 € × 10 = 199 €
   Il doit payer **199 €**.
2. 
   a. Il a écrit la formule : = B2*C2
   b. Il doit écrire : = somme(D2 :D7)
   ou = D2+D3+D4+D5+D6+D7
   c. Prix total : 199 + 143,2 + 150 + 749,9 + 149,4 + 134,85 = 1 526,35
   Le prix total est bien de **1 526,35 €**.
3. 
   a. Montant de la réduction : $\frac{20}{100} \times 1\,526{,}35$ €
   Montant de la réduction : $0{,}2 \times 1\,526{,}35$ €
   Montant de la réduction : 305,27 €

   La réduction sera de **305,27 €.**

   b. Prix réduit : 1 526,35 € – 305,27 € = 1 221,08 €

   Le prix réduit sera finalement de **1 221,08 €.**

# III. *Tableaux et graphiques*

## Exercice 1

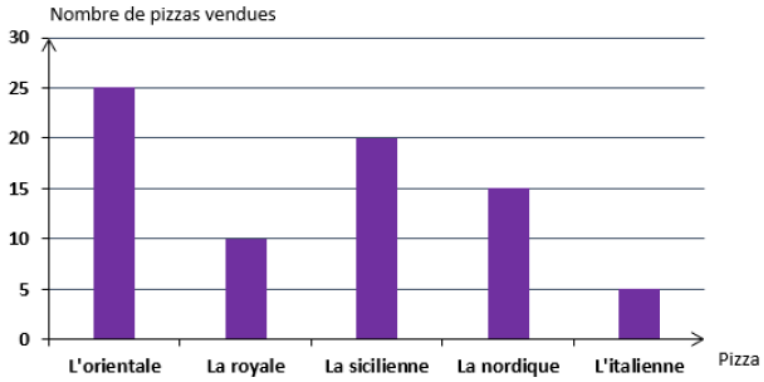

1. La pizza la plus vendue est l'orientale.
   Elle a été vendue 25 fois.
2. Il a vendu 15 « nordiques ».
3. « L'orientale » et « la sicilienne » ont été vendues plus de 15 fois.
4. Je calcule le nombre total de pizzas vendues samedi soir : 25 + 10 + 20 + 15 + 5 = 75
   Le restaurateur a vendu 75 pizzas samedi soir.

## Exercice 2

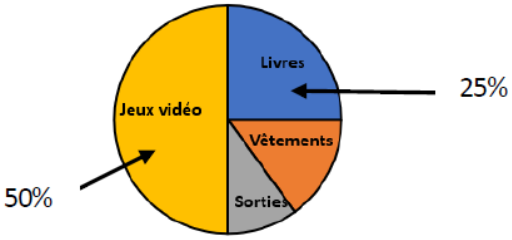

L'achat de jeux vidéo représente 50 % de ses dépenses.
L'achat de livres représente 25 % de ses dépenses.

## Exercice 3

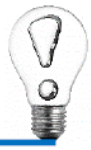

| | Douai | Dunkerque | Lens | Lille | Maubeuge |
|---|---|---|---|---|---|
| **Douai** | | 118 | 24 | 40 | 75 |
| **Dunkerque** | 118 | | 103 | 93 | 164 |
| **Lens** | 24 | 103 | | 38 | 93 |
| **Lille** | 40 | 93 | 38 | | 87 |
| **Maubeuge** | 75 | 164 | 93 | 87 | |

La distance entre Maubeuge et Lens est 93 km.

1. La distance en kilomètres entre Lens et Lille est égale à 38 km.
2. Lille et Dunkerque sont distantes de 93 km. Maubeuge et Lens sont également distantes de 93 km.
3. Les deux villes les plus proches sont Lens et Douai. Elles sont distantes de 24 km.
4. Les deux villes les plus éloignées sont Maubeuge et Dunkerque. Elles sont distantes de 164 km.
5. Je calcule le nombre de kilomètres parcourus par Pierre : 14 651 – 14 558 = 93.
   Il a donc parcouru 93 km en partant de Dunkerque.
   En me servant du tableau, je cherche la ville située à 93 km de Dunkerque.
   Le meilleur ami de Pierre habite Lille.

# Espace et géométrie

## II. Constructions

| Exercice 1 | Exercice 2 | Exercice 3 | Exercice 4 |
|---|---|---|---|
| 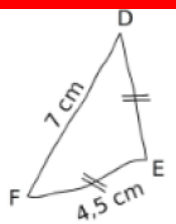  | 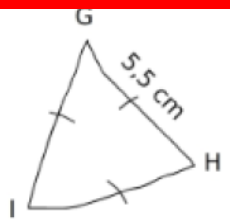  | 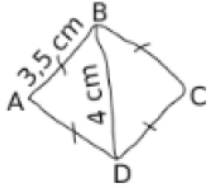  | 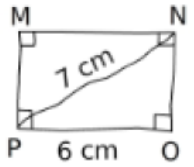  |
| DEF est un triangle isocèle en E avec FE = 4,5 cm et FD = 7 cm. | GHI est un triangle équilatéral de côté 5,5 cm. | ABCD est un losange avec AB = 3,5 cm et BD = 4 cm. | MNOP est un rectangle avec PO = 6cm et PN = 7 cm. |

Dans chaque cas, il fallait utiliser **le compas**.

### Exercice 5

La figure est composée :

- d'un triangle ABC avec AB = 5 cm, AC = 3 cm et BC = 4 cm. → **compas**

De part et d'autre de ce triangle ABC :

- un triangle ACD rectangle et isocèle en A → **équerre**
- un triangle CBE rectangle et isocèle en B → **équerre**

### Exercice 6

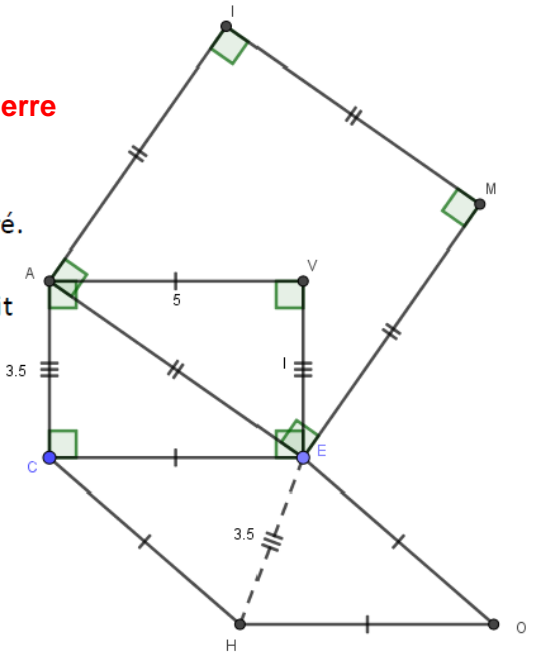

La figure est composée :

- d'un rectangle AVEC avec AV = 5 cm et AC = 3,5 cm. → **équerre**
- du carré AEMI de telle sorte que le point V soit à l'intérieur de ce carré. → **équerre**
- du losange CEOH avec EH = 3,5 cm de telle sorte que le point H ne soit pas du même côté que le point V par rapport à la droite (CE). → **compas**

# III. *Propriétés des droites*

## Exercice 1

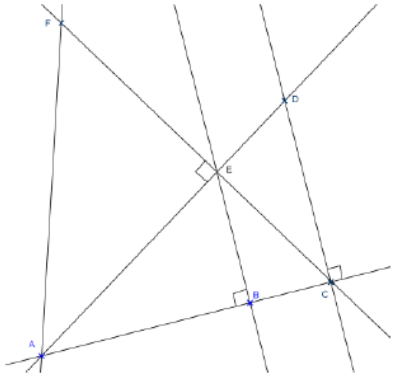

1. (AC) ⊥ (BE) ou (AC) ⊥ (CD) ou (FC) ⊥ (AD)
2. (EB) // (DC)

## Exercice 2

On sait que : ($d_1$) ⊥ ($d_3$) et ($d_2$) ⊥ ($d_3$)

On utilise la propriété :
Si deux droites sont perpendiculaires à une même droite alors elles sont parallèles

On en déduit que : ($d_1$) // ($d_2$)

## Exercice 3

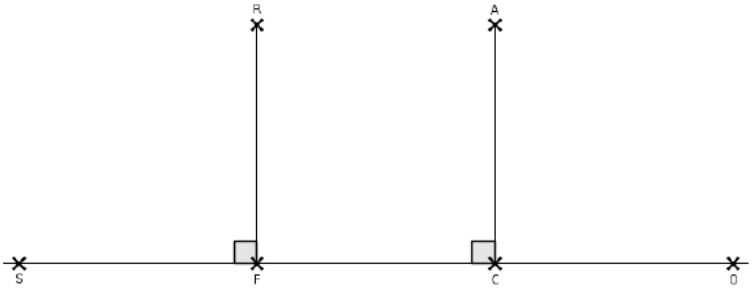


On sait que : (RF) ⊥ (SO) et (AC) ⊥ (SO)

On utilise la propriété :
Si deux droites sont perpendiculaires à une même droite alors elles sont parallèles

On en déduit que : (RF) // (AC)

# III. *Symétrie axiale*

## Exercice 1

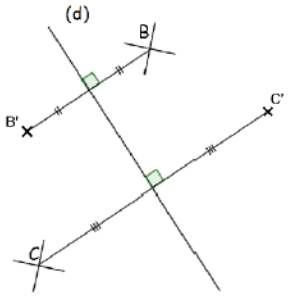


## Exercice 2

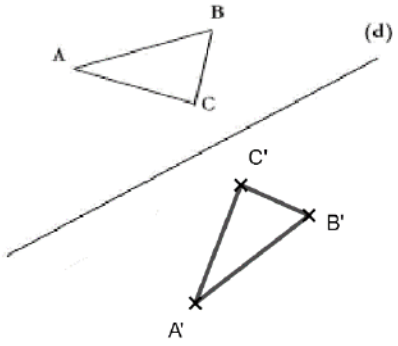


## Exercice 3

La solution est BLEU

## Exercice 4

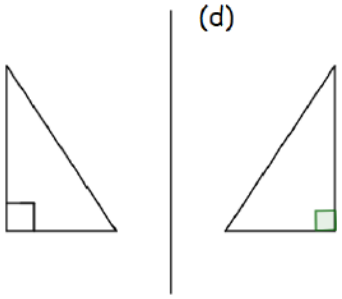


## Exercice 1

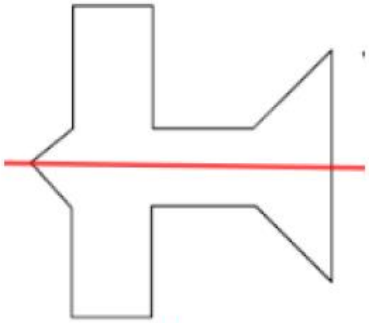

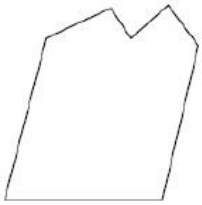

La figure ne possède pas d'axe de symétrie

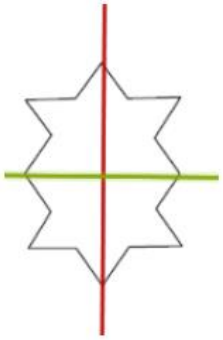

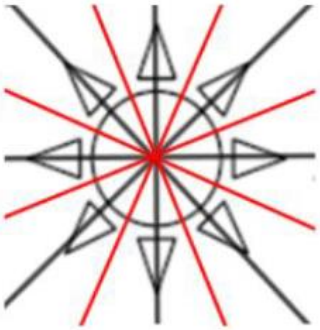

# Grandeurs et mesures

## I. Angles

### Exercice 1

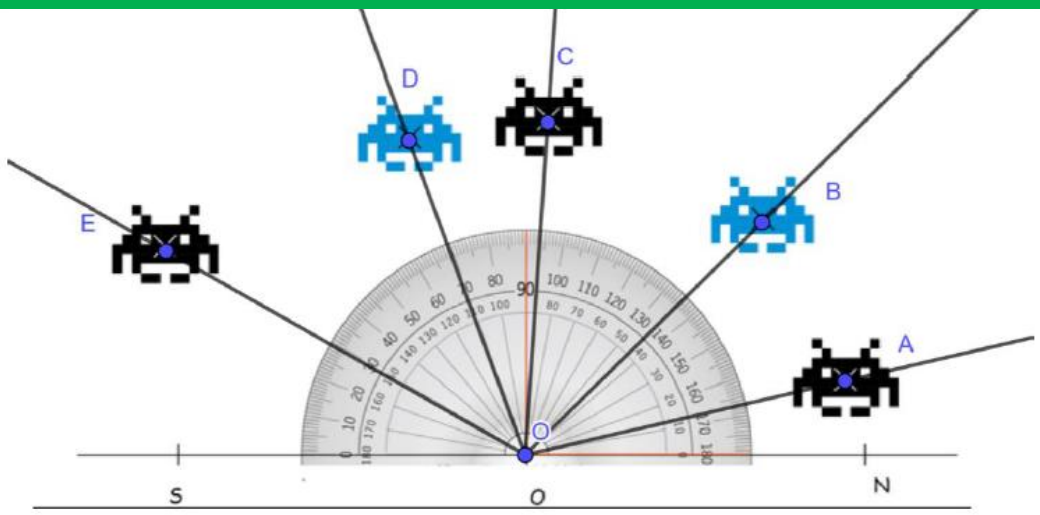


$\widehat{SOA} = 167°$ $\widehat{NOB} = 45°$ $\widehat{SOC} = 94°$ $\widehat{NOD} = 110°$ $\widehat{SOE} = 30°$

### Exercice 2

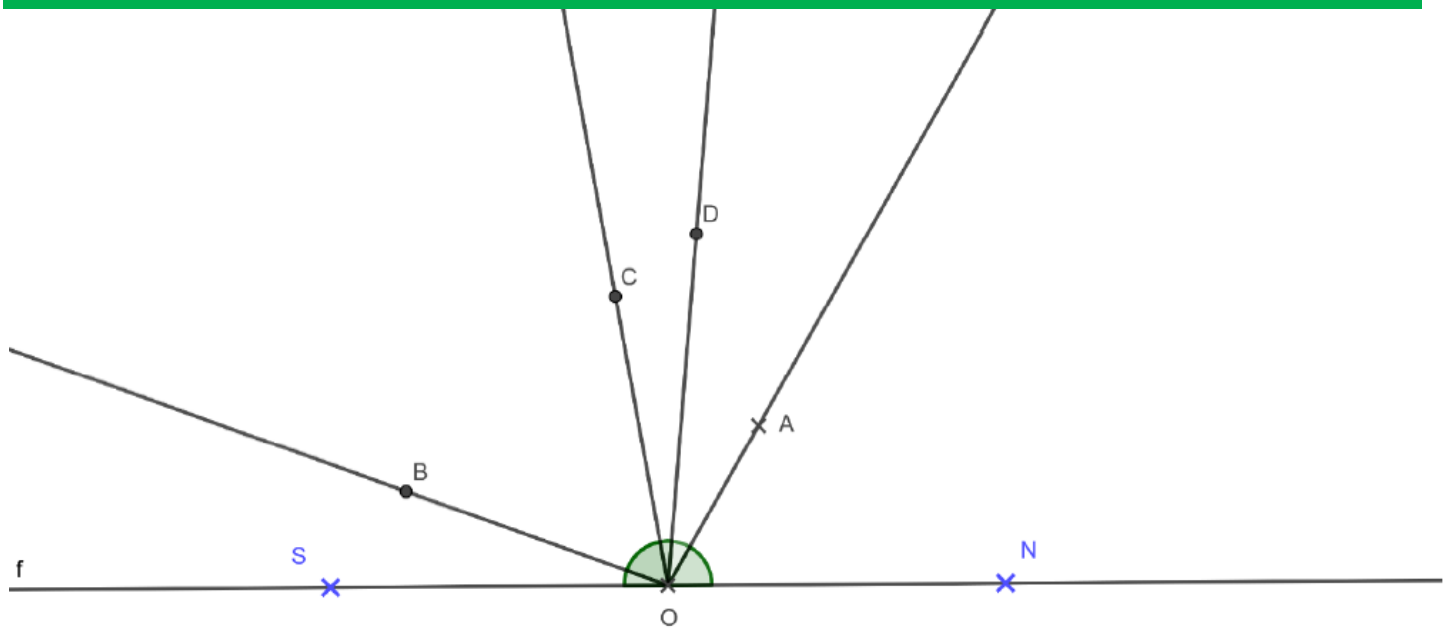


## II. Périmètres

### Exercice 1

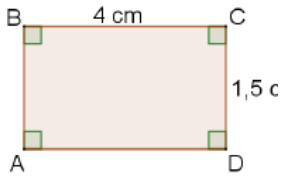


4 cm + 1,5 cm + 4 cm + 1,5 cm
= 11 cm.

Le rectangle ABCD a un périmètre de 11 cm.

### Exercice 2

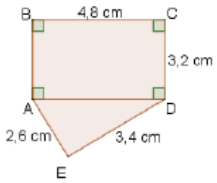


AB + BC + CD + DE + EA
= 3,2 cm + 4,8 cm + 3,2 cm + 3,4 cm + 2,6 cm

= 17,2 cm

Le polygone ABCDE a un périmètre de 17,2 cm

## Exercice 3

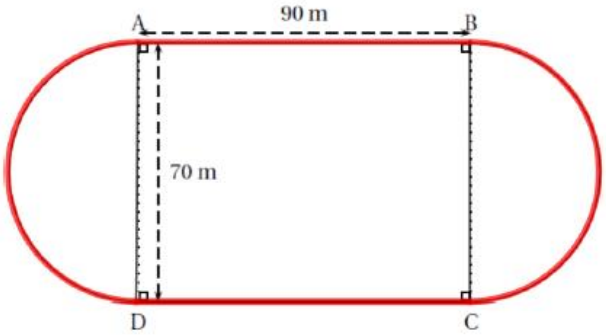


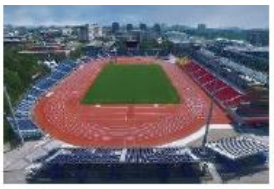

ABCD est un rectangle

AB = 90 m et AD = 70 m

Le périmètre de la piste est représenté en rouge sur le schéma. Il est donc représenté par deux demi-cercles de diamètre 70 m reliés par deux segments de longueur 90 m (les longueurs du rectangle).

Pour avoir le périmètre il suffit alors de calculer la longueur du cercle de 70 m de diamètre et d'ajouter deux fois la

Le cercle: $\pi \times 70$ m $\approx 219{,}8$ m
Les segments : $2 \times 90$ m $= 180$ m

Total : 219,8 m + 180 m = 399,8 m

**Le périmètre de la piste arrondi à l'unité est donc de 400m.**

# III. *Aires*

### Exercice 1

$A_{carré}$ = côté × côté
= 3,7 cm × 3,7 cm
= 13,69 $cm^2$

$A_{rectangle}$ = L × l
= 4,5 cm × 2,4 cm
= 10,8 $cm^2$

### Exercice 2

$A_{triangle} = \frac{\text{longueur de la base} \times \text{hauteur}}{2} = = \frac{8{,}4 \text{ cm} \times 4{,}8 \text{ cm}}{2}$
$= 20{,}16$ $dm^2$

### Exercice 3

$A_{rectangle} = 29 \text{ cm} \times 40 \text{ cm}$
$= 1\,160$ $cm^2$

$A_{triangle} = \frac{20 \text{ cm} \times 21 \text{ cm}}{2} = 210$ $cm^2$

Total: 1 160 $cm^2$ + 210 $cm^2$ = 1 370 $cm^2$

Aire = (6 cm × 6 cm) + (4 cm × 4 cm) + (2 cm × 2 cm)
= 36 $cm^2$ + 16 $cm^2$ + 4 $cm^2$
= 56 $cm^2$

### Exercice 4

Aire = π × rayon × rayon
≈ 3,14 × 3,4 cm × 3,4 cm
≈ 36 $cm^2$

### Exercice 5

Aire = π × rayon × rayon
≈ 3,14 × 1,4 dm × 1,4 dm
≈ 6 $dm^2$

### Exercice 6

**1.** $A_{rectangle} = 15 \text{ cm} \times 9 \text{ cm}$
$= 135$ $m^2$

$A_{triangle} = \frac{9 \text{ m} \times 6 \text{ m}}{2} = 27$ $m^2$

Aire $_{disque}$ = π × rayon × rayon
≈ 3,14 × 2 m × 2 m
≈ 12,56 $m^2$

$A_{totale} \approx 135$ $m^2$ + 27 $m^2$ – 12,56 $m^2$ ≈ 149,44 $m^2$

**2.** Nombres de boîtes : 149,44 ÷ 25 ≈ 5,9
Il faut donc 6 boîtes.

# Algorithmique et programmation

## I. Sans ordinateur ni tablette

### Exercice 1

1.

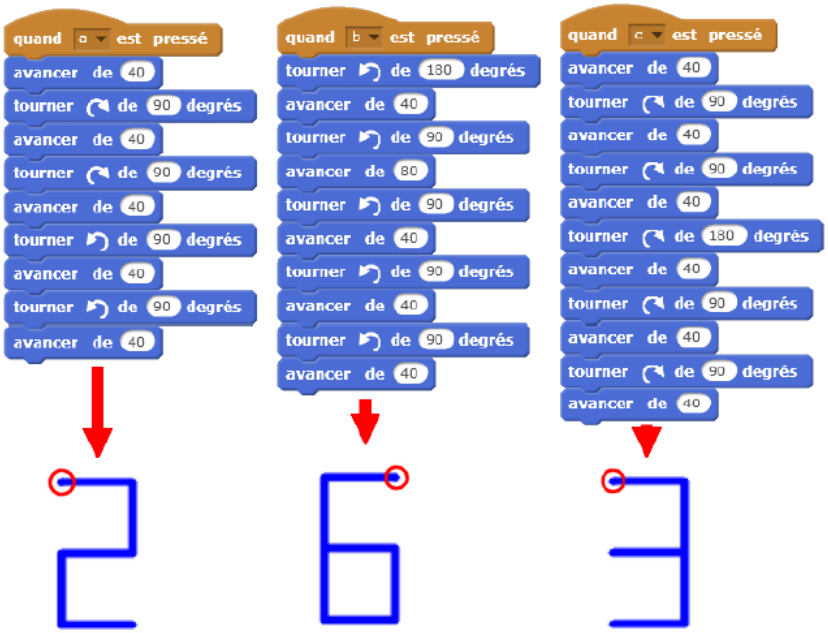

Le programme **a** trace le **2** ; le programme **b** trace le **6** et le programme **c** trace le **3**

2.

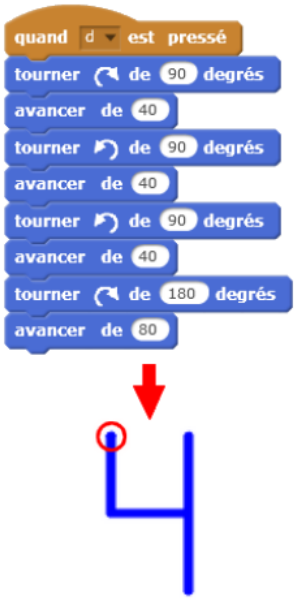

Voici le programme qui trace le **4**

### Exercice 2

1. Le point de départ a pour coordonnées **(-200 , -100).**
2. **5 triangles** sont dessinés par le script.
3. **a**. Le côté du 2e triangle a pour longueur 100 – 20 = **80 pixels**.

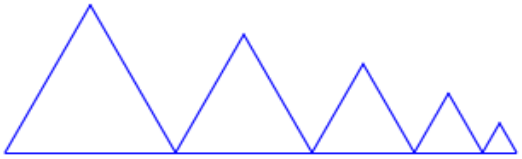

   **b**. voir ci-contre

4. On peut placer cette instruction **après l'instruction 8 ou l'instruction 9 (mais toujours dans le bloc « répéter »)**.

### Exercice 3

1. Le dessin 2 ne peut pas être réalisé (il faudrait s'orienter dans l'autre sens et utiliser la flèche gauche).
2.

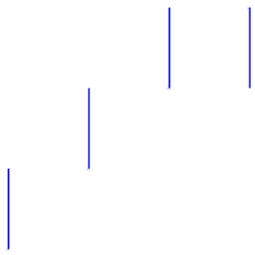

## II. *Avec ordinateur ou tablette*

**EXERCICE 1**

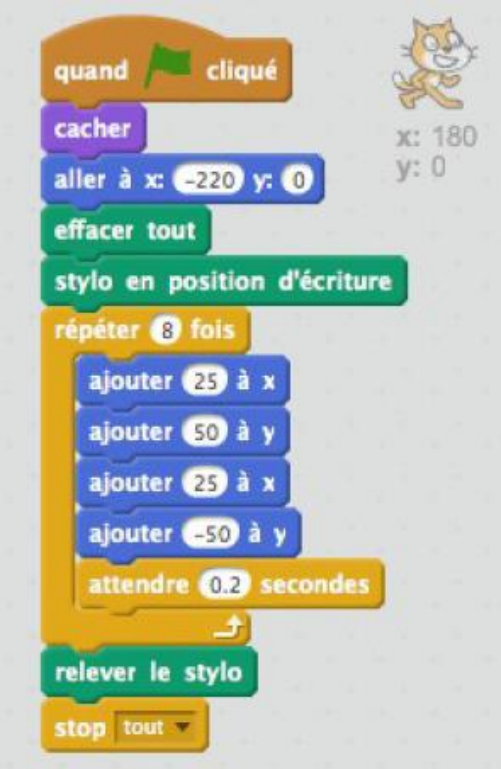


**EXERCICE 2**

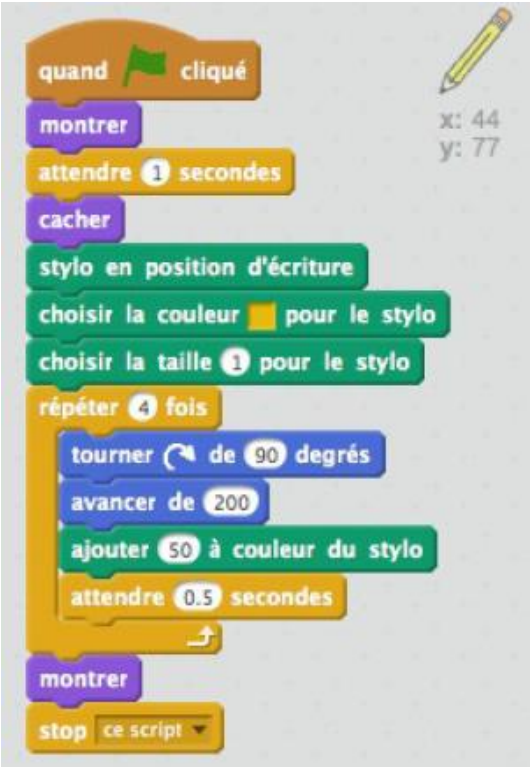

## Exercice 3

```
quand [drapeau] cliqué
cacher
effacer tout
mettre x à -200
mettre y à (3 * x) + 50
relever le stylo
aller à x: x y: y
répéter 40 fois
    ajouter à x 10
    mettre y à (3 * x) + 50
    stylo en position d'écriture
    aller à x: x y: y
    attendre 0.1 secondes
stop ce script
```

x: 200
y: 215

## Exercice 4

```
quand [drapeau] cliqué
mettre compteur à 0
dire Combien font... pendant 1 secondes
Poser une question
stop ce script

quand je reçois réponse
si (c = c2) alors
    ajouter à compteur 1
    jouer le son screech
    dire Exact ! pendant 1 secondes
    Poser une question
sinon
    jouer le son alien creak1
    dire Erreur ! pendant 1 secondes
    Poser une question
stop ce script

définir Poser une question
si (compteur < 4) alors
    mettre a à nombre aléatoire entre 1 et 10
    dire a pendant 1 secondes
    dire fois pendant 1 secondes
    mettre b à nombre aléatoire entre 1 et 10
    dire b pendant 1 secondes
    dire ? pendant 1 secondes
    envoyer à tous Question
    stop ce script
sinon
    dire Bravo ! pendant 2 secondes
    jouer le son clapping jusqu'au bout
stop tout
```

x: -93
y: 59

```
quand je reçois Question
mettre c à (a * b)
demander ? et attendre
mettre c2 à réponse
dire c2 pendant 1 secondes
envoyer à tous réponse
stop ce script
```

x: 103
y: -75

# Corrigé du test

## Nombres et calculs

### Exercice 1

74,53
1 267,7

### Exercice 2

456 000

### Exercice 3

Pour chaque opération proposée dans la première colonne, cocher la case correspondant à l'ordre de grandeur du résultat.

| Opération | 1 | 10 | 100 | 1 000 | 10 000 |
|---|---|---|---|---|---|
| 118 × 98 | | | | | X |
| 43,5 + 873 | | | | X | |
| 902 – 5,7 | | | | X | |
| 8 980 × 0,1 | | | | X | |
| 87,63 : 8 | | X | | | |

### Exercice 4

Ce nombre est situé entre 0,25 et 0,5 donc c'est 0,37.

### Exercice 5

Encadrer chaque nombre proposé par deux nombres entiers consécutifs.

- 7 999 < 7 999,101 < 8 000
- 98 < 98,6 < 99
- 20 < 20,69 < 21

### Exercice 6

$\frac{789}{10}$

**• *L'élève ajoute des fractions de même dénominateur.***

### Exercice 1

Calculer :

$\frac{2}{5} + \frac{7}{5} = \frac{9}{5}$ $\frac{9}{11} + \frac{5}{11} = \frac{14}{11}$ $\frac{2}{25} + \frac{7}{25} + \frac{4}{25} = \frac{13}{25}$

### Exercice 2

$\frac{2}{7} + \frac{3}{7} + \frac{4}{7} + \frac{5}{7} = \frac{14}{7} = 2$ donc deux fois le segment de départ.

### Exercice 3

$\frac{3}{8} + \frac{5}{8} = \frac{8}{8}$ donc elle aura juste assez pour s'acheter cette montre.

**• *L'élève connaît la priorité de la multiplication sur l'addition et la soustraction.***

### Exercice 1

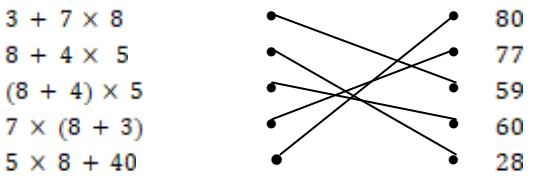

Relier chaque calcul au résultat qui convient :

**Exercice 2**
La multiplication est prioritaire, donc on commence par 4 × 5 = 20
3 + 20 = 23.
C'est Alice qui a raison.

- ***L'élève résout des problèmes relevant des structures additives et multiplicatives et mobilisant une ou plusieurs étapes de raisonnement.***

**Exercice 1**
25 × 7 = 175 donc il y a 175 cahiers grand format.
25 × 3 = 75 donc il y a 75 cahiers petit format.

**Exercice 2**
- 8 × 35 = 280 kg pour le ciment
- 1 000 × 1,5 = 1 500 kg pour les briques
- 750 kg de sable.
- 280 + 1 500 + 750 = 2 530 kg

Le chargement pèse 2 530 kg.

**Exercice 3**
3 × 0,70 = 2,10 € pour les 3 croissants.
2,90 – 2,10 = 0,80 €.
Le pain au chocolat coûte 0,80 €.

- ***L'élève résout des problèmes de proportionnalité, notamment en utilisant le coefficient de proportionnalité.***

**Exercice 1**
10,5 kg, c'est 7 + 3,5 (la moitié de 7).
La moitié de 21 est 10,5 donc les framboises coûtent 21 + 10,50 = 31,50 €.

**Exercice 2**
**B -** Une équipe de football a marqué 3 buts à la mi-temps d'un match. Combien aura-t-elle marqué de buts à la fin du match ?

**Exercice 3**
12 ÷ **6** = 2 et 240 ÷ 6 = 40, donc 2 objets pèsent 40 g.

- ***L'élève sait appliquer un pourcentage dans des cas simples.***

**Exercice 1**
25 + 40 = 65 donc 65 % des élèves viennent en deux roues ou en bus.
100 – 65 = 35
35 % des élèves viennent à pied.

**Exercice 2**
Calculer mentalement :
- 50 % de 240 = 120 (la moitié)
- 25 % de 36 = 9 (le quart)
- 10 % de 530 = 53
- 75 % de 120 = 90 (les trois quarts)

**Exercice 3**
30 × 20 = 600
600 ÷ 100 = 6
La réduction est de 6 €.

## Espace et géométrie

- ***L'élève code des figures simples du plan et de l'espace.***

### Exercice 1

Nommer les sommets des figures suivantes et coder ces figures.

| | |
|---|---|
| $ABC$ triangle isocèle en $B$ | $DEF$ triangle équilatéral |
| 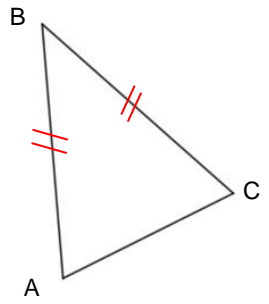 | 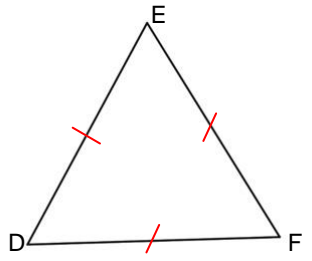 |
| $JKLM$ rectangle de longueur $JK$ et de largeur $KL$ | $NOPQ$ losange |
| 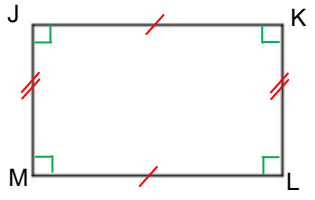 | 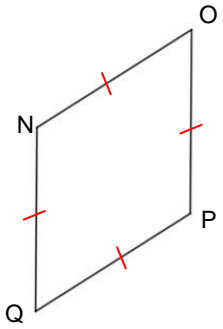 |

### Exercice 2

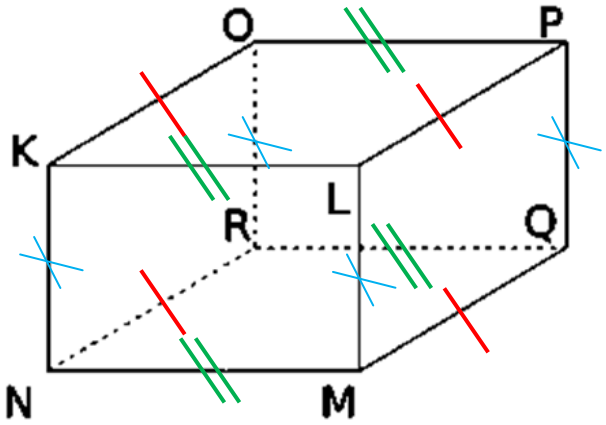

Le solide ci-contre est un pavé droit.
Coder les longueurs égales.

- ***L'élève utilise le vocabulaire associé à ces figures pour les décrire.***

### Exercice 1

- deux segments de même longueur : [AF] et [FC], ou [AE] et [ EC] , ou [BD] et [DC]
- BAC est rectangle en A, ou FEC est rectangle en E, ou FAE est rectangle en E.
- E est le milieu de [AC].
- AFC est isocèle en F, ou BDC est isocèle en D.

- ***L'élève reproduit ou construit des figures simples ou complexes.***

**Exercice 1**

Tracer trois droites $(d_1)$, $(d_2)$et $(d_3)$ elles que :

- $(d_1)$ est parallèle à $(d_2)$ ;
- $(d_2)$ est perpendiculaire à $(d_3)$.

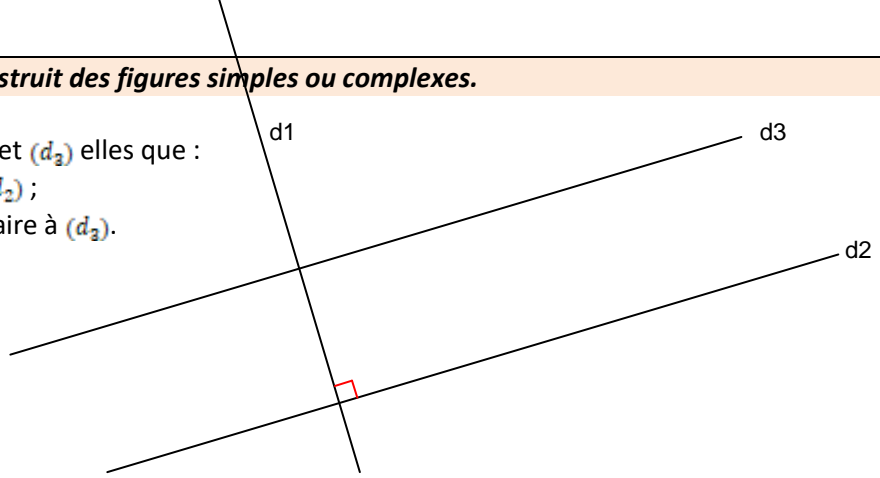

**On utilise l'équerre.**

**Exercice 2**

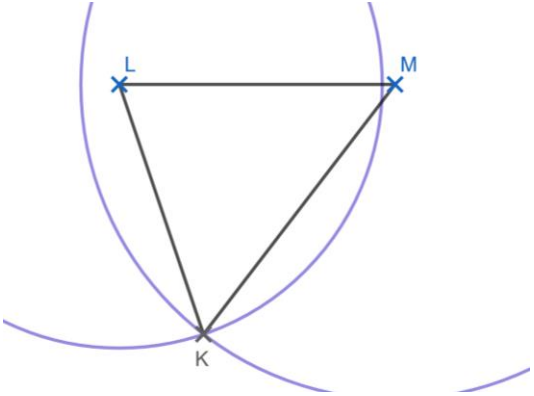

Ici, il faut utiliser **le compas.**

**Exercice 3**

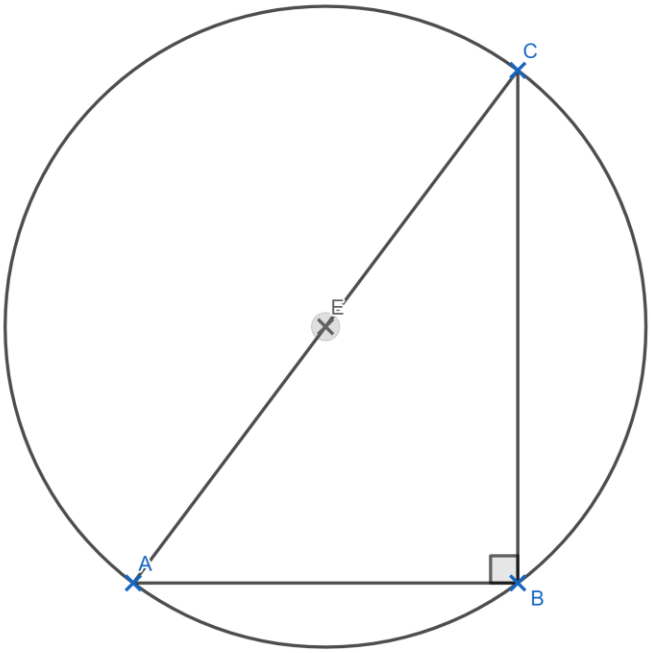

- ***L'élève complète une figure par symétrie axiale.***

**Exercice 1**

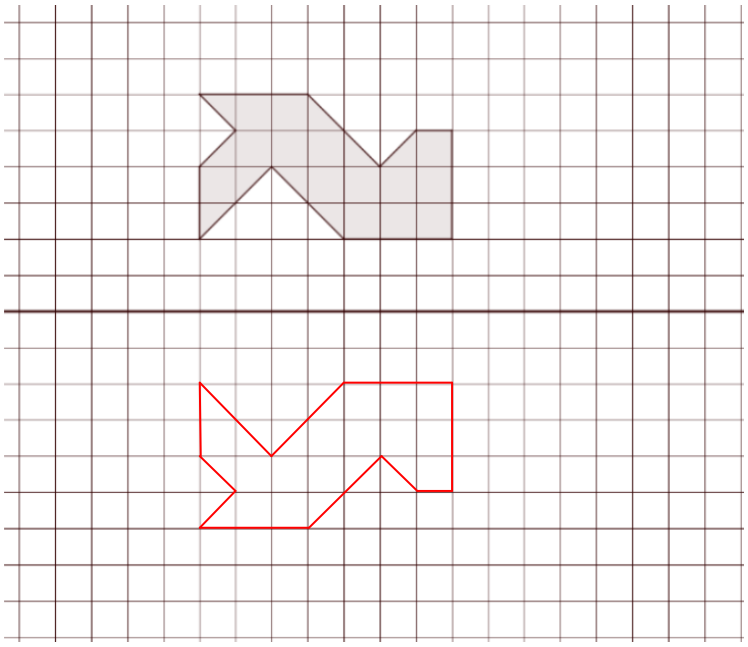

En utilisant seulement le quadrillage, tracer la symétrique de la figure ci-dessous par rapport à la droite.

**Exercice 2**

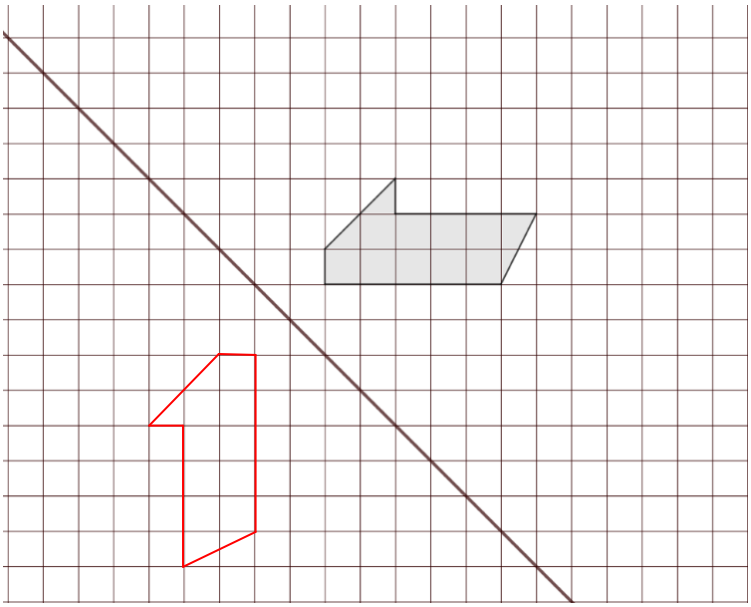

En utilisant seulement le quadrillage, tracer la symétrique de la figure ci-dessous par rapport à la droite.

# Corrigés des jeux

## Jeu 1 : Sudoku

| | | | | | | | | |
|---|---|---|---|---|---|---|---|---|
| 3 | 1 | 6 | 5 | 8 | 7 | 9 | 2 | 4 |
| 5 | 2 | 9 | 4 | 1 | 3 | 6 | 7 | 8 |
| 4 | 7 | 8 | 2 | 6 | 9 | 1 | 5 | 3 |
| 9 | 3 | 5 | 7 | 2 | 8 | 4 | 1 | 6 |
| 1 | 4 | 2 | 6 | 3 | 5 | 7 | 8 | 9 |
| 6 | 8 | 7 | 9 | 4 | 1 | 5 | 3 | 2 |
| 8 | 5 | 3 | 1 | 9 | 6 | 2 | 4 | 7 |
| 7 | 9 | 4 | 8 | 5 | 2 | 3 | 6 | 1 |
| 2 | 6 | 1 | 3 | 7 | 4 | 8 | 9 | 5 |

## Jeu 2 : L'addition

★ + ★ = 2 000
Donc une seule ★ vaut 1 000.

## Jeu 3 : le labyrinthe

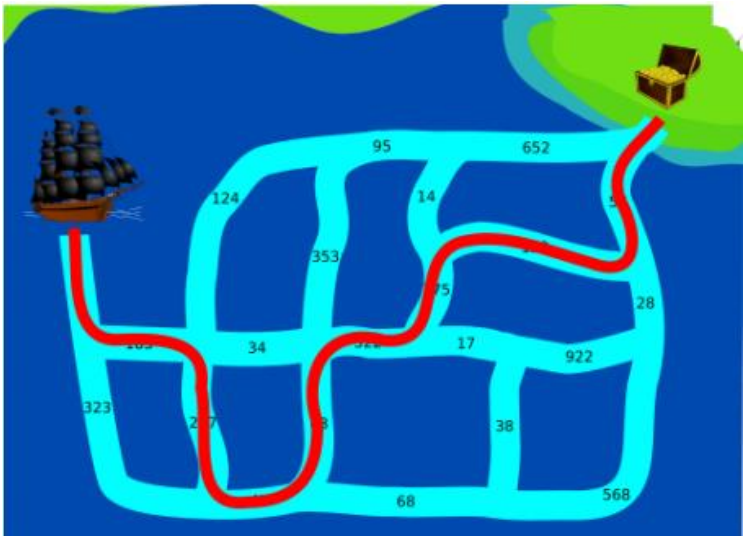


## Jeu 5 : Mathador

Par exemple :
15 ÷ 3 = 5 ;
5 x 5 = 25 ;
11 – 4 = 7 ;
25 + 7 = 32

## Jeu 6: Sudoku killer

| | | | | | | | | |
|---|---|---|---|---|---|---|---|---|
| 3 | 2 | 5 | 4 | 8 | 1 | 9 | 6 | 7 |
| 1 | 4 | 7 | 3 | 6 | 9 | 5 | 2 | 8 |
| 9 | 8 | 6 | 2 | 7 | 5 | 4 | 3 | 1 |
| 4 | 9 | 3 | 8 | 2 | 7 | 6 | 1 | 5 |
| 5 | 7 | 2 | 6 | 1 | 3 | 8 | 4 | 9 |
| 6 | 1 | 8 | 5 | 9 | 4 | 2 | 7 | 3 |
| 2 | 6 | 9 | 1 | 3 | 8 | 7 | 5 | 4 |
| 7 | 3 | 4 | 9 | 5 | 6 | 1 | 8 | 2 |
| 8 | 5 | 1 | 7 | 4 | 2 | 3 | 9 | 6 |

## Jeu 8 : Sudoku irrégulier

| | | | | | | | | |
|---|---|---|---|---|---|---|---|---|
| 7 | 3 | 6 | 9 | 2 | 1 | 8 | 4 | 5 |
| 4 | 2 | 5 | 8 | 1 | 6 | 3 | 9 | 7 |
| 8 | 1 | 3 | 4 | 5 | 9 | 7 | 2 | 6 |
| 9 | 5 | 7 | 1 | 6 | 2 | 4 | 3 | 8 |
| 1 | 8 | 2 | 5 | 3 | 7 | 9 | 6 | 4 |
| 2 | 6 | 9 | 7 | 4 | 8 | 1 | 5 | 3 |
| 6 | 7 | 4 | 3 | 8 | 5 | 2 | 1 | 9 |
| 3 | 9 | 1 | 6 | 7 | 4 | 5 | 8 | 2 |
| 5 | 4 | 8 | 2 | 9 | 3 | 6 | 7 | 1 |

## Jeu 10 : Sudoku niveau 2

| | | | | | | | | |
|---|---|---|---|---|---|---|---|---|
| 6 | 2 | 3 | 1 | 7 | 5 | 8 | 4 | 9 |
| 7 | 8 | 5 | 4 | 9 | 6 | 1 | 3 | 2 |
| 9 | 4 | 1 | 3 | 8 | 2 | 7 | 6 | 5 |
| 1 | 6 | 2 | 7 | 3 | 9 | 4 | 5 | 8 |
| 3 | 5 | 4 | 8 | 6 | 1 | 2 | 9 | 7 |
| 8 | 7 | 9 | 2 | 5 | 4 | 6 | 1 | 3 |
| 2 | 3 | 6 | 9 | 4 | 8 | 5 | 7 | 1 |
| 5 | 1 | 7 | 6 | 2 | 3 | 9 | 8 | 4 |
| 4 | 9 | 8 | 5 | 1 | 7 | 3 | 2 | 6 |

## Jeu 11 : Les carrés

1993

## Jeu 15 : Le chat

Réponse B

## Jeu 20 : Sudoku niveau 3

| | | | | | | | | |
|---|---|---|---|---|---|---|---|---|
| 5 | 9 | 6 | 1 | 8 | 4 | 2 | 3 | 7 |
| 2 | 4 | 8 | 7 | 3 | 6 | 1 | 9 | 5 |
| 1 | 7 | 3 | 5 | 9 | 2 | 4 | 6 | 8 |
| 9 | 3 | 7 | 2 | 4 | 8 | 6 | 5 | 1 |
| 8 | 2 | 1 | 3 | 6 | 5 | 7 | 4 | 9 |
| 6 | 5 | 4 | 9 | 7 | 1 | 8 | 2 | 3 |
| 7 | 8 | 2 | 6 | 5 | 9 | 3 | 1 | 4 |
| 3 | 1 | 5 | 4 | 2 | 7 | 9 | 8 | 6 |
| 4 | 6 | 9 | 8 | 1 | 3 | 5 | 7 | 2 |

## Jeu 13 : Le pavé

Réponse E.

## Jeu 17 : Le puzzle

Réponse E

## Jeu 14 : le jeu des calissons

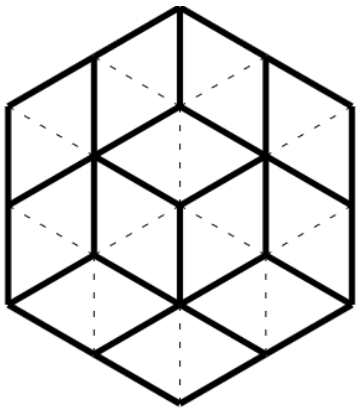

## Jeu 19 : Sudoku irrégulier niveau 2

| | | | | | | | | |
|---|---|---|---|---|---|---|---|---|
| 8 | 7 | 4 | 3 | 2 | 9 | 1 | 5 | 6 |
| 2 | 9 | 7 | 6 | 8 | 1 | 3 | 4 | 5 |
| 5 | 3 | 6 | 1 | 4 | 2 | 7 | 8 | 9 |
| 3 | 8 | 1 | 9 | 6 | 5 | 4 | 2 | 7 |
| 4 | 1 | 5 | 2 | 3 | 7 | 9 | 6 | 8 |
| 9 | 6 | 2 | 7 | 5 | 4 | 8 | 1 | 3 |
| 6 | 2 | 9 | 4 | 7 | 8 | 5 | 3 | 1 |
| 1 | 5 | 3 | 8 | 9 | 6 | 2 | 7 | 4 |
| 7 | 4 | 8 | 5 | 1 | 3 | 6 | 9 | 2 |

# Tu as fini le cahier ?

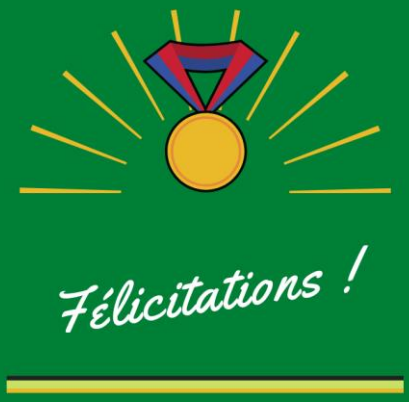


## Tu peux continuer à t'entraîner (ou t'avancer) :

Ici

*en sélectionnant les chapitres*
*puis « exercices en ligne »*

ou là

*en sélectionnant les chapitres*
*puis « exercices interactifs »*

## Pour aller plus loin :

Pourquoi la carte du monde « classique » est fausse

Classer les objets du quotidien avec les maths

Fabrique ton pavage