Collège de la Montcient
Gaillon-sur-Montcient

PRÉPARE TON ENTRÉE EN 2DE

En mathématiques

Les automatismes sous forme de fiches

- DES RAPPELS DE COURS
- DES MÉTHODES EN VIDÉO
- DES EXERCICES CORRIGÉS
- UN ENTRAINEMENT AVEC UN TEST DE POSITIONNEMENT A L'ENTREE EN 2DE

Mais aussi des jeux pour les vacances !

Livret réalisé par Mmes Forichon et El Houlagi du collège Eugène Delacroix de Roissy-en-Brie

Merci à M. Monka, Mme Hernando, M. Auclair, M. Durand et M. Longuet

SOMMAIRE

THÈME 1 : NOMBRES ET CALCULS

I. Calculs avec les relatifs
II. Calculs avec les fractions
III. Calculs avec les puissances
IV. Calcul littéral : utiliser et réduire une expression
V. Calcul littéral : développer
VI. Calcul littéral : factoriser
VII. Résoudre une équation
VIII. Arithmétique

THÈME 2 : ORGANISATION ET GESTION DE DONNÉES, FONCTIONS

I. Proportionnalité
II. Proportions et pourcentages
III. Notion de fonction
IV. Fonctions affines, linéaires et constantes
V. Statistiques
VI. Probabilités

THÈME 3 : ESPACE ET GÉOMÉTRIE

I. Egalité de Pythagore
II. Translation
III. Trigonométrie
IV. Mémo : droites remarquables dans un triangle
V. Mémo : quadrilatères particuliers

THÈME 4 : GRANDEURS ET MESURES

Périmètres et aires
Volumes
Convertir des longueurs, des aires et des volumes

THÈME 5 : ALGORITHMIQUE ET PROGRAMMATION

I. En débranché, sans ordinateur ni tablette
II. Avec ordinateur ou tablette

ENTRAINEMENT – TEST DE POSITIONNEMENT 2DE

VACANCES – LES JEUX

LES CORRIGÉS

Nombres et Calculs

I. Calculs avec les relatifs

Additions / Soustractions

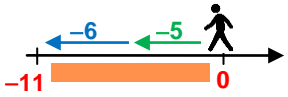

Avec le même signe

- On **additionne** les parties numériques
- On conserve le signe.

$-5 - 6 = -11$

Avec des signes différents

- On **soustrait** les parties numériques
- On conserve le signe du nombre **ayant la plus grande partie numérique.**

$-5 + 11 = 6$

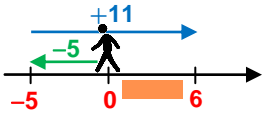

$2 - 6 = -4$

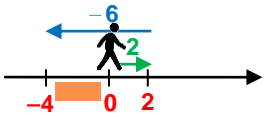

Multiplications / Divisions

Le résultat d'une **multiplication ou d'une division** de deux nombres …

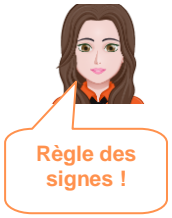

… de même signe

est toujours **POSITIF**.

- $8 \times 10 = 80$
- $-5 \times (-7) = 35$
- $\frac{45}{9} = 5$
- $\frac{-100}{-2} = 50$

× ou :	+	–
+	+	–
–	–	+

… de signes différents

est toujours **NEGATIF**.

- $-3 \times 9 = -27$
- $8 \times (-4) = -32$
- $\frac{42}{-6} = -7$
- $\frac{-24}{6} = -4$

Scanne le QR-code ou clique ici et accède à toutes les méthodes d'Yvan Monka en vidéo !

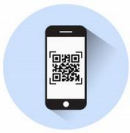

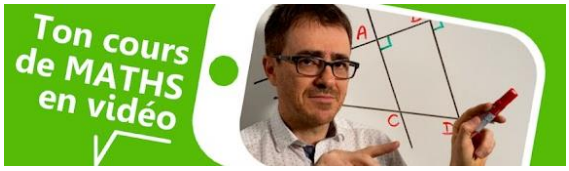

EXERCICE 1 *5 min*

Calculer mentalement : **a.** $8-14$ **b.** $11\times(-4)$ **c.** $-9-4$ **d.** $-8+17$ **e.** $5:(-2)$ **f.** $-9\times(-7)$ **g.** $-17+5$ **h.** $-15:(-3)$

EXERCICE 2 *25 min*

Calculer en détaillant les étapes des calculs.

$A = 10-7:7$ $\quad B = -10-3\times(-4)$ $\quad C = -5+\frac{-6\times(-2)}{5-9}$ $\quad D = \frac{2,5\times(1-5)}{-1-3\times(-2)}$ $\quad E = 4\times5-18:(-2)-(8-10)$

$F = 3-9\times[-18-5\times(-7)]$ $\quad G = 3-\frac{4\times[-8-(-6)]}{2}$ $\quad H = 3-7\times(-2)-20:(-5)$

EXERCICE 3 *5 min*

On considère le programme de calculs ci contre.

Quel résultat obtient-on si on choisit –8 comme nombre au départ ?

- Choisir un nombre
- Elever ce nombre au carré
- Multiplier le résultat par –5
- Soustraire 8
- Diviser par 4

ENTRAINEMENT EN LIGNE

Parce que tu es en VACANCES… Scanne le QR-Code ou clique ici pour t'entraîner en t'amusant avec les applications de Christophe Auclair !

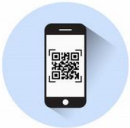

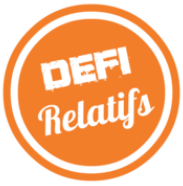

II. Calculs avec les fractions

Définition / Notation

$\frac{\blacktriangle}{\blacksquare}$ — $\blacktriangle$: *Numérateur* ; $\blacksquare$: *Dénominateur* — *Toujours différent de 0*

$$\frac{\blacktriangle}{\blacksquare} = \frac{(\blacktriangle)}{(\blacksquare)} = (\blacktriangle):(\blacksquare)$$

Le trait de fraction sous-entend des parenthèses au numérateur et au dénominateur

Simplification

Décomposer le numérateur et le dénominateur en utilisant un **facteur commun** puis le supprimer.

- $\frac{63}{36} = \frac{9\times7}{9\times4} = \boxed{\frac{7}{4}}$
- $\frac{220}{100} = \frac{10\times22}{10\times10} = \frac{22}{10} = \frac{2\times11}{2\times5} = \boxed{\frac{11}{5}}$

Fraction **irréductible** → qu'on ne peut plus simplifier

Additions / Soustractions

Additionner les numérateurs

$$\frac{a}{k}+\frac{b}{k}=\frac{a+b}{k}$$

Conserver le dénominateur commun

$$\frac{a}{k}-\frac{b}{k}=\frac{a-b}{k}$$

Soustraire les numérateurs

Les nombres doivent impérativement avoir le même denominateur.

Multiplications

Multiplier les numérateurs

$$\frac{a}{c}\times\frac{b}{d}=\frac{a\times b}{c\times d}$$

Multiplier les dénominateurs (c et d non nuls)

Inutile d'avoir le même dénominateur pour effectuer une multiplication.

Divisions

Transformer la division en multiplication

$$\frac{a}{c}:\frac{b}{d}=\frac{a}{c}\times\frac{d}{b} \qquad \frac{\frac{a}{c}}{\frac{b}{d}}=\frac{a}{c}\times\frac{d}{b}$$

Prendre l'inverse du nombre par lequel on divise

$$\frac{a}{c}:b=\frac{a}{c}\times\frac{1}{b} \qquad \frac{\frac{a}{c}}{b}=\frac{a}{c}\times\frac{1}{b}$$

Diviser par un nombre, c'est multiplier par son inverse (b, c et d non nuls)

Scanne le QR-code ou clique ici et accède à toutes les méthodes d'Yvan Monka en vidéo !

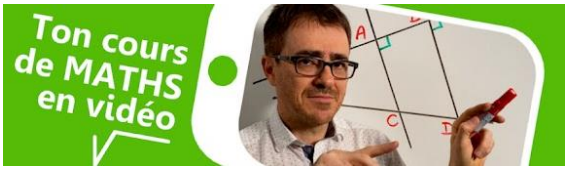

EXERCICE 1 *10 min*

Simplifie les fractions suivantes : $A=\frac{27}{72}$ $\quad B=\frac{-75}{105}$ $\quad C=\frac{24}{-32}$

EXERCICE 2 *20 min*

Calcule et donne le résultat sous la forme d'une fraction irréductible, en détaillant les étapes des calculs.

$A=\frac{-8}{21}+\frac{3}{7}$ $\quad B=\frac{5}{24}-\frac{5}{8}$ $\quad C=\frac{2}{7}-\frac{3}{11}$ $\quad D=\frac{18}{15}\times\frac{-35}{8}$ $\quad E=\frac{8}{5}\times40$ $\quad F=\frac{81}{-12}:\frac{-27}{16}$ $\quad G=\frac{90}{8}:5$ $\quad H=\frac{35}{\frac{5}{4}}$

EXERCICE 3 *20 min*

Calcule et donne le résultat sous la forme d'une fraction irréductible, en détaillant les étapes des calculs.

$A=\frac{-1}{4}+\frac{3}{4}\times\frac{2}{3}$ $\quad B=\frac{6}{14}-\frac{17}{14}:\frac{5}{7}$ $\quad C=\frac{\frac{5}{8}-3}{\frac{2}{7}-3}$ $\quad D=\frac{5}{7}\times\left(8-\frac{2}{5}\times\frac{3}{4}\right)$

EXERCICE 4 *15 min*

1. Calcule $A=3+\frac{9+2\times5}{21+4}$.
2. Pour calculer A, un élève a tapé sur sa calculatrice : 3 + 9 + 2 × 5 ÷ 2 1 + 4 .
   Obtiendra-t-il le bon résultat ? Justifier.

EXERCICE 5

Le labyrinthe

Trouve le chemin pour aller du départ à l'arrivée.

Tu peux passer d'une case à l'autre si elles ont la même valeur.

$\frac{-5}{3} \times \frac{3}{4}$	-20	$\frac{-1}{-2} - \frac{2}{-5}$	$\frac{-6}{6}$	$\frac{-3}{2} \times \frac{4}{-1}$	-12	$\frac{1}{-3} - \frac{-1}{-5}$	-3	$\frac{2}{-4} + \frac{-1}{-4}$	$\frac{1}{16}$	$\frac{2}{-5} - \frac{-4}{-1}$
$\frac{-1}{6}$	$\frac{-5}{4}$	$\frac{2}{6}$	$\frac{1}{-7}$	$\frac{8}{3}$	$\frac{-1}{2}$	$\frac{0}{4}$	1	$\frac{-1}{8}$	$\frac{2}{5}$	$\frac{2}{4}$
$\frac{2}{-1} + \frac{-2}{3}$	4	$\frac{-4}{-2} \times \frac{-2}{-1}$	1	$\frac{4}{-4} \div (-1)$	-1	$\frac{3}{-4} \times \frac{4}{3}$	$\frac{-16}{9}$	$\frac{2}{3} \div (-1)$	$\frac{2}{3}$	$\frac{-5}{-4} + (-2)$
$\frac{0}{2}$	$\frac{-8}{3}$	8	8	-1	-1	12	9	$\frac{2}{3}$	$\frac{-3}{2}$	$\frac{-14}{-8}$
$\frac{-1}{2} \times \frac{2}{-3}$	$\frac{-5}{3}$	$\frac{-5}{-3} \times \frac{2}{-2}$	10	$-3 - \frac{-2}{4}$	$\frac{10}{6}$	$1 \div \frac{1}{-1}$	1	$\frac{3}{-3} \times \frac{3}{-1}$	-3	$\frac{4}{3} \div \frac{-3}{3}$
-2	$\frac{1}{3}$	$\frac{-1}{2}$	-10	$\frac{-7}{3}$	$\frac{-1}{4}$	1	1	9	2	$\frac{4}{3}$
$4 + \frac{-2}{-4}$	$\frac{-1}{2}$	$\frac{1}{-5} - \frac{4}{3}$	$\frac{3}{8}$	$\frac{-5}{2} \times \frac{-4}{2}$	$\frac{4}{5}$	$\frac{-1}{-3} \times \frac{3}{-2}$	$\frac{-9}{2}$	$\frac{2}{-5} \div \frac{-2}{2}$	$\frac{-2}{5}$	$\frac{-5}{-1} \times \frac{3}{-5}$
$\frac{0}{-2}$	$\frac{4}{-8}$	$\frac{3}{8}$	$\frac{-23}{15}$	20	-10	-3	2	$\frac{-2}{5}$	$\frac{5}{2}$	-15
$\frac{1}{-1} \div \frac{-2}{2}$	$\frac{1}{3}$	$\frac{1}{-5} \times \frac{-5}{3}$	$\frac{2}{3}$	$\frac{-3}{3} \div \frac{-3}{2}$	$\frac{3}{2}$	$2 + (-1)$	$\frac{6}{0}$	$\frac{-4}{-3} \times \frac{-5}{-2}$	$\frac{15}{8}$	$-1 \times (-2)$
-1	1	3	-5	$\frac{3}{2}$	$\frac{-3}{2}$	$\frac{3}{0}$	$\frac{2}{2}$	20	8	-1
Arrivée	$\frac{-5}{8}$	$\frac{1}{-4} \div \frac{-2}{-5}$	$\frac{-8}{5}$	$\frac{-2}{-2} \div \frac{-4}{-1}$	-4	$\frac{-1}{2} - \frac{2}{-4}$	$\frac{2}{12}$	$\frac{-5}{3} \div \frac{-1}{-2}$	$\frac{5}{6}$	$\frac{4}{3} + \frac{-1}{4}$

ENTRAINEMENT EN LIGNE

Parce que tu es en VACANCES…
Scanne le QR-Code ou clique ici pour t'entraîner en t'amusant avec les applications de M. Auclair!

Domino Fractions

III. Calculs avec les puissances

Exposants positifs

a est un nombre relatif et n est un entier positif non nul.

$$a^n = \underbrace{a \times a \times a \times \ldots \times a}_{n \text{ facteurs}}$$

$$a^0 = 1 \quad et \quad a^1 = a$$

Par convention :

- $2^4 = 2\times2\times2\times2 = 16$
- $(-2)^4 = (-2)\times(-2)\times(-2)\times(-2) = 16$
- $-2^4 = -2\times2\times2\times2 = -16$
- $\left(\frac{2}{3}\right)^3 = \left(\frac{2}{3}\right)\times\left(\frac{2}{3}\right)\times\left(\frac{2}{3}\right) = \frac{8}{27}$
- $\frac{2^3}{3} = \frac{2\times2\times2}{3} = \frac{8}{3}$

PARENTHESES !

Exposants négatifs

a est un nombre relatif et n est un entier positif non nul.

$$a^{-n} = \frac{1}{a^n}$$

- $5^{-2} = \frac{1}{5^2} = \frac{1}{5\times5} = \frac{1}{25}$
- $4^{-3} = \frac{1}{4^3} = \frac{1}{4\times4\times4} = \frac{1}{64}$
- $(-2)^{-4} = \frac{1}{(-2)\times(-2)\times(-2)\times(-2)} = \frac{1}{16}$
- $-2^{-4} = -\frac{1}{2^4} = -\frac{1}{2\times2\times2\times2} = -\frac{1}{16}$

PARENTHESES !

Les puissances de 10

n est un entier strictement positif.

$$10^n = \underbrace{10\times10\times10\times\ldots\times10}_{n \text{ facteurs}} = \underbrace{1000\ldots0}_{n \text{ zéros}}$$

$$10^{-n} = \frac{1}{10^n} = \underbrace{0{,}00\ldots01}_{n \text{ zéros et une virgule}}$$

- $10^4 = 10\,000$
- $10^{-4} = 0{,}0001$

- **Multiplier** un nombre par 10^n revient à « décaler la virgule » de n **rangs vers la droite** (on complète par des zéros si besoin).

$34{,}5\times10^4 = 345\,000$

- **Multiplier** un nombre par 10^{-n} revient à « décaler la virgule » de n **rangs vers la gauche** (on complète par des zéros si besoin).

$34{,}5\times10^{-4} = 0{,}00345$

Notation scientifique d'un nombre positif

$$a\times10^n$$

a est un nombre décimal tel que $1 \le a < 10$

n est un entier relatif

- $4\,700 = 4{,}7\times10^3$
- $0{,}000\,005\,2 = 5{,}2\times10^{-6}$

Calculs avec les puissances

- $a^n \times a^p = a^{n+p}$ On **additionne** les exposants. $5^4 \times 5^3 = 5^7$
- $\frac{a^n}{a^p} = a^{n-p}$ On **soustrait** les exposants. $\frac{7^9}{7^5} = 7^4$
- $(a^n)^p = a^{n\times p}$ On **multiplie** les exposants. $(6^3)^4 = 6^{12}$

Scanne le QR-code ou clique ici et accède à toutes les méthodes d'Yvan Monka en vidéo !

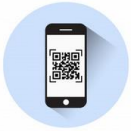

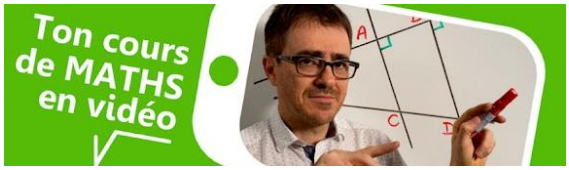

EXERCICE 1 5 min

Ecris les nombres suivants sous forme décimale : **a.** 5^3 **b.** -9^2 **c.** $(-6)^2$ **d.** 10^5 **e.** 10^{-6} **f.** 1^{24} **g.** $(-1)^{12}$ **i.** -1^6

EXERCICE 2 5 min

Ecris les nombres suivants sous forme fractionnaire : **a.** 2^{-3} **b.** $(-5)^{-2}$ **c.** $(-1)^{-4}$ **d.** -1^{-2} **e.** 10^{-5}

EXERCICE 3 15 min

Calcule. $A = 2\times3^2$ $B = (5+4)^2$ $C = 5+4^2$ $D = 8{,}4\times10^5$ $E = 4{,}8\times10^{-3}$ $F = 5+2\times10^3$ $G = 9+5\times10^{-2}$

EXERCICE 4 15 min

Ecris les nombres suivants sous la forme a^n :

a. $7^4\times7^2$ **b.** $\frac{5^7}{5^{10}}$ **c.** 9×9^{10} **d.** $2^3\times2^{-4}$ **e.** $\frac{4^8}{4^{-3}}$ **f.** $(8^2)^{-7}$ **g.** $\frac{11}{11^8}$ **h.** $\frac{10^3\times10^5}{(10^8)^2}$ **i.** $\frac{3^{-8}\times3^5}{3^{-5}\times3}$

EXERCICE 5

Le labyrinthe

Trouve le chemin pour aller du départ à l'arrivée.

Tu peux passer d'une case à l'autre si elles ont la même valeur ou si le même exposant global.

$\frac{5^{-2}}{5^{-5}}$	5^{10}	$\frac{4^{1}}{4^{-3}}$	4^{3}	Arrivée	2^{-48}	$2^{-4}\times2^{3}\times2^{4}$	8^{3}	$7\times7^{0}\times7^{4}$
1^{-7}	5^{3}	1^{-2}	4^{-2}	$(-4)^{0}$	1^{3}	4^{3}	2^{-48}	7^{0}
$\frac{2^{-5}}{2^{-4}}$	8^{2}	$\frac{8^{-1}}{8^{-3}}$	8^{-4}	$\frac{(-4)^{0}}{(-4)^{0}}$	$(-7)^{-3}$	$\frac{(-7)^{0}}{(-7)^{3}}$	$(-4)^{-5}$	$(-4)^{-4}\times(-4)^{3}\times(-4)^{-4}$
2^{20}	2^{-1}	1^{3}	8^{-4}	1^{0}	1^{0}	$(-7)^{0}$	1^{3}	$(-6)^{-1}$
$(-3)^{0}\times(-3)^{2}\times(-3)^{-5}$	9^{-3}	$8^{4}\times8^{-2}\times8^{3}$	8^{-24}	$(-8)\times(-8)^{-1}\times(-8)^{2}$	$(-8)^{-2}$	$\frac{(-5)^{-1}}{(-5)^{-1}}$	-5	$\frac{(-6)^{3}}{(-6)^{4}}$
$(-27)^{-3}$	$(-3)^{0}$	8^{-24}	8^{5}	$(-512)^{2}$	64^{2}	$(-5)^{-2}$	1	5^{-4}
$\frac{8^{-2}}{8^{3}}$	8	$(-7)^{0}\times(-7)^{-4}\times(-7)$	49^{-3}	$(-2)^{4}\times(-2)^{-5}\times(-2)^{-4}$	$(-8)^{-5}$	$6^{-4}\times6^{-2}\times6^{-5}$	6^{-40}	$5^{-1}\times5\times5^{-4}$
8^{-6}	1	$(-343)^{-3}$	$(-7)^{0}$	$(-2)^{80}$	$(-2)^{-5}$	8^{2}	6^{-11}	3^{-3}
$\frac{(-3)^{0}}{(-3)^{-1}}$	1^{-1}	$(-4)^{-2}\times(-4)^{-2}\times(-4)^{4}$	$(-64)^{0}$	$4\times4^{-4}\times4^{3}$	4^{-1}	$8^{-1}\times8^{0}\times8^{3}$	8^{0}	$3^{-4}\times3^{-3}\times3^{4}$

IV. Calcul littéral : utiliser et réduire une expression

Supprimer le signe « × »

On peut **supprimer** le signe « × » lorsqu'il est placé :

Devant une lettre

- $3\times x=3x$
- $x\times 3=3\times x=3x$

Devant une parenthèse

- $x\times(5+x)=x(5+x)$
- $(5+x)\times x=x\times(5+x)=x(5+x)$

Réduire un produit

Lorsqu'il n'y **a que des multiplications**, on peut **changer l'ordre** des facteurs

- $5x\times 2=5\times x\times 2=5\times 2\times x=10x$
- $-2x\times(-4y)=-2\times x\times(-4)\times y=-2\times(-4)\times x\times y=8xy$
- $-6x\times 3x=-6\times x\times 3\times x=-6\times 3\times x\times x=-18x^2$

Réduire une somme ou une différence

On regroupe les termes **par « famille »**.

famille des x — *famille des nombres*

- $3x+5-8x+10-x=-6x+15$

famille des x² — *famille des x* — *famille des nombres*

- $5x-6x^2+7+3x-12-2x^2-2x=-8x^2+3x-5$

famille des x — *famille des nombres*

- $3x+5$ *ne se réduit pas.*

famille des x² — *famille des x*

- $-2x^2+3x$ *ne se réduit pas.*

Utiliser une expression littérale

On attribue un nombre à chaque lettre de l'expression afin d'effectuer le calcul.

- Calculer $A=3x-8$ pour $x=5$.

$$\begin{aligned}A&=3x-8\\&=3\times 5-8\\&=15-8\\&=7\end{aligned}$$

- Calculer $B=2x^2+1$ pour $x=-4$.

$$\begin{aligned}B&=2x^2+1\\&=2\times(-4)^2+1\\&=2\times 16+1\\&=33\end{aligned}$$

Scanne le QR-code ou clique ici et accède à toutes les méthodes d'Yvan Monka en vidéo !

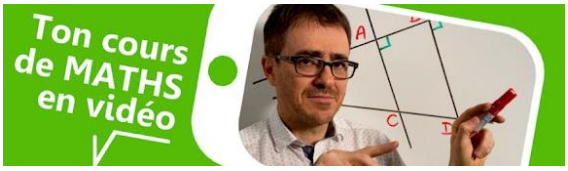

Exercice 1

5 min

Réduis, si possible, les expressions suivantes :

a. $5x\times 3x$ **b.** $8x-10x$ **c.** $-8x\times 7$ **d.** $-9x+4x$ **e.** $-7x\times 5\times 3x$ **f.** $-x+8x-10x$ **g.** $-2x\times(-7x)$ **i.** $-2x+7$

Exercice 2

10 min

Réduis si possible, les expressions suivantes :

$A=12-h\times 3\times h\times h$ $B=3\times k\times 5-2\times k$ $C=x+x+x+x+7$ $D=3\times m\times 4\times m$ $E=3m+2-8m^2+2m+7+m^2$

$F=8b^2-8-8b+2-2b-b^2$ $G=8\times\ell\times 2\times\ell-2\times\ell\times 3+\ell^2-1$ $H=-8y\times 2\times 4y\times(-6)$ $I=3\times(5x)^2$ $J=3\times 5x^2$

Exercice 3

15 min

Calcule chacune des expressions suivantes pour la valeur proposée.

a. $A=8x-1$ pour $x=-5$

b. $B=-6(4x+1)$ pour $x=3$

c. $C=(2x+3)(-5x+2)$ pour $x=-4$

d. $D=8x^2+2x-10$ pour $x=-1$

e. $E=-x^2+3x+4$ pour $x=-5$

f. $F=(2x-18)^2$ pour $x=4$

Entrainement en ligne

Parce que tu es en VACANCES... Scanne le QR-Code ou clique ici pour t'entraîner en t'amusant avec les applications de Christophe Auclair !

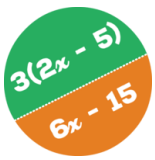

Domino Calcul littéral

V. Calcul littéral : développer

Développer avec la simple distributivité

$$k\times(a+b)=k\times a+k\times b$$

$A = 5\times(3x-8)$

$A = \boxed{15x-40}$

❶ $5\times 3x=15x$

❷ $5\times(-8)=-40$

$B = -2(7x-6)$

$B = \boxed{-14x+12}$

❶ $-2\times 7x=-14x$

❷ $-2\times(-6)=12$

Supprimer des parenthèses précédées d'un « – »

$C = 3x+2-(4x-5)$

$C = 3x+2-4x+5$

$C = \boxed{-x+7}$

❶ $-4x$

❷ $-(-5)=+5$

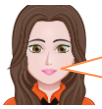

Cela revient à supprimer le « – » et les parenthèses et à prendre l'opposé des termes entre parenthèses.

Supprimer des parenthèses précédées d'un « + »

$D = 5x+4+(2x-8)$

$D = 5x+4+2x-8$

$D = \boxed{7x-4}$

❶ $+2x$

❷ $+(-8)=-8$

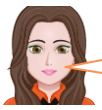

Cela revient à supprimer les parenthèses sans rien changer.

Développer avec la double distributivité

$$(a+b)\times(c+d)=a\times c+a\times d+b\times c+b\times d$$

$E = (x+2)(x-3)$

$E = x^2-3x+2x-6$

$E = \boxed{x^2-x-6}$

❶ $x\times x=x^2$

❷ $x\times(-3)=-3x$

❸ $2\times x=2x$

❹ $2\times(-3)=-6$

Développer une expression complexe

❶ $2x\times x=2x^2$ ❷ $2x\times(-8)=-16x$ ❸ $1\times x=x$ ❹ $1\times(-8)=-8$

$F = 4x-7-\boxed{(2x+1)(x-8)}$

$F = 4x-7-\left(2x^2-16x+x-8\right)$

$F = 4x-7-2x^2+16x-x+8$

$F = \boxed{-2x^2+19x+1}$

On développe une partie d'une expression donc on n'oublie pas les PARENTHESES.

Scanne le QR-code ou clique ici et accède à toutes les méthodes d'Yvan Monka en vidéo !

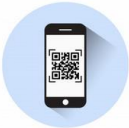

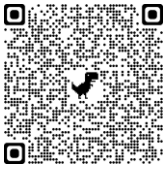

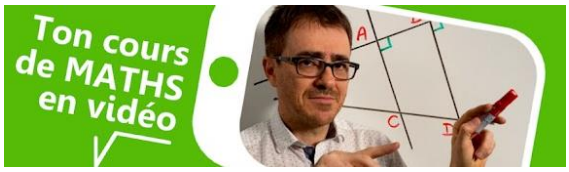

EXERCICE 1 *10 min*

Supprime les parenthèses puis réduire les expressions suivantes :

$A=3x^2-8x-(-3x^2+7x-10)$ $B=-5x^2-7+(5x^2-3x+3)$ $C=-4x^2+1-(9x^2+8x-8)$ $D=9x^2-4x+(-2x^2-5x+2)$

EXERCICE 2 *10 min*

Développe puis réduis les expressions suivantes :

$A=6x(5x+7)$ $B=4(-7x+3)$ $C=-2x(5x-4)$ $D=(2x+1)(4x+3)$ $E=(9x-2)(8x-1)$ $F=(-x+4)(2x-3)$ $G=(4x-2)^2$

EXERCICE 3 *30 min*

Développe puis réduis les expressions suivantes :

$A=3x-8-5(3x-8)$ $B=7x-9+7x(2x-4)$ $C=8x-9-(4x-2)(9x+5)$ $D=5x^2-10+(-2x+1)(2x-1)$

$E=9x-7-(3x-2)^2$ $F=(x-5)(2x+1)-8x(2x+1)$ $G=-5x^2-5x+(9x+1)^2$ $H=(4x-1)^2-(x-1)(x+1)$

VI. Calcul littéral : factoriser

Avec un facteur commun

$$k\times a + k\times b = k\times(a+b)$$

Méthode :

- Je souligne **le facteur commun**.
- J'isole le facteur commun et je recopie les termes restants **dans l'ordre entre parenthèses.**
- Je **réduis** les termes entre parenthèses (quand c'est possible).

$A = 6x^2 + 12x$
$A = 6\times x\times x + 6\times x\times 2$
$A = 6x\times(x+2)$

$B = (x-7)(x+9) - (x-7)(2x-2)$
$B = (x-7)\times[(x+9)-(2x-2)]$
$B = (x-7)\times[x+9-2x+2]$
$B = (x-7)\times(-x+11)$

$C = (2x+5)(x-1) + (2x+5)^2$
$C = (2x+5)(x-1) + (2x+5)(2x+5)$
$C = (2x+5)\times[(x-1)+(2x+5)]$
$C = (2x+5)\times[x-1+2x+5]$
$C = (2x+5)\times(3x+4)$

$D = (3x-5)(2x+6) - (3x-5)$
$D = (3x-5)(2x+6) - (3x-5)\times 1$
$D = (3x-5)\times[(2x+6)-1]$
$D = (3x-5)\times(2x+5)$

Avec l'identité remarquable $a^2 - b^2$

En 3eme, lorsqu'il **n'y a pas** de facteur commun, il faut chercher à reconnaître **l'identité remarquable** $a^2 - b^2$ pour pouvoir factoriser.

$$a^2 - b^2 = (a+b)\times(a-b)$$

$E = x^2 - 7^2$
Pas de facteur commun.
On reconnaît $a^2 - b^2$
avec $a = x$ *et* $b = 7$
$E = (x+7)\times(x-7)$

$F = 81 - x^2$
Pas de facteur commun.
$F = 9^2 - x^2$
On reconnaît $a^2 - b^2$
avec $a = 9$ *et* $b = x$
$F = (9+x)\times(9-x)$

$G = 25x^2 - 64$
Pas de facteur commun.
$G = (5x)^2 - 8^2$
On reconnaît $a^2 - b^2$
avec $a = 5x$ *et* $b = 8$
$G = (5x+8)\times(5x-8)$

$H = (x+3)^2 - (2x-4)^2$
Pas de facteur commun.
On reconnaît $a^2 - b^2$
avec $a = (x+3)$ *et* $b = (2x-4)$
$H = [(x+3)+(2x-4)]\times[(x+3)-(2x-4)]$
$H = [x+3+2x-4]\times[x+3-2x+4]$
$H = (3x-1)\times(-x+7)$

Scanne le QR-code ou clique ici et accède à toutes les méthodes d'Yvan Monka en vidéo !

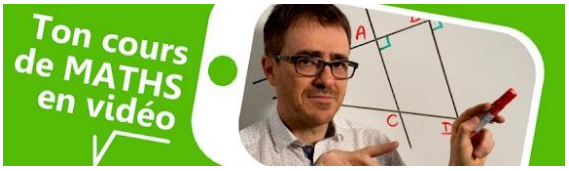

EXERCICE 1 *10 min*

Factorise les expressions suivantes à l'aide d'un facteur commun.

A $= 6x - 36$ **B** $= 12x^2 + 24$ **C** $= 4x^2 - 6x$ **D** $= 15x^2 + 18x$ **E** $= 2x - 4x^2$ **F** $= 27x^2 + 3$ **G** $= 6x - 6$

EXERCICE 2 *15 min*

Factorise les expressions suivantes à l'aide d'un facteur commun.

A $= (x-1)(5x+7) + (2x+7)(x-1)$ **B** $= 5x(x-8) - (3x-1)(x-8)$ **C** $= (2x-1)(4x-9) - (2x-1)^2$ **D** $= (5x+1) + (9x+2)(5x+1)$

EXERCICE 3 *15 min*

Factorise les expressions suivantes à l'aide de l'identité remarquable $a^2 - b^2$.

A $= x^2 - 4$ **B** $= 49 - 16x^2$ **C** $= (3x+6)^2 - (4x-2)^2$ **D** $= 100 - (9-2x)^2$

ENTRAINEMENT EN LIGNE

Parce que tu es en VACANCES... Scanne le QR-Code ou clique ici pour t'entraîner en t'amusant avec les applications de Christophe Auclair !

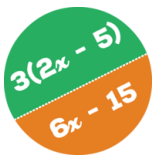

Domino Calcul littéral

VII. Résoudre une équation

Méthode générale

Résoudre une équation, **c'est trouver la ou les valeurs de « x »,** si elles existent. On regroupe tous les termes en « x » dans le membre de gauche et on regroupe tous les autres termes dans le membre de droite.

Type « $ax + b = c$ »

$3x - 5 = 1$ (+5)

$3x = 1 + 5$ (+5)

$3x = 6$ (: 3)

$x = \frac{6}{3}$ (: 3)

$\boxed{x = 2}$

- Elimination de « **–5** » avec l'opération contraire « **+ 5** ».
- On réduit
- Elimination de « **× 3** » avec l'opération contraire « **: 3** ».

Type « $ax + b = cx + d$ »

$5x - 7 = 8x + 14$ (–8x)

$5x - 7 - 8x = 14$ (–8x)

$-3x - 7 = 14$ (+7)

$-3x = 14 + 7$ (+7)

$-3x = 21$ (:(–3))

$x = \frac{21}{-3}$ (:(–3))

$\boxed{x = -7}$

- Il y a des « x » de chaque côté. On commence donc par éliminer « **+8x** » à droite avec l'opération contraire « **–8x** ».
- On réduit
- On élimine ensuite « **–7** » puis « **× (–3)** ».

Cas particulier : équation produit-nul

- Si un produit de facteurs est nul, alors un au moins de ses facteurs est nul.
- Si ▲ × ■ = 0, alors ▲ = 0 ou ■ = 0

$(4x+1)(x-3) = 0$

$4x + 1 = 0$ *ou* $x - 3 = 0$

$4x = 0 - 1$ *ou* $x = 0 + 3$

$4x = -1$ *ou* $x = 3$

$x = \frac{-1}{4}$

L'équation possède **2 solutions** :

$x = \frac{-1}{4}$ **et** $x = 3$.

Cas particulier : équation $x^2 = a$

- Si $a > 0$, l'équation $x^2 = a$ a **2 solutions** : $\sqrt{a}$ et $-\sqrt{a}$
- Si $a = 0$, l'équation $x^2 = 0$ a **1 solution** : **0**
- Si $a < 0$, l'équation $x^2 = a$ **n'a pas de solution réelle**.

$x^2 = 2$ L'équation a **deux solutions** : $\sqrt{2}$ et $-\sqrt{2}$

$x^2 = 0$ L'équation a **une solution** : 0

$x^2 = -9$ L'équation **n'a pas de solution réelle** car $-9 < 0$

Scanne le QR-code ou clique ici et accède à toutes les méthodes d'Yvan Monka en vidéo !

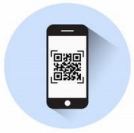

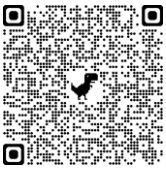

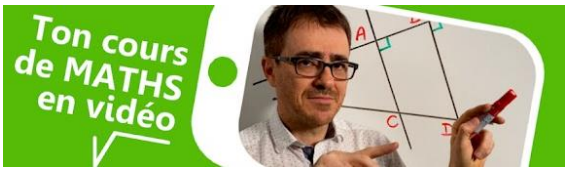

EXERCICE 1 *15 min*

Résous les équations suivantes :

a. $8x - 3 = 10$ **b.** $18 - 5x = -7$ **c.** $-12 + 2x = -36$ **d.** $-x + 30 = -70$ **e.** $90 = 69 - 7x$ **f.** $20 = 12 - x$

EXERCICE 2 *15 min*

Résous les équations suivantes :

a. $6x - 4 = 8x + 7$ **b.** $9 + 15x = 11x - 9$ **c.** $-14x - 7 = 20x + 3$ **d.** $6x - 12 = 17 + 5x$ **e.** $7x - 1 = -4x - 6$

EXERCICE 3 *15 min*

Résous, si possible, les équations suivantes :

a. $(5x-2)(8x-4) = 0$ **b.** $5x(27 - 9x) = 0$ **c.** $(8x-10)^2 = 0$ **d.** $x^2 = 7$ **e.** $x^2 = -5$ **f.** $(3-5x)(2x+8) = 0$

EXERCICE 4

Le labyrinthe

Trouve le chemin pour aller du départ à l'arrivée.

Tu peux passer d'une case à l'autre si elles ont la même solution.

-4x+4=4x	1	x+1=-4x	$\frac{-1}{4}$	-5x+3=3x	$\frac{-5}{2}$	4x-2=4	$\frac{-1}{2}$	-1x+4=-2x-2	$\frac{1}{4}$	x-1=-3x+2
1	$\frac{1}{2}$	$\frac{-1}{4}$	$\frac{-1}{3}$	1	-1	$\frac{-5}{3}$	$\frac{3}{2}$	$\frac{1}{3}$	$\frac{-2}{3}$	$\frac{-1}{4}$
-3x+4=3x+1	$\frac{-3}{2}$	-4x+2=2x+4	-3	x-4=4x+2	$\frac{-2}{5}$	2x+3=-1x-2	-4	3x-4=-2x+3	-7	3x+1=-3
-2	$\frac{7}{6}$	1	$\frac{-1}{3}$	0	-2	$\frac{-2}{5}$	$\frac{4}{3}$	$\frac{-7}{6}$	$\frac{7}{5}$	$\frac{2}{3}$
-5x=3x-4	4	-1x+1=3x-3	$\frac{-1}{2}$	-1x+4=-2x+4	$\frac{-5}{3}$	-1x=4x+2	$\frac{2}{5}$	-3x-2=3x+1	$\frac{2}{3}$	-2x-2=-5x-1
$\frac{2}{5}$	$\frac{1}{2}$	$\frac{-1}{2}$	$\frac{-1}{2}$	$\frac{5}{2}$	$\frac{8}{3}$	$\frac{1}{3}$	$\frac{1}{3}$	-2	-2	$\frac{1}{3}$
-2x-2=3x-4	-2	Arrivée	-3	-3x+1=-5x+4	-5	x+2=4x+2	$\frac{1}{6}$	2x+1=-2x+3	$\frac{-1}{4}$	x+3=4x
-1	$\frac{-2}{5}$	$\frac{4}{5}$	$\frac{3}{4}$	$\frac{-1}{2}$	$\frac{-7}{8}$	$\frac{1}{6}$	$\frac{1}{6}$	$\frac{-1}{4}$	1	1
x-4=3x-2	5	-3x-2=-2x-2	$\frac{-1}{4}$	3x+4=-4x	$\frac{4}{5}$	-1x+4=4x	-7	-3x+2=-4x-5	$\frac{-7}{6}$	-3x-4=3x+3
$\frac{6}{5}$	$\frac{-1}{2}$	1	$\frac{-1}{4}$	$\frac{4}{3}$	$\frac{-4}{7}$	$\frac{4}{3}$	1	$\frac{3}{8}$	$\frac{1}{3}$	$\frac{-1}{6}$
x-2=-4x+4	-3	-3x+1=-2x+4	5	-1x-1=-2x+4	0	4x-3=-1x-3	-7	4x=-4x-5	1	-2x-1=3x

ENTRAINEMENT EN LIGNE

Parce que tu es en VACANCES…
Scanne le QR-Code ou clique ici pour t'entraîner en t'amusant avec les applications de Christophe Auclair!

The Equation Game

VIII. Arithmétique

Multiple / diviseur

a, b et q sont des nombres ENTIERS ($b \neq 0$).
Si $a = b \times q$, on peut dire que :

- a est un **multiple** de b.
- b est un **diviseur** de a.
- a est **divisible** par b.
- b **divise** a.

18 = 3 × 6

- **18** est un **multiple** de **3** et **6**.
- **3** et **6** sont des **diviseurs** de **18**.
- **18** est **divisible** par **3** et **6**.
- **3** et **6** **divisent** **18**.

Critères de divisibilité

2	Le chiffre des unités est 0, 2, 4, 6 ou 8.	3 246
5	Le chiffre des unités est 0 ou 5.	4 285
10	Le chiffre des unités est 0.	2 450
4	Le nombre formé par les deux derniers chiffres doit être divisible par 4.	5 716
3	La somme des chiffres est divisible par 3.	3 135 3+1+3+5 = 12
9	La somme des chiffres est divisible par 9.	9 477 9+4+7+7 = 27

Nombre premier

Un nombre entier est dit **premier** s'il ne possède que **deux** diviseurs : **1 et lui-même**.

Liste des nombres premiers inférieurs à 100												
2	3	5	7	11	13	17	19	23	29	31	37	41
43	47	53	59	61	67	71	73	79	83	89	97	

- 11 ne possède que deux diviseurs (1 et 11) donc **11 est un nombre premier**.
- 4325 est divisible par 5 puisqu'il se termine par 5. 4325 possède au moins 3 diviseurs (1, 4325 et 5) donc 4 325 **n'est pas un nombre premier.**

Décomposition en produit de facteurs premiers

Méthode : On divise au fur et à mesure par les nombres premiers compatibles (du plus petit au plus grand) jusqu'à obtenir un quotient égal à 1.

Décomposition de 120 en produit de facteurs premiers :

120	2 ← 1er nombre premier compatible
60	2
30	2
15	3
5	5
1	

Fin

$120 = 2 \times 2 \times 2 \times 3 \times 5 = 2^3 \times 3 \times 5$

Scanne le QR-code ou clique ici et accède à toutes les méthodes d'Yvan Monka en vidéo !

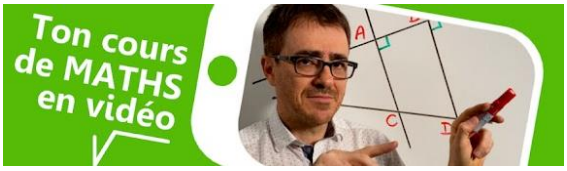

EXERCICE 1

5 min

Parmi les nombres : 12 ; 30 ; 27 ; 246 ; 325 ; 4 238 et 6 139, indique ceux qui sont divisibles :

a. par 2 b. par 3 c. par 5 d. par 9

EXERCICE 2

15 min

Décompose chacun des nombres suivants en produit de facteurs premiers.

a. 210 b. 442 c. 180 d. 507

EXERCICE 3

15 min

1. 900 et 750 en produit de facteurs premiers.
2. Simplifie la fraction $\frac{900}{750}$.

EXERCICE 4

15 min

1. Décompose 819 et 2 205 en produits de facteurs premiers.
2. Calcule $\frac{162}{2205} \times \frac{725}{819}$.

ENTRAINEMENT EN LIGNE

Parce que tu es en VACANCES... Scanne le QR-Code ou clique ici pour t'entraîner en t'amusant avec les applications de Christophe Auclair !

Organisation et gestion de données, fonctions

I. Proportionnalité

Calculer un coefficient multiplicateur

$$\text{Coefficient multiplicateur} = \frac{\text{Valeur d'arrivée}}{\text{Valeur de départ}}$$

Volume de peinture (L)	2,5
Surface peinte (m²)	30

× ?

$? = \frac{30}{2,5} = 12$

Nombre de billes	21
Masse du sac de billes (kg)	7,5

× ?

$? = \frac{21}{7,5} = 2,8$

× ?

Capacité (Mo)	400	600
Prix (€)	5	7,5

$? = \frac{600}{400} = 1,5$

Calculer une 4eme proportionnelle

La quantité d'essence utilisée est proportionnelle à la distance parcourue. Combien de kilomètres pourra-t-on effectuer avec 34,23 L d'essence ?

Distance parcourue (km)	200	?
Essence consommée (L)	14	34,23

$? = \frac{200 \times 34,23}{14} = 489$ km

Un transporteur propose les tarifs suivants proportionnels à la distance parcourue. Combien couterait un déplacement de 282 km ?

Distance (km)	150	282
Prix (€)	125,40	?

$? = \frac{282 \times 125,4}{150} = 235,752$ €

Montrer que deux grandeurs sont proportionnelles

- **Par le calcul**

On calcule tous les quotients et on vérifie qu'ils sont égaux.

Dans ce cas, on passera donc d'une ligne à l'autre en multipliant par un même nombre.

Volume de jus d'orange (mL)	165	220	330
Valeur énergétique (kcal)	60	80	120

× ?

- $\frac{165}{60} = 2,75$ • $\frac{220}{80} = 2,75$ • $\frac{330}{120} = 2,75$

La valeur énergétique **est proportionnelle** au volume de jus d'orange.

- **Graphiquement**

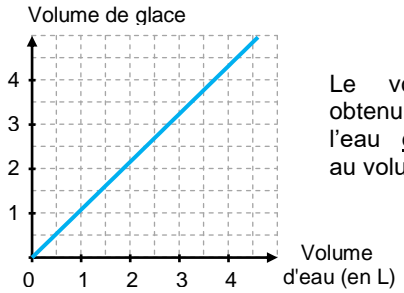

Deux grandeurs proportionnelles sont représentées par des points alignés sur une droite qui passe par l'origine du repère.

Le volume de glace obtenu en faisant geler de l'eau **est proportionnel** au volume d'eau utilisé.

Scanne le QR-code ou clique ici et accède à toutes les méthodes d'Yvan Monka en vidéo !

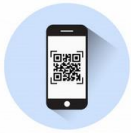

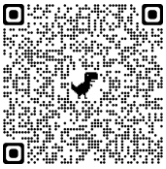

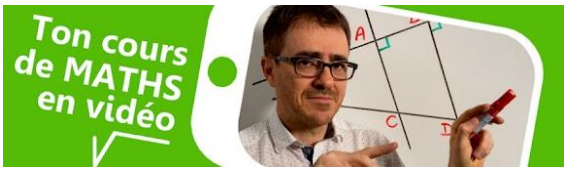

EXERCICE 1 *5 min*

Une boite de 50 punaises coûte 3,25 €. Une autre boite contenant 20 punaises coûte 1,30 €. Le prix est-il proportionnel au nombre de punaises ?

EXERCICE 2 *10 min*

1. Paul achète 15 m de tissu pour 20,25 €. Combien coûtent 6 m de ce même tissu ?
2. Le pain complet est au prix de 4,20 €/kg. Combien coute un pain complet de 600 g ?
3. La masse volumique du plomb est de 11,35 g/cm^3. Combien pèse un cube de plomb d'arête 10 cm ?

EXERCICE 3

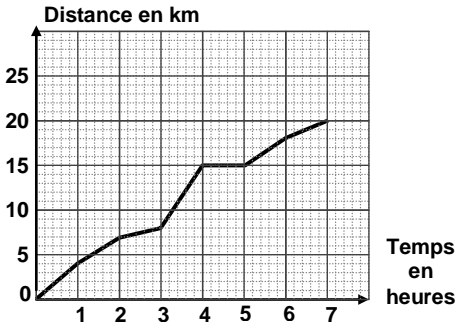

5 min

1. Le graphique ci-contre donne la distance parcourue en km lors d'une randonnée en fonction du temps en heures. Ce graphique traduit-il une situation de proportionnalité ? Justifie.
2. On utilisera le graphique pour répondre directement aux questions suivantes.
   a. Quelle est la durée totale de cette randonnée ?
   b. Quelle distance cette famille a-t-elle parcourue au total ?
   c. Quelle est la distance parcourue au bout de 6 h de marche ?
   d. Au bout de combien de temps ont-ils parcouru les 8 premiers kilomètres ?
3. Que s'est-il passé entre la 4ème et la 5ème heure de randonnée ?

II. Proportions et pourcentages

Vocabulaire

Sur 25 élèves, il y a 14 filles.

- Le **nombre** de filles est **14** .
- La **proportion** de filles est $\frac{14}{25}$.
- Le **pourcentage** de filles est $\frac{14}{25} = 0{,}56 =$ **56 %**

Proportion	0	1 quart	La moitié	3 quarts	1
Pourcentage correspondant	0 %	25 %	50 %	75 %	100 %

Déterminer un pourcentage

Pour déterminer un pourcentage, on peut déterminer la **proportion** $\left(\frac{\text{Quantité}}{\text{Quantité totale}}\right)$, l'exprimer sous **forme décimale** puis l'exprimer en **pourcentage**.

- Il y a 36 hommes parmi 90 cadres. Quel est le pourcentage d'hommes ? $\frac{36}{90} = 0{,}4 =$ **40 %** .
- 210 élèves ont affirmé avoir accès à la 5G sur 1500 élèves interrogés. Quel est le pourcentage d'élèves ayant accès à la 5G ? $\frac{210}{1500} = 0{,}14 =$ **14 %**

Appliquer un pourcentage / Prendre une fraction d'une quantité

Pour calculer a **%** **d'une quantité,** on **multiplie** cette quantité par $\frac{a}{100}$.

- 8 % des élèves des 150 élèves de 3ème d'un collège déclare ne pas posséder de téléphone portable. Combien d'élèves cela représente-t-il ? $150 \times \frac{8}{100} =$ **12 élèves**

Pour calculer $\frac{a}{b}$ **d'une quantité,** on **multiplie** cette quantité par $\frac{a}{b}$. $(b \neq 0)$

- Les $\frac{2}{3}$ des 240 employés d'une entreprise sont en vacances. Combien de personnes cela représente-t-il ? $\frac{2}{3} \times 240 =$ **160 personnes**

Scanne le QR-code ou clique ici et accède à toutes les méthodes d'Yvan Monka en vidéo !

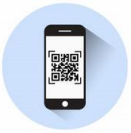

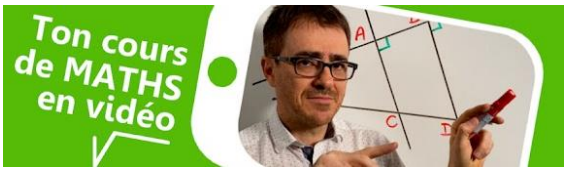

EXERCICE 1 *15 min*

1. Un cycliste fait un trajet de 45 km dont les deux tiers sont en montée. Quelle est la longueur de la montée ?
2. 20 % des 210 élèves interrogés déclarent avoir un forfait de téléphone bloqué. Combien d'élèves cela représente-t-il ?
3. Hugo a 43,20 € dans sa tirelire. Il décide d'en donner les $\frac{4}{9}$ à son petit frère Lukas et les $\frac{2}{3}$ du reste à sa grande sœur Marie. Quelle somme reste-t-il à Hugo ?
4. Dans une entreprise de 200 salariés, 35 % des employés sont des femmes. Parmi ces femmes, 10 % ne travaille pas le samedi. Combien de femmes dans cette entreprise ne travaillent pas le samedi ?

EXERCICE 2 *15 min*

Pendant une période de soldes, on a interrogé 7 200 personnes dans le cadre d'une étude marketing :

- 68 % des personnes de l'étude sont des femmes.
- 75 % des femmes ont effectué un achat dans un magasin
- 1152 hommes ont fait un achat.

1. Détermine le nombre de femmes et d'hommes de cette étude.
2. Combien de femmes ont effectué un achat parmi les 7 200 personnes de l'étude ?
3. Dans cette étude, quel est le pourcentage d'hommes ayant effectué un achat ?

EXERCICE 3 *15 min*

Le tableau ci-contre présente la répartition des élèves dans un lycée de province.

	Garçons	Filles	Total
Motorisés			350
Non motorisés		380	
Total	400		1 000

1. Compléter le tableau.
2. Dans ce lycée, quel est le pourcentage : **a.** de garçons ? **b.** de filles motorisées ?
3. Dans ce lycée, quelle est la proportion : **a.** d'élèves motorisés ? **b.** de garçons non motorisés ?

III. Notion de fonction

Vocabulaire / Notations

Antécédents → Fonction f → Images

Antécédents	Images
-3	6
2	1
x	$f(x)$

- 6 **est l'image** de -3 par la fonction f.
- -3 **est l'antécédent** de 6 par la fonction f.
- 1 **a pour antécédent** 2 par la fonction f.
- -3 **a pour image** 6 par la fonction f.

Antécédent → $f(8)=13{,}8$ ← Image

Antécédent → $f:-5 \mapsto -7$ ← Image

Représentation graphique

x	-3	0	2
$f(x)$	6	-3	1

← Antécédents

← Images

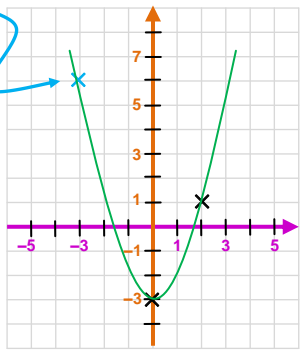

On place le point de coordonnées (-3 ; 6)

Calculer une image avec l'expression

Méthode : On remplace x par sa valeur dans l'expression de la fonction.

- $f(x)=-5x-10$.

L'image de 3 est $f(3)=-5\times 3-10$
$=-15-10$
$=-25$

- $f(x)=2x^2-x+2$.

L'image de -5 est $f(-5)=2\times(-5)^2-(-5)+2$
$=2\times 25+5+2$
$=57$

Scanne le QR-code ou clique ici et accède à toutes les méthodes d'Yvan Monka en vidéo !

Lire graphiquement une image ou des antécédents

Méthode :

- Pour déterminer **l'image** d'un nombre x, on place x sur l'axe des **antécédents** et on lit sur l'axe des images l'ordonnée du point de la courbe correspondant.
- Pour déterminer **l'antécédent** d'un nombre y, on place y sur l'axe des **images** et on lit sur l'axe des antécédents le(s) abscisse(s) de(s) point(s) de la courbe correspondant(s).

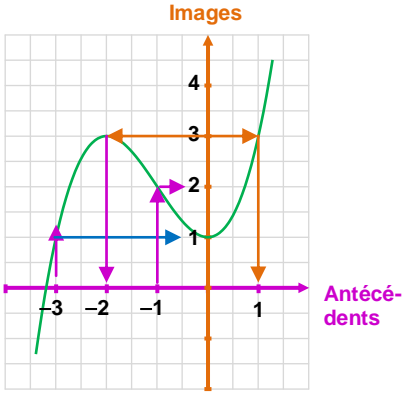

- L'image de -3 par la fonction f est 1.
- $f(-1)=2$
- Le(s) antécédent(s) de 3 : -2 et 1.
- $f(0)=1$

EXERCICE 1 — 5 min

Traduis les phrases suivantes par une égalité de la forme $g(...)=...$.

a. L'antécédent de 8 par la fonction g **est** 5. **b.** L'image de -4 par la fonction g **est** 10. **c.** 7 **a pour** image 0 par la fonction g.

d. L'image de 0 par la fonction g **est** -11. **e.** 5 **a pour** antécédent -2 par la fonction g **f.** 4 **est** l'image de 1 par la fonction g.

g. 9 **est** l'antécédent de 5 par la fonction g. **h.** -1 **a pour** image 20 par la fonction g **i.** 9 **a pour** antécédent 3 par la fonction g.

EXERCICE 2

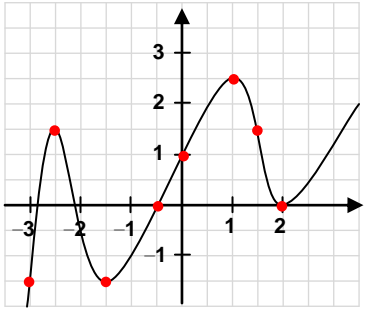

— 10 min

Par lecture graphique, donne :

a. L'image de 1 par la fonction f.

b. Le(s) antécédent(s) de 2,5 par la fonction f.

c. $f(-0{,}5)$. **d.** $f(1{,}5)$.

e. L'image de 1,5 par la fonction f.

f. Une valeur de x telle que $f(x)=-1{,}5$.

g. L'image de 0 par la fonction f.

h. Un antécédent de 0 par la fonction f.

EXERCICE 3 — 15 min

La fonction g est définie par $g(x)=5-x^2$ pour des valeurs de x comprises entre -3 et 3.

1. Calcule $g(2)$.
2. Calcule l'image de -1.
3. Complète le tableau ci-dessous.

x	-3	-2	-1	0	1	2	3
$f(x)$							

4. Trace la courbe représentative de la fonction g dans un repère.

EXERCICE 4 — 5 min

Soit h la fonction définie par $h(x)=\dfrac{x+6}{x-2}$.

1. Calcule $h(4)$.
2. Explique pourquoi le nombre 5 ne possède pas d'image par la fonction h.

IV. Fonctions affines, linéaires et constantes

Fonctions affines

Coefficient directeur — Ordonnée à l'origine (image de 0)

Forme générale : $ax+b$

- Si $b=0$, on dit que la fonction est **linéaire**.
- Si $a=0$, on dit que la fonction est **constante**.

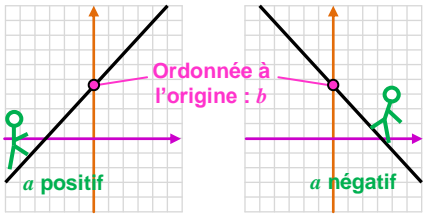

La représentation graphique d'une fonction affine est **une droite**.

Fonctions linéaires

Coefficient directeur

Forme générale : ax

C'est une fonction affine particulière avec $b=0$.

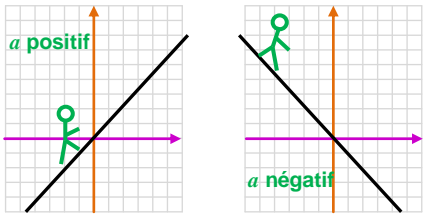

La représentation graphique d'une fonction linéaire est **une droite passant par l'origine du repère**.

Fonctions constantes

Ordonnée à l'origine (image de 0)

Forme générale : b

C'est une fonction affine particulière avec $a=0$.

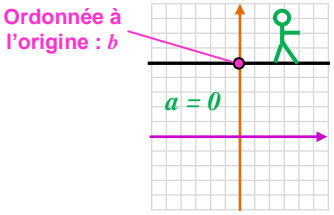

La représentation graphique d'une fonction constante est **une droite horizontale**.

Déterminer un antécédent par le calcul avec une fonction affine

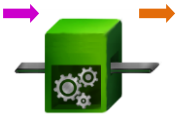

Antécédents → → **Images**

x → $f(x)$

? → △

Méthode : Pour trouver l'antécédent de △ par la fonction f, on résout l'équation $f(x)=$ △.

- On considère la fonction f définie par $f(x)=-2{,}5x-7$. Déterminer l'antécédent de **9**.

$f(x)=9$
$-2{,}5x-7=9$
$-2{,}5x=9+7$

$-2{,}5x=16$
$x=\dfrac{16}{-2{,}5}=6{,}4$

L'antécédent de **9** est **6,4**.

Scanne le QR-code ou clique ici et accède à toutes les méthodes d'Yvan Monka en vidéo !

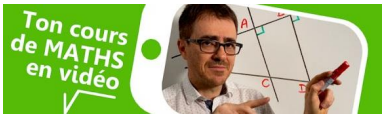

EXERCICE 1 — 10 min

Les fonctions suivantes sont-elles des fonctions affines ? Si oui, donne les valeurs des coefficients a et b.

- $f(x)=-3x+5$
- $g(x)=2x-1$
- $h(x)=10-5x$
- $i(x)=\dfrac{x}{5}-8$
- $j(x)=5x^2+7$
- $k(x)=5(3x-1)+10$
- $m(x)=\dfrac{8}{x}-1$
- $\ell(x)=9$
- $p(x)=\dfrac{7x}{2}-6$
- $p(x)=-7-x$
- $v(x)=-8x+12x-x$
- $s(x)=x+3$
- $w(x)=\dfrac{1}{2x+3}$

EXERCICE 2

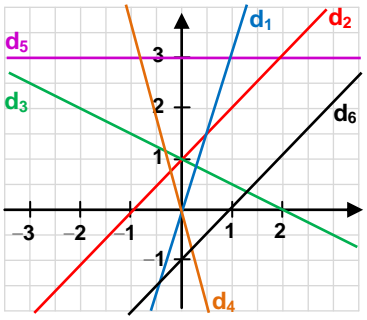

— 10 min

Associe chaque fonction à sa représentation graphique.

- $f(x)=x+1$
- $t(x)=-4x$
- $g(x)=x-1$
- $s(x)=3x$
- $k(x)=3$
- $m(x)=-0{,}5x+1$

EXERCICE 3 — 15 min

La fonction h est définie par $h(x)=-2x+3$.

1. Calcule $h(-5)$.
2. Calcule l'image de 4.
3. Détermine l'antécédent de 1,72 par la fonction h.
4. Dans un repère, représente graphiquement la fonction h.

EXERCICE 4 — 10 min

On considère les trois fonctions suivantes :

- $f(x)=3x$
- $g(x)=3x-2$
- $h(x)=-2$

Dans un repère, représente graphiquement ces trois fonctions.

EXERCICE 5 — 10 min

On considère deux fonctions f et g définies par $f(x)=-8x$ et $g(x)=-6x+4$.

On utilise un tableur pour calculer des images par f et g.

	A	B	C	D	E	F
1	x	−3	0	2	1	
2	$f(x)=-8x$	24	0	−16	−1	−24
3	$g(x)=-6x+4$	22	4	−8	−5	−14

1. Quelle formule peut-on saisir dans la cellule B2 avant de la recopier vers la droite ?
2. Le contenu de la cellule E1 a été effacé. Peux-tu le retrouver?
3. On fabrique une nouvelle fonction h définie par $h(x)=f(x)\times g(x)$. La fonction h est-elle une fonction affine ?

V. Statistiques

Moyenne

Méthode :

- On additionne toutes les valeurs de la série statistique.
- On divise par l'effectif total.

- **Notes d'un élève de 4ème en maths :**

8 ; 12 ; 12 ; 12 ; 14 ; 15 ; 16 ; 16

$$\text{Moyenne} = \frac{8+12\times3+14+15+16\times2}{8} = 13{,}125$$

- **Ages des élèves d'un club de sport :**

Age (en année)	12	13	14	15	16
Effectif	2	6	9	5	3

$$\text{Moyenne} = \frac{12\times2+13\times6+14\times9+15\times5+16\times3}{25}$$

$$= 14{,}04$$

Médiane

La **médiane** d'une série **ordonnée (valeurs classées par ordre CROISSANT)** est une valeur qui partage cette série en deux séries de même effectif.

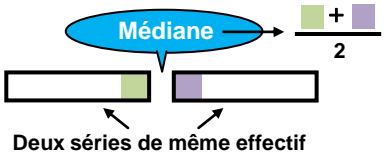

- **1er cas : Effectif total pair**

Notes d'un élève de 4eme en maths :

8 ; 12 ; 12 ; 12 ; 14 ; 15 ; 16 ; 16

Effectif total : 2 = 8 : 2 = 4

→ 2 paquets de 4

8 ; 12 ; 12 ; 12 | 14 ; 15 ; 16 ; 16

La **médiane** est $\frac{12+14}{2} = 13$.

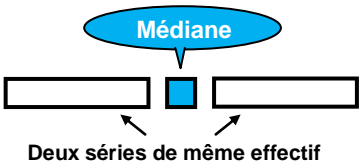

- **2ème cas : Effectif total impair**

Notes d'un élève de 4eme en maths :

8 ; 12 ; 12 ; 14 ;15 ; 16 ; 16

Effectif total : 2 = 7 : 2 = 3,5

→ 2 paquets de 3

8 ; 12 ; 12 ; 14 ; 15 ; 16 ; 16

La **médiane** est 14.

Etendue

Etendue = Valeur maximale – Valeur minimale

- **Notes d'un élève de 4ème en maths :**

8 ; 12 ; 12 ; 14 ; 15 ; 16 ; 16

Etendue $= 16 - 7 = 9$

Diagrammes

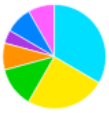

L'angle de chaque secteur est proportionnel à l'effectif correspondant.

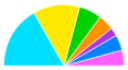

Circulaire :
La somme des mesures des angles est 360°.

Semi-circulaire :
La somme des mesures des angles est 180°.

Scanne le QR-code ou clique ici et accède à toutes les méthodes d'Yvan Monka en vidéo !

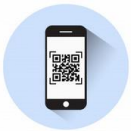

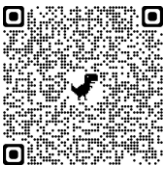

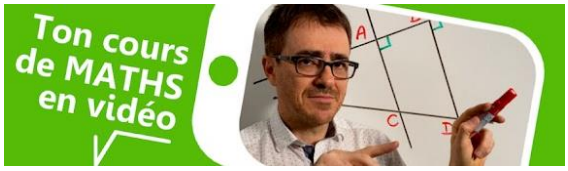

EXERCICE 1 — 15 min

On a demandé aux élèves d'une classe le nombre d'applications qu'ils ont utilisées au cours d'une journée. Les réponses sont consignées dans le tableau ci-dessous.

Nombre d'applications	0	1	2	3	4	5
Nombre d'élèves	6	5	3	3	2	3

1. Calcule le nombre moyen d'applications utilisées.
2. Calcule le nombre médian d'applications utilisées.
3. Calcule l'étendue de cette série statistique.

EXERCICE 2 — 15 min

Voici les températures moyennes mensuelles de l'eau de mer à Majorque pour l'année 2015 :

Mois	J	F	M	A	M	J	J	A	S	O	N	D
T (en °C)	14	13	14	15	17	21	24	25	24	21	18	15

1. Calcule la moyenne de cette série.
2. Calcule la médiane de cette série.
3. Calcule l'étendue de cette série.

EXERCICE 3

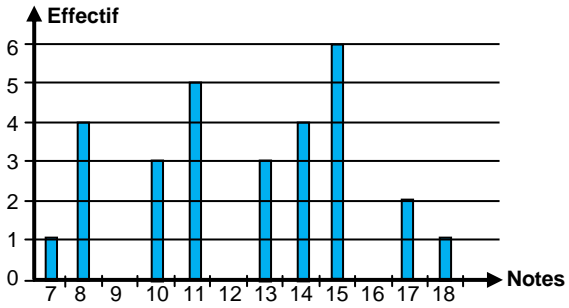

— 15 min

Le diagramme en bâtons ci-contre représente la répartition des notes des élèves d'une classe de 3e lors d'un devoir de mathématiques.

1. Calcule la note moyenne obtenue à ce devoir.
2. Calcule la note médiane obtenue à ce devoir.
3. Calcule l'étendue de cette série statistique.

VI. Probabilités

Vocabulaire

- Une **expérience aléatoire** est une expérience dans laquelle le résultat est le fruit du hasard.

Lancer un dé non truqué est une expérience aléatoire.

- Les résultats possibles d'une expérience aléatoire sont appelés **issues**.

Les issues de cette expérience sont : **1, 2, 3, 4, 5, 6**.

- Un **évènement** est constitué de zéro, une ou plusieurs issues. Selon le résultat de l'expérience, il peut-être réalisé ou non .

P : « ***Obtenir un nombre pair*** » est un évènement constitué des issues **2, 4 et 6.**

M : « ***Obtenir 7*** » est un évènement **impossible** à réaliser.

Probabilité d'un évènement

Un évènement a plus ou moins de chances de se réaliser. **Modéliser une expérience aléatoire** avec les probabilités va permettre de **quantifier** cette chance qu'a une issue (ou un évènement) de se réaliser. Une **probabilité** sera donc **un nombre compris entre 0 et 1** qui pourra s'interpréter comme la « **proportion de chances** » de réaliser cet évènement lors d'une expérience aléatoire.

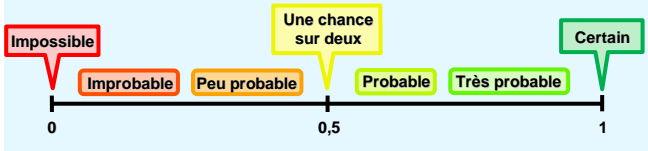

- I : « ***Obtenir un nombre impair*** »

3 faces portent un numéro impair sur **6 faces au total.**

Il y a donc **3** **chances** sur **6** d'obtenir une face impaire.

La probabilité de l'évènement I est donc P(I) = $\frac{3}{6} = \frac{1}{2}$.

Expérience aléatoire à deux épreuves / Tableau à double entrée

Méthode : Pour étudier une expérience aléatoire à deux épreuves, on utilise un tableau **à double entrée.**

- **1ère ligne** → issues possibles de la **1ère expérience**.
- **1ère colonne** → issues possibles de la **2de expérience**.
- On complète ensuite toutes les autres cases du tableau représentant les différentes possibilités de l'expérience à deux épreuves.

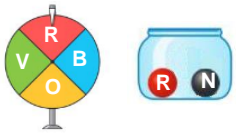

On fait tourner une fois une roue et on note la couleur obtenue. On tire ensuite une boule dans l'urne ci-contre et on note sa couleur.

		Urne	
		R	N
Roue	R	(R ; R)	(R ; N)
	V	(V ; R)	(V ; N)
	O	(O ; R)	(O ; N)
	B	(B ; R)	(B ; N)

B : « *obtenir au moins une fois la couleur rouge* » $P(B) = \frac{5}{8}$

Scanne le QR-code ou clique ici et accède à toutes les méthodes d'Yvan Monka en vidéo !

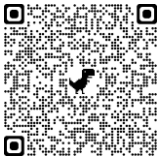

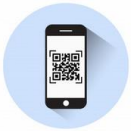

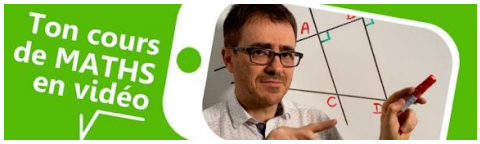

Exercice 1 — 5 min

On tire une carte dans un jeu ordinaire de 52 cartes.

1. Donne les probabilités de chacun des événements suivants :
- "Obtenir un carreau." • "Obtenir un valet." • "Obtenir un valet de carreau."

2. On ajoute deux jokers à ce jeu. Les probabilités précédentes vont-elles augmenter si un joker peut remplacer une des cartes souhaitées ?

Exercice 2 — 5 min

Une urne contient des boules indiscernables au toucher :
- cinq blanches, numérotées de 1 à 5 ;
- huit noires, numérotées de 1 à 8 ;
- dix grises, numérotées de 1 à 10.

On tire une boule au hasard. Quelle est la probabilité de l'événement :
1. "Tirer une boule blanche" ?
2. "Tirer une boule noire" ?
3. "Tirer une boule qui porte le numéro 4" ?
4. "Tirer une boule qui porte le numéro 9" ?

Exercice 3

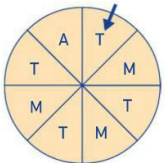

— 10 min

On fait tourner cette roue et on regarde la lettre désignée par la flèche.

1. Léa affirme qu'on a 1 chance sur 2 d'obtenir la lettre T. A-t-elle raison ?
2. On note M l'événement : « Obtenir la lettre M ». Calcule P(M).
3. On note $\overline{M}$ l'événement contraire de M. Calcule P($\overline{M}$).

Entrainement en ligne

Scanne le QR-Code pour t'entraîner en t'amusant avec les applications de Christophe Auclair !

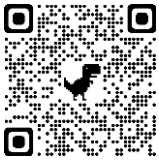

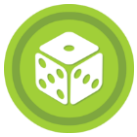

Exercice 4 — 10 min

Une urne contient 3 boules numérotées 1, 2 et 3.

On tire une première boule au hasard, on note son numéro puis on la remet dans l'urne.

On tire une seconde boule et on note son numéro.

1. Réalise un tableau à double entrée représentant cette expérience aléatoire à 2 épreuves.
2. Quelle est la probabilité d'obtenir deux numéros dont la somme est supérieure ou égale à 4 ?

Espace et géométrie

I. L'égalité de Pythagore

Egalité de Pythagore

Dans le triangle ABC rectangle en A, on a : **$BC^2 = AB^2 + AC^2$.**

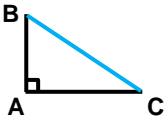

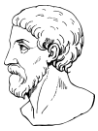

Né aux environs de 580 av. J.-C. à Samos, on établit sa mort vers 495 av. J.-C.

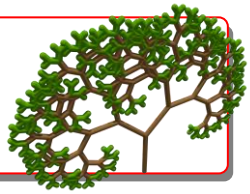

Calculer la longueur d'un côté de l'angle droit

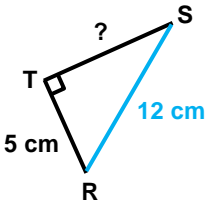

- **On sait que** le triangle RST est rectangle en T.
- **D'après** l'égalité de Pythagore,
- **on conclut que :**

$RS^2 = RT^2 + ST^2$

$12^2 = 5^2 + ST^2$

$144 = 25 + ST^2$

$ST^2 = 144 - 25$

$ST^2 = 119$

$ST = \sqrt{119} \approx$ 10,9 cm

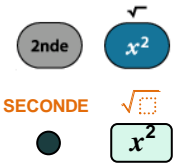

Calculer la longueur de l'hypoténuse

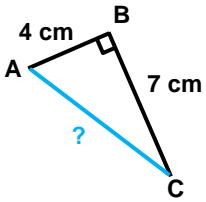

- **On sait que** le triangle ABC est rectangle en B.
- **D'après** l'égalité de Pythagore,
- **on conclut que :**

$AC^2 = AB^2 + BC^2$

$AC^2 = 4^2 + 7^2$

$AC^2 = 16 + 49$

$AC^2 = 65$

$AC = \sqrt{65} \approx$ 8,1 cm

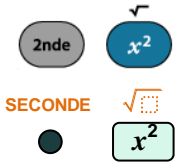

Montrer qu'un triangle est rectangle

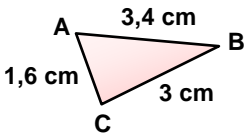

[AB] est le plus grand côté.

- $AB^2 = 3,4^2 =$ 11,56
- $BC^2 + AC^2$

$= 3^2 + 1,6^2$

$= 9 + 2,56$

$=$ 11,56

On calcule **SEPAREMENT** AB^2 et $BC^2 + AC^2$

- **On constate que :** $AB^2 = BC^2 + AC^2$.

L'égalité de Pythagore est vérifiée.

On conclut que le triangle ABC est rectangle en C.

Montrer qu'un triangle n'est pas rectangle

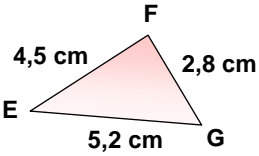

[EG] est le plus grand côté.

- $EG^2 = 5,2^2 =$ 27,04
- $FG^2 + EF^2$

$= 2,8^2 + 4,5^2$

$= 7,84 + 20,25$

$=$ 28,09

On calcule **SEPAREMENT** EG^2 et $FG^2 + EF^2$

- **On constate que :** $EG^2 \neq EF^2 + FG^2$.

L'égalité de Pythagore n'est pas vérifiée.

On conclut que le triangle EFG n'est pas rectangle.

Scanne le QR-code ou clique ici et accède à toutes les méthodes d'Yvan Monka en vidéo !

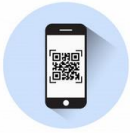

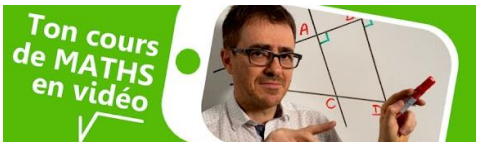

EXERCICE 1 — 15 min

1. Le triangle MNP est rectangle en M avec MN = 5,2 m et MP = 4,8 m. Calcule la valeur de NP arrondie au dixième.
2. Calcule RT dans le triangle RST, rectangle en T tel que : ST = 60 mm et RS = 10,9 cm.
3.

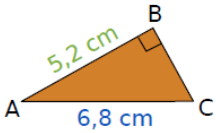

Calcule BC.

EXERCICE 2

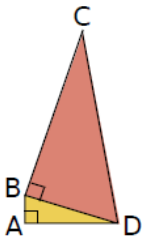

— 15 min

Sur la figure ci-contre :

AB = 1,5 cm ; AD = 6 cm et BC = 12 cm.

1. Calcule la valeur arrondie au mm de BD.
2. Calcule la valeur exacte de DC.

EXERCICE 3 — 10 min

Dans chacun des cas ci-dessous, indique si le triangle est rectangle.

1. EF = 4,5 cm ; FG = 6 cm ; EG = 7,5 cm.
2. EF = 3,6 cm ; FG = 6 cm ; EG = 7 cm.

EXERCICE 4

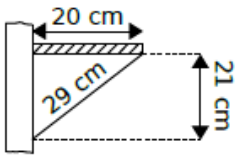

— 10 min

Pour vérifier s'il a bien posé une étagère de 20 cm de profondeur sur un mur parfaitement vertical, M. Brico a pris les mesures marquées sur le schéma ci-contre. Son étagère est-elle parfaitement horizontale ?

II. *Translation*

Définition

Transformer une figure par translation, c'est **la faire glisser sans la tourner**.

Ce glissement se définit par :

- Une direction
- Un sens
- Une longueur.

On peut schématiser ce glissement par des flèches (appelées **vecteurs**).

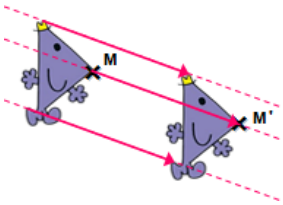

Translation qui transforme M en M' / de vecteur $\overrightarrow{MM'}$

Construction sur quadrillage

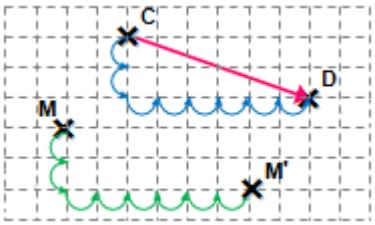

Construction du point M', image de M par la translation de vecteur $\overrightarrow{CD}$

- On observe le déplacement horizontal et le déplacement vertical permettant d'aller de C à D.
- A partir du point M, on reproduit exactement les mêmes déplacements pour placer le point M'.

Construction aux instruments

Construction du point M', image de M par la translation de vecteur $\overrightarrow{CD}$

A l'équerre et au compas

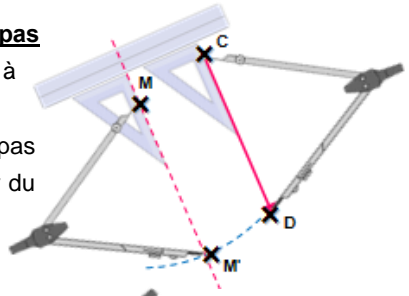

- On trace la parallèle à (CD) passant par M.

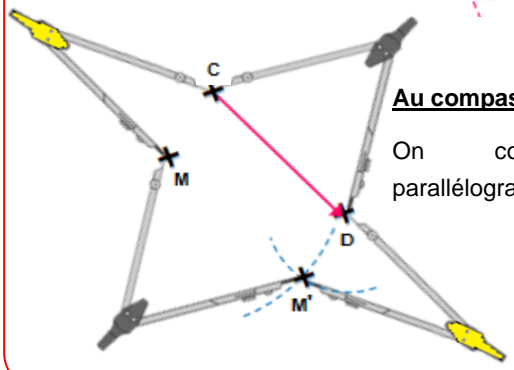

- On reporte au compas la longueur CD à partir du point M.

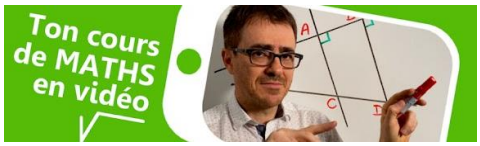

Au compas uniquement

On construit le parallélogramme CDM'M.

Scanne le QR-code ou clique ici et accède à toutes les méthodes d'Yvan Monka en vidéo !

EXERCICE 1

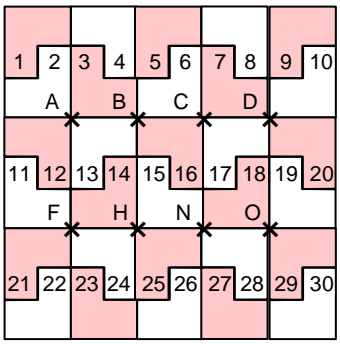

— *15 min*

Le pavage ci-contre est réalisé avec 30 pièces identiques dont la forme est : .

1. Dans la translation qui transforme A en H :
   - quelle est l'image de la pièce n°13 ?
   - quelle est l'image de la pièce n°6 ?
   - quelle est l'image de la pièce n°15 ?
   - quelle est l'image de la pièce n°1 ?
2. Dans la translation qui transforme H en A :
   - quelle est l'image de la pièce n°25 ?
   - quelle est l'image de la pièce n°18 ?
   - quelle est l'image de la pièce n°23 ?
   - quelle est l'image de la pièce n°20 ?
3. Quelle remarque peux-tu faire au sujet de ces deux translations ?
4. Dans la translation qui transforme C en F :
   - quelle est l'image du point D ?
   - Place le point P, image de N.
   - Place le point E qui a pour image N.
   - Trace les quadrilatères CDHF et CENF. Quelle est leur nature ?

EXERCICE 2 — *20 min*

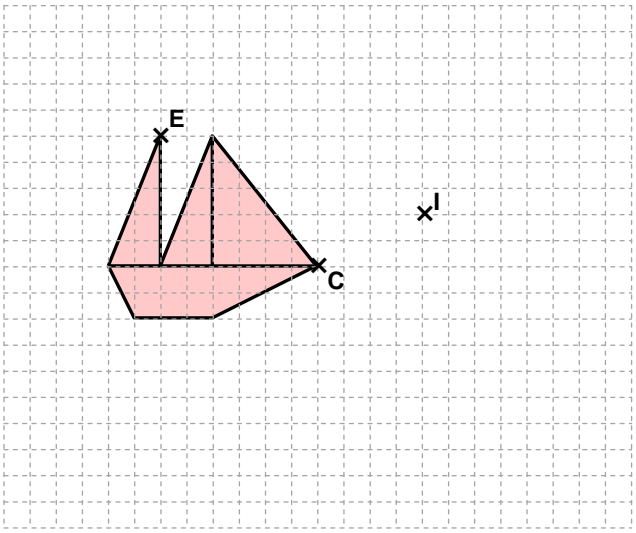

1. Trace en rouge l'image du bateau par la translation qui transforme C en I.
2. Trace en vert l'image du bateau par la translation qui transforme E en C.

EXERCICE 3 — *10 min*

Soit ABDC un parallélogramme.

1. Construis le point E, image du point B par la translation qui transforme C en D.
2. Que peux-tu dire du point B ?

ENTRAINEMENT EN LIGNE

Scanne le QR-Code ou clique ici pour t'entraîner en t'amusant avec les applications de Christophe Auclair !

III. Trigonométrie

Vocabulaire

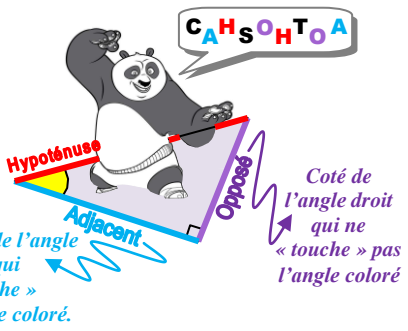

Formules

C A H

Cosinus → $\frac{\text{Adjacent}}{\text{Hypoténuse}}$

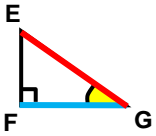

$\cos EGF = \frac{FG}{EG}$

S O H

Sinus → $\frac{\text{Opposé}}{\text{Hypoténuse}}$

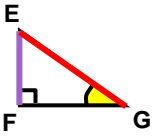

$\sin EGF = \frac{EF}{EG}$

T O A

Tangente → $\frac{\text{Opposé}}{\text{Adjacent}}$

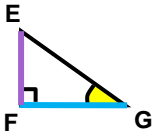

$\tan EGF = \frac{EF}{FG}$

Calcul d'une longueur

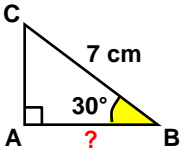

Dans le triangle ABC rectangle en A :

$\cos ABC = \frac{AB}{BC}$

$\cos(30°) = \frac{AB}{7}$

$\frac{\cos(30°)}{1} = \frac{AB}{7}$

$AB = \frac{7 \times \cos(30°)}{1}$

$AB \approx 6{,}1$ cm

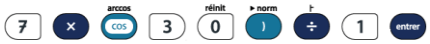

Calcul de la mesure d'un angle

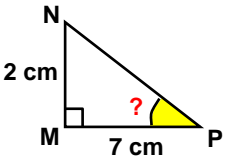

Dans le triangle MNP rectangle en M :

$\tan MPN = \frac{NM}{PM}$

$\tan MPN = \frac{2}{7}$

Avec la calculatrice, on obtient :

$MPN \approx 16°$

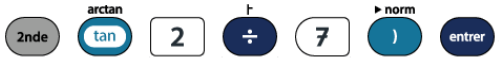

Scanne le QR-code ou clique ici et accède à toutes les méthodes d'Yvan Monka en vidéo !

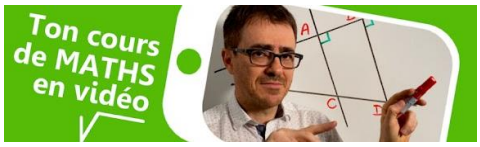

Exercice 1

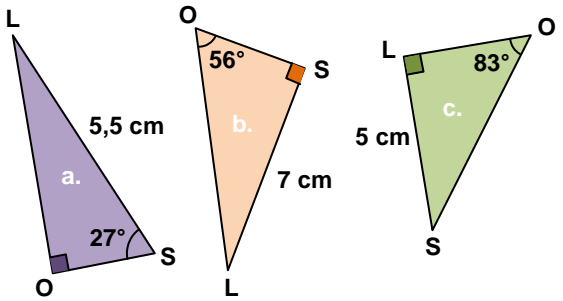

10 min

Dans chaque cas, calcule SO.

Exercice 2

10 min

RAT est un triangle rectangle en T tel que RAT = 56° et RT = 2,7 cm. Calcule TA et RA.

Exercice 4

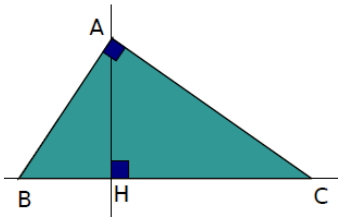

20 min

AHC est un triangle rectangle en H. La droite passant par A et perpendiculaire à la droite (AC) coupe la droite (HC) en B. On sait que AH = 4,8 cm et HC = 6,4 cm.

1. Justifie l'égalité : ACH = 90° − HAC .
2. Justifie l'égalité : BAH = 90° − HAC .
3. Que peut-on en déduire pour les angles ACH et BAH ?
4. Montre que $\tan(ACH) = \frac{3}{4}$
5. En utilisant le triangle BAH, exprime tan (BAH) en fonction de BH.
6. Déduis des questions précédentes que BH = 3,6 cm.
7. Calcule la mesure en degrés, arrondie au degré, de l'angle ACH .

Exercice 3

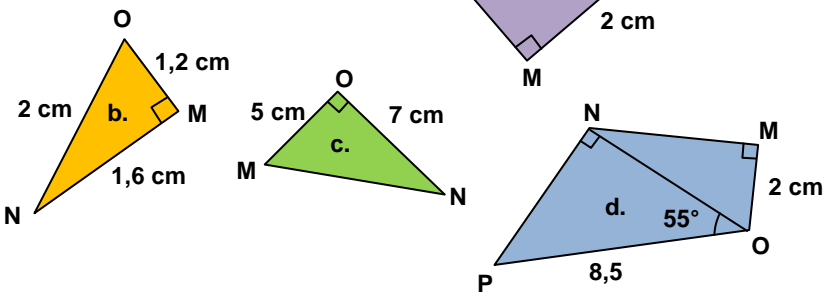

10 min

Dans chaque cas, calcule MNO .

Entrainement en ligne

Scanne le QR-Code ou clique ici pour t'entraîner en t'amusant avec les applications de Christophe Auclair !

IV. *Mémo : droites remarquables dans un triangle*

Médiatrices

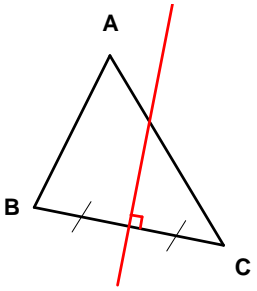

La **médiatrice** d'un côté du triangle est la droite perpendiculaire à ce côté et passant par son milieu.

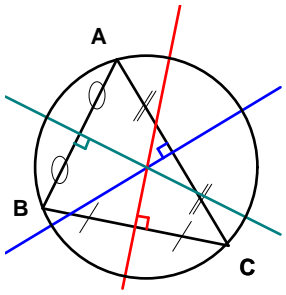

Les trois médiatrices d'un triangle sont **concourantes** en un point appelé **centre du cercle circonscrit** au triangle.

Hauteurs

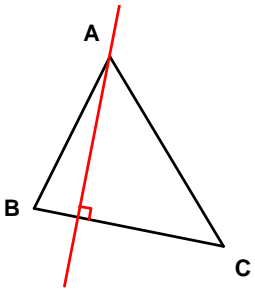

Dans un triangle, une **hauteur** est une droite qui passe par un sommet et qui est perpendiculaire au côté opposé à ce sommet.

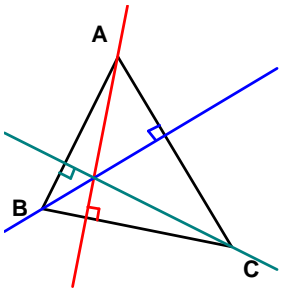

Les trois hauteurs d'un triangle sont **concourantes** en un point appelé **orthocentre** du triangle.

Médianes

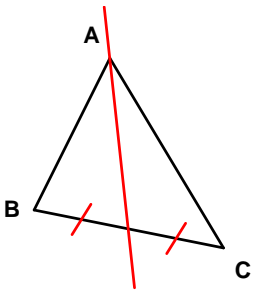

Dans un triangle, une **médiane** est une droite qui passe par un sommet et par le milieu du côté opposé à ce sommet.

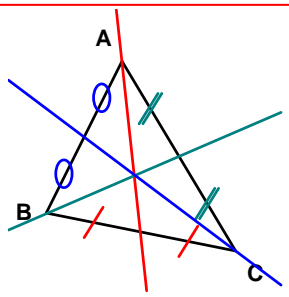

Les trois médianes d'un triangle sont **concourantes** en un point appelé le **centre de gravité** du triangle.

Bissectrices

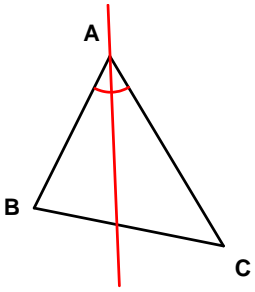

Dans un triangle, une **bissectrice** est une droite qui passe par un sommet et qui partage l'angle correspondant en deux angles de même mesure.

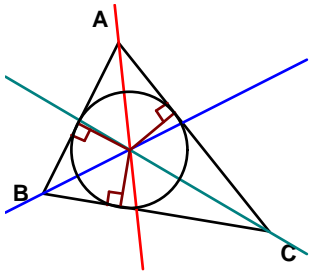

Les trois bissectrices d'un triangle sont **concourantes** en un point appelé le **centre du cercle inscrit** au triangle.

V. *Mémo : quadrilatères particuliers*

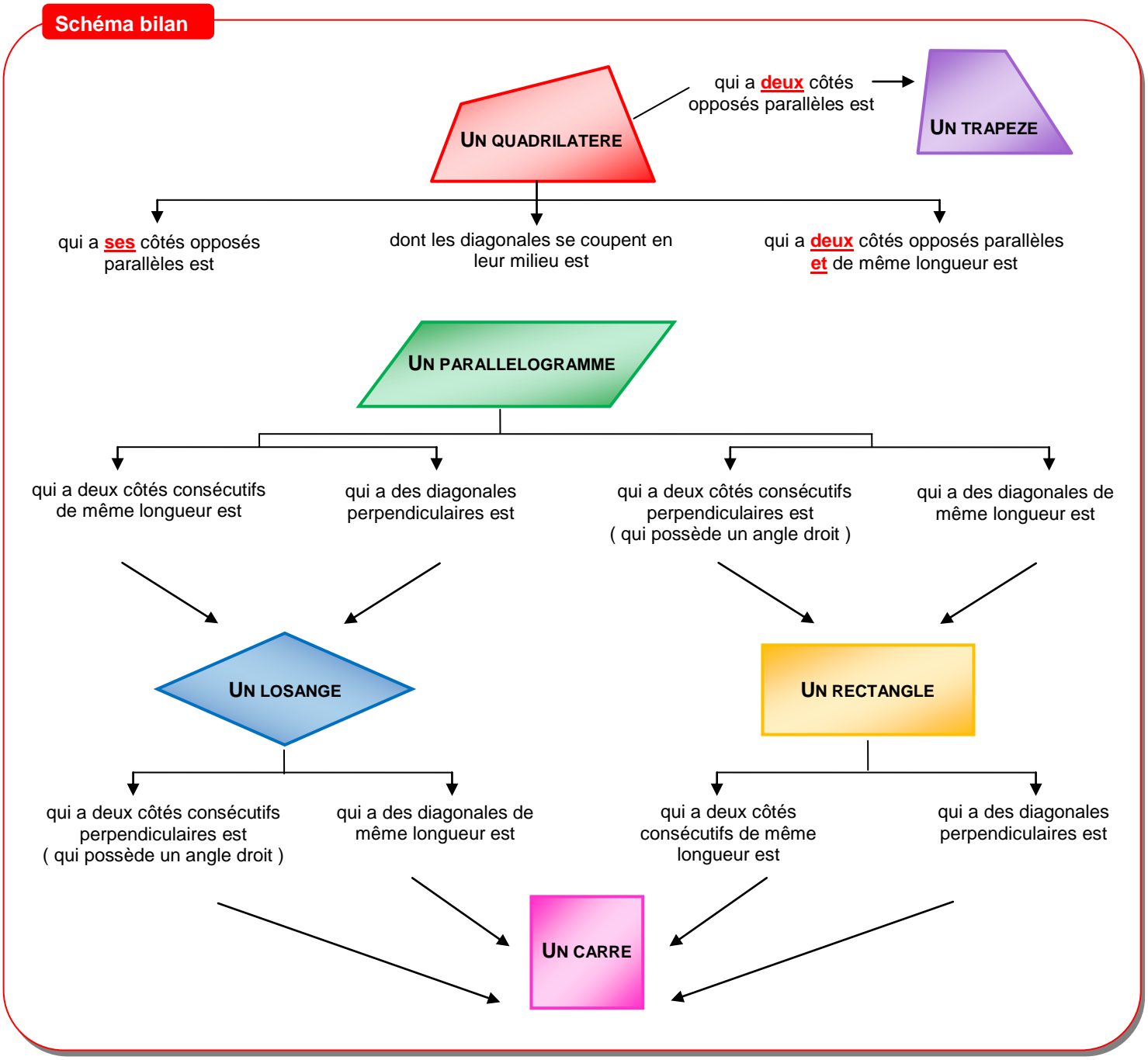

Schéma bilan

Grandeurs et mesures

Aires et périmètres

Le carré	Le rectangle	Le parallélogramme	Le triangle	Le triangle rectangle	Le disque
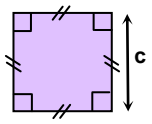	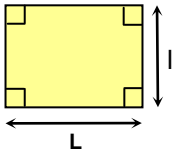	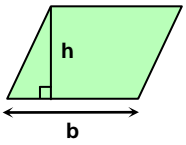	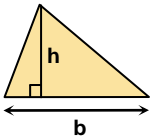	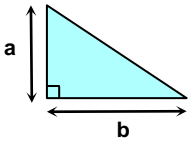	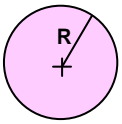
Aire = $c \times c = c^2$ Périmètre = $4 \times c$	Aire = $\ell \times L$ Périmètre = $2\ell + 2L$	Aire = $b \times h$	Aire = $\frac{b \times h}{2}$	Aire = $\frac{a \times b}{2}$	Aire = $\pi \times R^2$ Périmètre = $2\pi R$

Volumes

La boule	Le cube	Le pavé droit	La pyramide	Le cône	Le cylindre	Le prisme droit
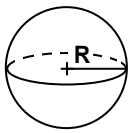	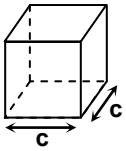	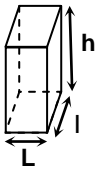	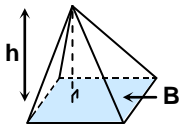	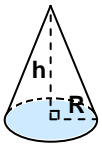	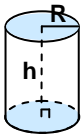	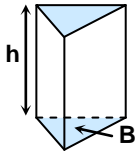
Volume = $\frac{4}{3}\pi R^3$	Volume = $c \times c \times c$	Volume = $L \times \ell \times h$	Volume = $\frac{Aire\ B \times h}{3}$	Volume = $\frac{\pi \times R^2 \times h}{3}$	Volume = $\pi R^2 h$	Volume = $Aire\ B \times h$

Convertir des longueurs, des aires et des volumes

Unités de longueur						
km	hm	dam	m	dm	cm	mm

Unités d'aire						
km^2	hm^2	dam^2	m^2	dm^2	cm^2	mm^2

Unités de volume						
km^3	hm^3	dam^3	m^3	dm^3	cm^3	mm^3
				L	dL cL mL	

Algorithmique et programmation

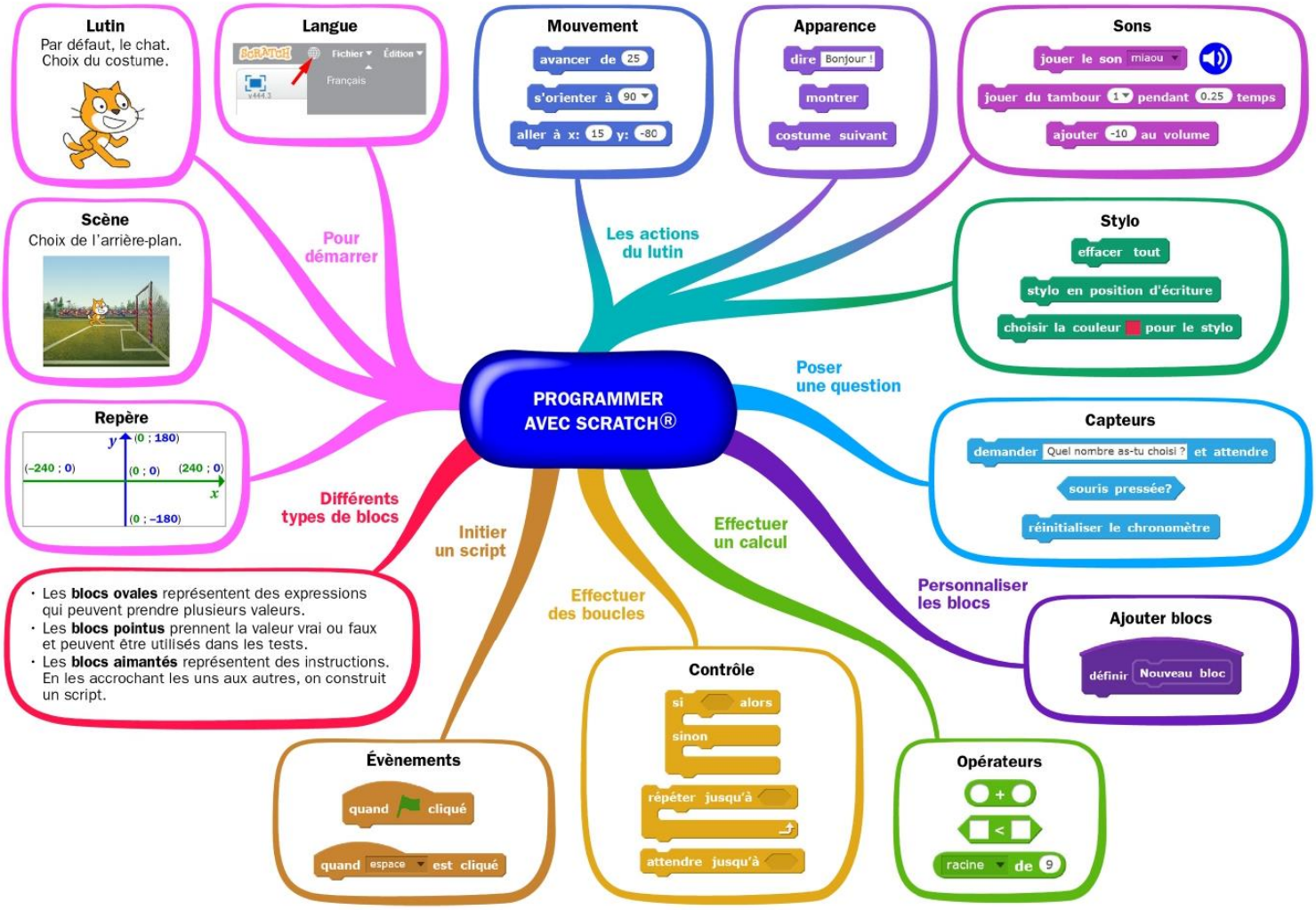

Scanne le QR-code ou clique ici et accède à toutes les méthodes de Mme Hernando en vidéo !

I. En débranché, sans ordinateur ni tablette

EXERCICE 1

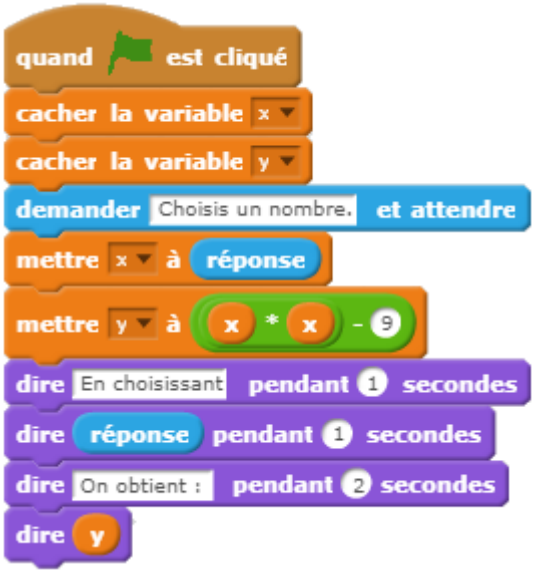

15 min

La figure ci-contre est la copie d'écran d'un programme réalisé avec le logiciel « Scratch ».

1. Montre que si on choisit 2 comme nombre de départ, alors le programme renvoie −5.

2. Que renvoie le programme si on choisit au départ :

a. le nombre 5 ?

b. le nombre −4 ?

3. Détermine les nombres qu'il faut choisir au départ pour que le programme renvoie 0.

EXERCICE 2 *15 min*

On donne le programme suivant qui permet de tracer plusieurs triangles équilatéraux de tailles différentes.

Ce programme comporte une variable nommée "côté". Les longueurs sont données en pixels.

On rappelle que l'instruction 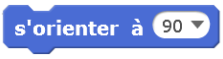

signifie que l'on se dirige vers la droite.

Numéros d'instructions	Script
1	quand cliqué
2	effacer tout
3	aller à x: -200 y: -100
4	s'orienter à 90
5	mettre côté à 100
6	répéter 5 fois
7	triangle
8	avancer de côté
9	ajouter à côté -20

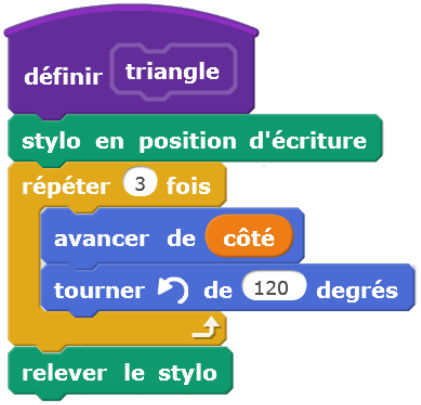

Le bloc **triangle**

1. Quelles sont les coordonnées du point de départ du tracé ?
2. Combien de triangles sont dessinés par le script ?
3. a. Quelle est la longueur (en pixels) du côté du deuxième triangle tracé ?
   b. Tracer à main levée l'allure de la figure obtenue quand on exécute ce script.
4. On modifie le script initial pour obtenir la figure ci-contre.

Indique le numéro d'une instruction du script après laquelle on peut placer l'instruction 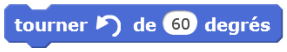

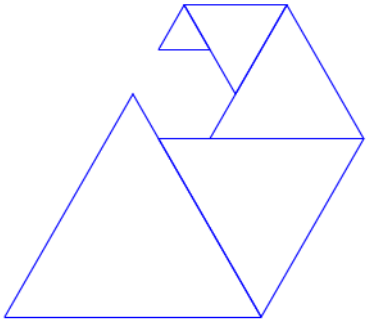

pour obtenir cette nouvelle figure.

EXERCICE 3 *10 min*

Margot a écrit le programme suivant. Il permet de dessiner avec trois touches du clavier.

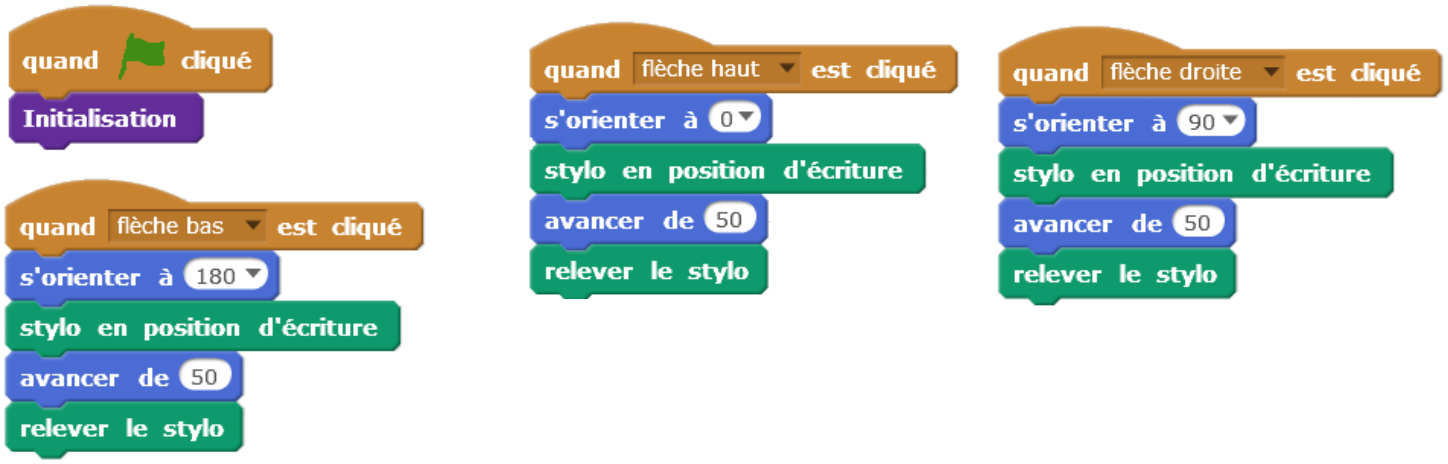

Pour information

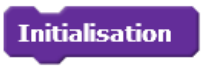

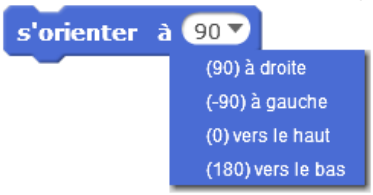

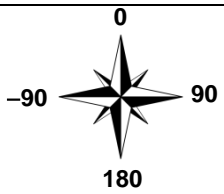

Ce bloc efface le dessin précédent, positionne le crayon à gauche de l'écran et relève le stylo.

1. Parmi les trois dessins suivants, un seul ne pourra pas être réalisé avec ce programme. Lequel ? Explique te réponse.

Dessin 1	Dessin 2	Dessin 3
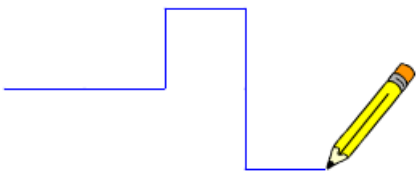	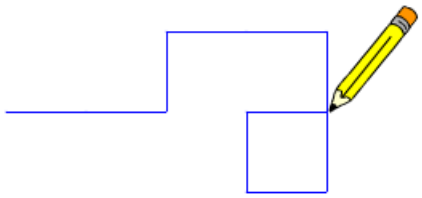	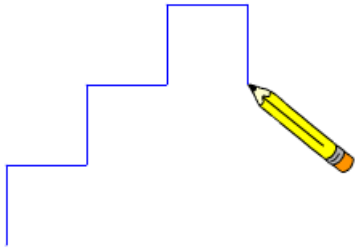

2. Julie a modifié le programme de Margot (voir ci-dessous). Que devient alors le dessin 3 avec le programme modifié par Julie ?

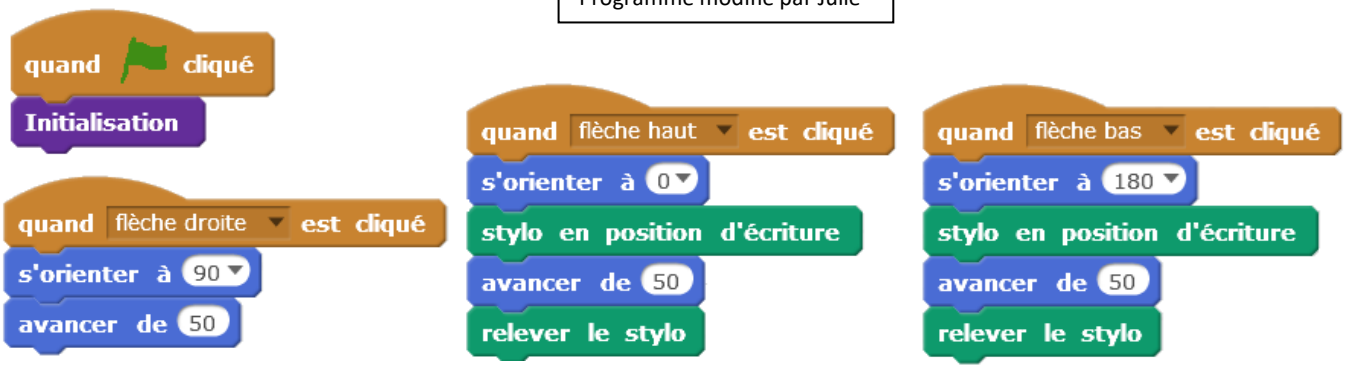

Programme modifié par Julie

EXERCICE 4 *20 min*

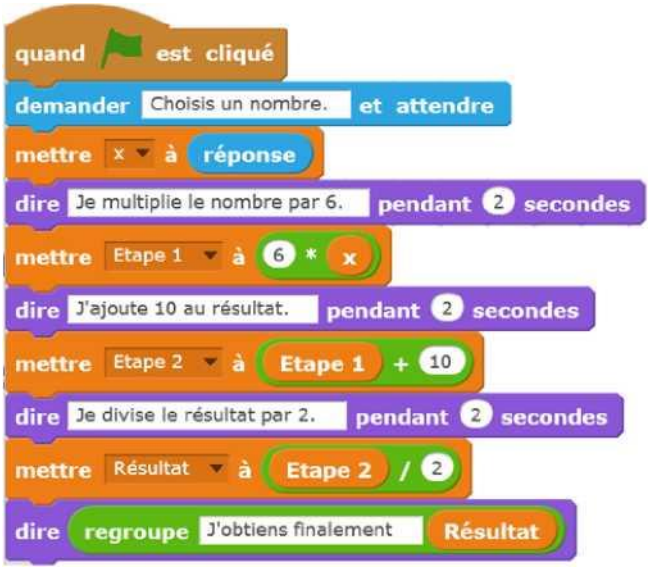

On considère le programme de calcul ci-contre dans lequel x , **Etape 1**, **Etape 2** et **Résultat** sont quatre variables.

1. **a.** Julie a fait fonctionner ce programme en choisissant le nombre 5. Vérifie que ce qui est dit à la fin est : « J'obtiens finalement 20 ».

b. Que dit le programme si Julie le fait fonctionner en choisissant au départ le nombre 7 ?

2. Julie fait fonctionner le programme, et ce qui est dit à la fin est : «J'obtiens finalement 8 ». Quel nombre Julie a-t-elle choisi au départ ?

3. Si l'on appelle x le nombre choisi au départ, écris en fonction de x l'expression obtenue à la fin du programme, puis réduis cette expression autant que possible.

4. Maxime utilise le programme de calcul ci-dessous:

- Choisir un nombre.
- Lui ajouter 2.
- Multiplier le résultat par 5.

Peut-on choisir un nombre pour lequel le résultat obtenu par Maxime est le même que celui obtenu par Julie ?

II. *Avec ordinateur ou tablette*

Scratch : 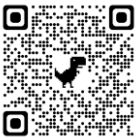

Vers la 2de : de Scratch (à gauche) vers Python (à droite)

présentation 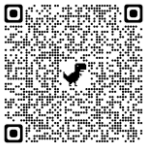

programmer 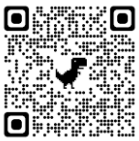

EXERCICE 1 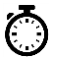 *20 min*

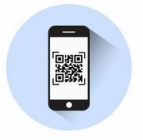

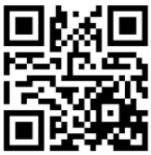

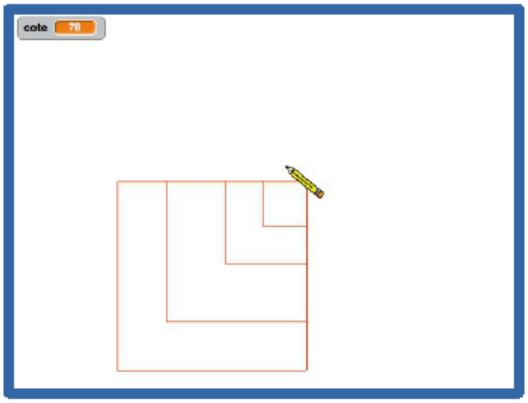

Trace un carré dont la longueur du côté est paramétrable.

Scanne le QR-code ou clique ici pour voir l'animation à réaliser

EXERCICE 2 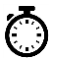 *20 min*

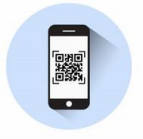

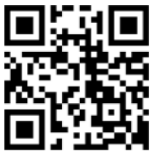

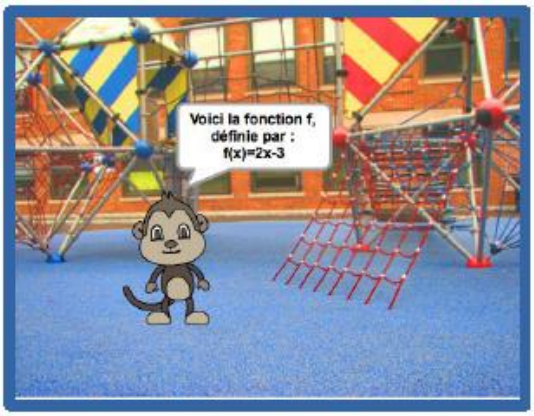

Le singe donne les images des nombres saisis au clavier par la fonction $f(x)=2x+3$.

Scanne le QR-code ou clique ici pour voir l'animation à réaliser

EXERCICE 3 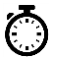 *30 min*

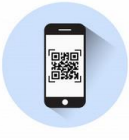

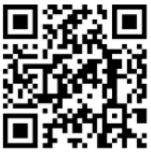

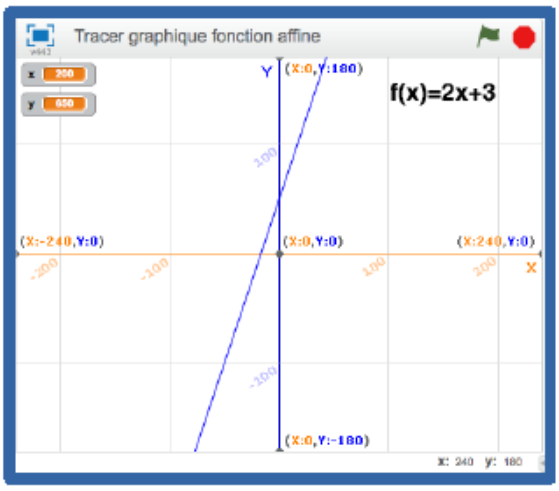

Trace le graphique de la fonction $f(x)=2x+3$

Affiche les coordonnées des points au cours du tracé.

Scanne le QR-code ou clique ici pour voir l'animation à réaliser

EXERCICE 4 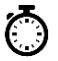 *45 min*

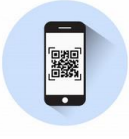

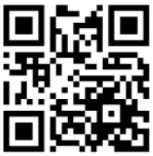

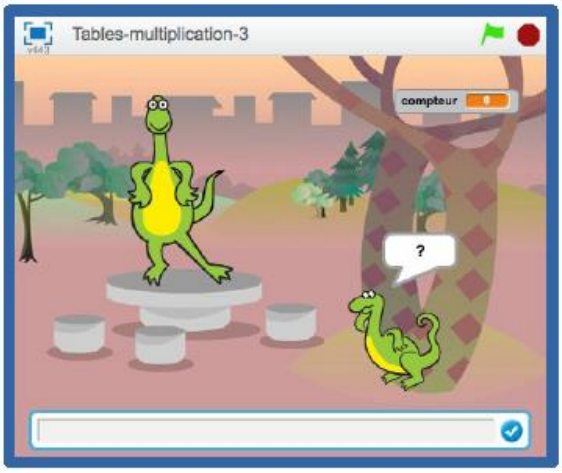

Le grand dinosaure interroge le petit sur les tables de multiplication.

Le petit répond.

Analyse de la réponse, juste ou fausse.

Au bout de 4 réponses justes, l'interrogation s'arrête.

Scanne le QR-code ou clique ici pour voir l'animation à réaliser

Entraînement – Test de positionnement 2de

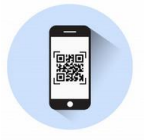

Le test en ligne :

Scanne le QR-code ou clique ici

Le test hors ligne :

Exercice 1

Un morceau de 500 g de laiton du type CuZn36 contient 320 g de cuivre.
Pour du laiton de ce type, on établit le tableau de proportionnalité ci-contre.
Cocher le calcul à effectuer pour calculer la valeur de x.

Masse totale de l'échantillon (en g)	500	150
Masse de cuivre (en g)	320	x

❍ $\frac{(500\times320)}{150}$ ❍ $\frac{(320\times150)}{500}$ ❍ $\frac{(320-150)}{500}$ ❍ $\frac{(500-320)}{150}$

Exercice 2

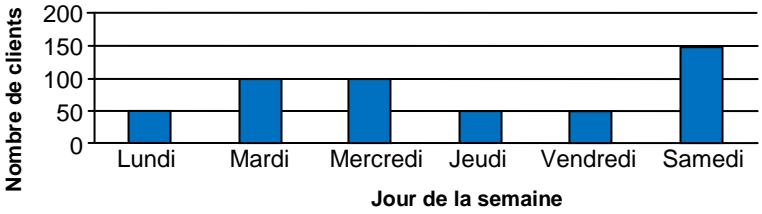

La première semaine de janvier, 500 clients ont fait des achats dans un même magasin. Le graphique ci-contre représente la répartition de ces clients en fonction des jours de cette semaine.

Par rapport au nombre total de clients, quel est le pourcentage de ceux qui ont fait des achats dans ce magasin le vendredi ?

❍ 25 % ❍ 10 % ❍ 20 % ❍ 50 %

Exercice 3

–3,5 est inférieur à –3,7 . ❍ Vrai ❍ Faux

Exercice 4

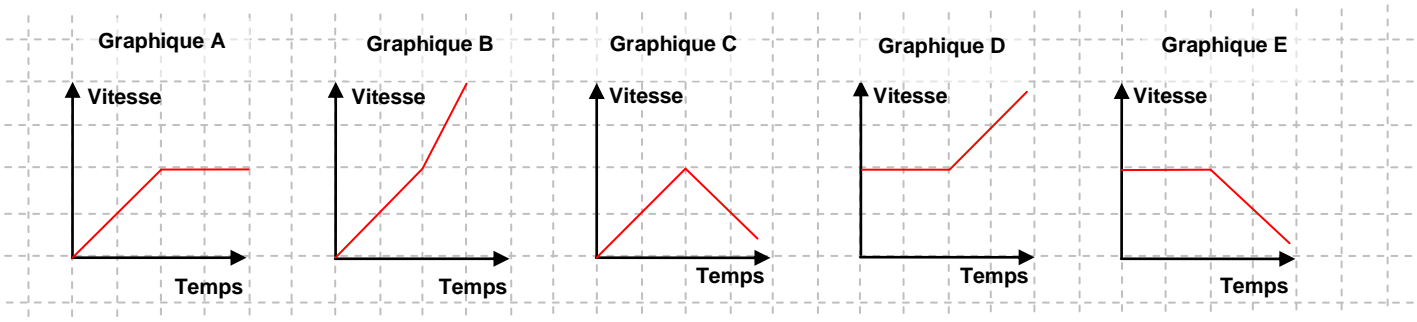

Léa a augmenté régulièrement sa vitesse pendant 2 minutes puis a maintenu sa vitesse constante jusqu'en fin de course.

Parmi les graphiques ci-dessus, lequel représente l'évolution de la vitesse de Léa pendant la course ?

❍ Le graphique A ❍ Le graphique B ❍ Le graphique C ❍ Le graphique D ❍ Le graphique E

Exercice 5

Un manteau coûtait avant les soldes 120 euros. Après les soldes, il coûte 84 euros.
Quel est le pourcentage de réduction qui a été appliqué ?

❍ 25 % ❍ 30 % ❍ 35 % ❍ 36 %

Exercice 6

Cocher soit Vrai, soit Faux pour l'affirmation suivante : $\frac{48}{47}$ est inférieur à 1. ❍ Vrai ❍ Faux

Exercice 7

$4a^3 + 3a^2 = 7a^5$ L'égalité ci-contre est-elle vraie pour toutes les valeurs de a ? Cocher soit Oui soit Non. ❍ Oui ❍ Non

Exercice 8

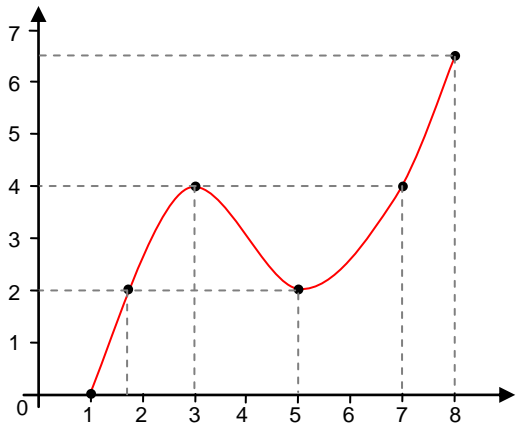

On a représenté ci-dessous la courbe représentative d'une fonction f définie pour tous les nombres compris entre 1 et 8.

	Vrai	Faux
1 a pour image 0 par la fonction f .	❒	❒
7 est un antécédent de 4 par la fonction f .	❒	❒
3 est un antécédent de 4 par la fonction f .	❒	❒
$f(3) = 4$	❒	❒
$f(2) = 5$	❒	❒

Exercice 9

Cocher Vrai ou Faux pour chacune des affirmations suivantes.

	Vrai	Faux
60 est un multiple de 4.	❒	❒
98 est un multiple de 14.	❒	❒
7 est un diviseur de 45.	❒	❒
21 est un diviseur de 105.	❒	❒

Exercice 10

Cocher Vrai ou Faux pour chacune des affirmations suivantes.

	Vrai	Faux
Dans un dixième, il y a 10 centièmes.	❒	❒
Dans un millième, il y a mille dixièmes.	❒	❒
Dans une unité, il y a 10 dixièmes.	❒	❒

Exercice 11

Voici une équation : $(2x-3)(x-2) = 21$. Le nombre 5 est-il solution de cette équation ? ❍ Oui ❍ Non

Exercice 12

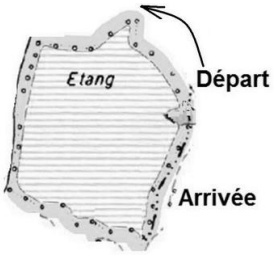

Une course de 1 500 m est organisée autour d'un étang. Le tour de cet étang mesure 400 m.

A quelle distance avant la ligne de départ, doit-on tracer la ligne d'arrivée ?

❍ 100 m ❍ 300 m ❍ 1100 m ❍ 1900 m

Exercice 13

Le triangle EFG est rectangle en F. On donne : EF = 10, FG = 7. On peut affirmer que...

❍ EG² = 289 ❍ EG² = 149 ❍ EG² = 51

Exercice 14

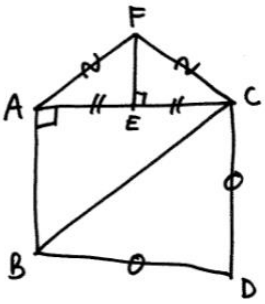

A l'aide du schéma ci-contre, cocher soit Vrai soit Faux pour chacune des phrases suivantes.

	Vrai	Faux
1. Les longueurs AF et CF sont égales.	❒	❒
2. Les segments [CF] et [CE] sont de même longueur.	❒	❒
3. ABC est un triangle rectangle en A.	❒	❒
4. E est le milieu du segment [AC].	❒	❒
5. Le triangle BCD est isocèle.	❒	❒

Exercice 15

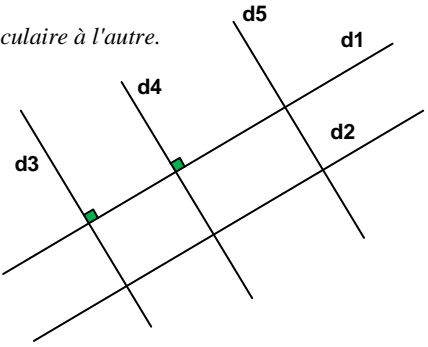

Soit une droite **d1**, une droite **d2** parallèle à **d1**, une droite **d3** perpendiculaire à **d1**, une droite **d4** perpendiculaire à **d1** et une droite **d5** parallèle à **d4**. On a réalisé la figure ci-dessous. On veut démontrer que les droites **d4** et **d2** sont perpendiculaires. Pour cela, on souhaite utiliser la propriété suivante :

Si deux droites sont parallèles et qu'une troisième droite est perpendiculaire à l'une alors elle est perpendiculaire à l'autre.

Quelles sont les données de l'énoncé que l'on devra utiliser ?

❍ **d1** est parallèle à **d2** et **d4** est perpendiculaire à **d1**.

❍ **d2** est perpendiculaire à **d4**.

❍ **d4** est parallèle à **d5** et **d2** est perpendiculaire à **d5**.

❍ **d2** est parallèle à **d1**.

❍ **d1** est parallèle à **d2** et **d4** est parallèle à **d5**.

Exercice 16

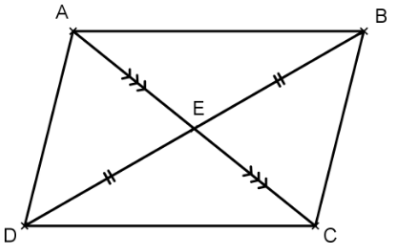

ABCD est un quadrilatère. Le point E est le milieu des segments [AC] et [DB] comme sur la figure ci-dessous.

Démontrer que le quadrilatère ABCD est un parallélogramme.

Voici les réponses de 5 élèves, lequel a raison ?

Cocher la bonne réponse.

❍ Les diagonales [AC] et [BD] se coupent en leur milieu. Or, si un quadrilatère est un parallélogramme alors ses diagonales se coupent en leur milieu. J'en conclus que ABCD est un parallélogramme.

❍ (AB)//(DC) et (AD)//(BC). Or, si un quadrilatère a ses côtés opposés parallèles alors c'est un parallélogramme. J'en conclus que ABCD est un parallélogramme.

❍ AD = BC et AB = DC. Or, si un quadrilatère (non croisé) a ses côtés opposés de même longueur alors c'est un parallélogramme. J'en conclus que ABCD est un parallélogramme.

❍ ABCD est un parallélogramme. Or, si un quadrilatère a ses diagonales qui se coupent en leur milieu alors c'est un parallélogramme. J'en conclus que les diagonales [AC] et [BD] se coupent en leur milieu.

❍ Les diagonales [AC] et [BD] se coupent en leur milieu. Or, si un quadrilatère a ses diagonales qui se coupent en leur milieu alors c'est un parallélogramme. J'en conclus que ABCD est un parallélogramme.

Exercice 17

On considère le programme de calcul suivant :

- Choisir un nombre.
- Multiplier ce nombre par 3.
- Soustraire 7 du résultat obtenu.

On applique ce programme de calcul au nombre 4:

- On multiplie 4 par 3. On obtient 12.
- On soustrait 7 de 12. On obtient 5.

On appelle a le nombre choisi au départ. Quelle formule permet d'obtenir le nombre d'arrivée ?

❍ $a-7\times3$ ❍ $a\times3-7$ ❍ $(a-7)\times3$ ❍ $(a+3)\times(-7)$

VACANCES Les jeux

Jeu 1 : Sudoku

Chaque ligne, chaque colonne et chaque zone (carrés 3x3) doit comporter une et une seule fois chacun des chiffres de 1 à 9

9			1	4				
	1	3	9			8		
6	4			7	8		9	
4	7		6		2		3	
				5				
	8		4		9		5	6
	6		2	1			4	5
		9			4	3	1	
				9	7			2

Jeu 2 : Le tangram

Clique ici ou scanne le QR-code pour jouer avec le puzzle du tangram : assemble les pièces pour former les figures en bas de l'écran.

Jeu 3 : The Walking Maths

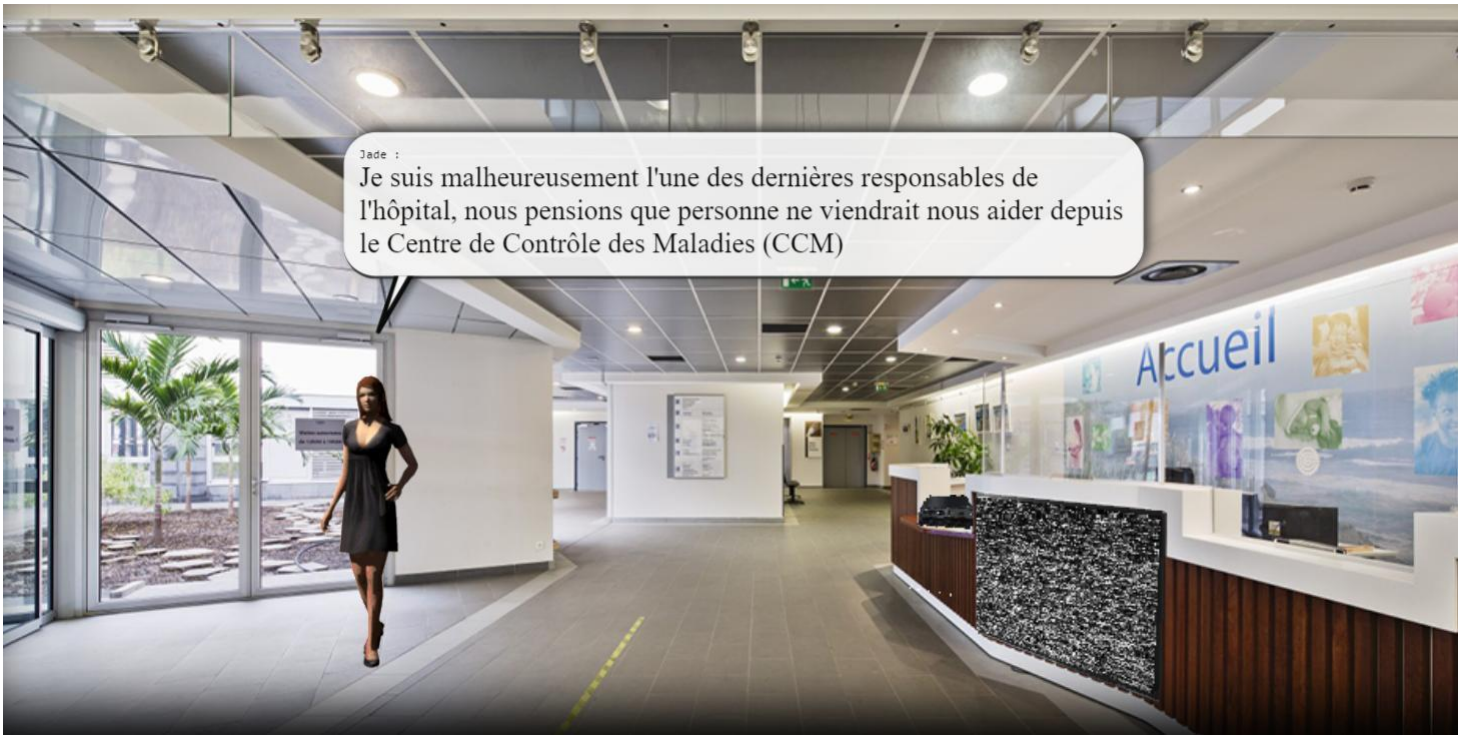

Un virus qui transforme les gens en zombies ravage la planète. Il ne reste que très peu de temps pour trouver un antidote afin d'éviter une véritable hécatombe.

Scanne le QR-code ou clique ici pour sauver l'humanité !

Jeu 4 : Le carré masqué

Chacun des nombres de 1 à 9 est écrit dans une des cases du carré.
Cinq nombres sont masqués.
La somme des nombres des cases voisines du 9 vaut 15 (les cases voisines ont un côté en commun).
Combien vaut la somme des nombres des cases voisines du 8 ?

1	●	2
●	●	●
4	●	3

Jeu 5 : Sudoku killer

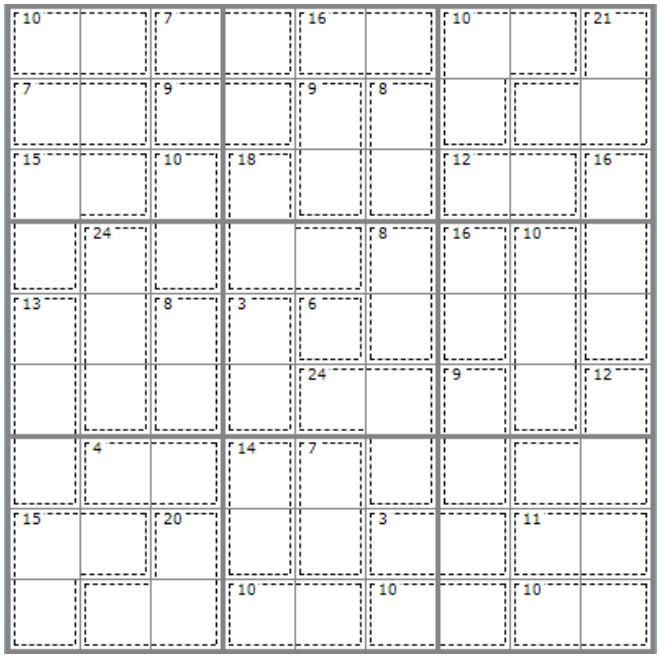

Il y a des nombres dans des zones délimitées par des pointillés. Chaque nombre est égal à la somme des chiffres de la zone correspondante. Les chiffres de 1 à 9 sont présents une et une seule fois sur les lignes, les colonnes et les régions. Et la somme des chiffres présents dans les différentes zones en pointillés doit être égale aux nombres indiqués dans chaque zone. Un chiffre ne peut pas se répéter au sein d'une zone.

Jeu 6 : Mathador

L'objectif est de trouver le nombre **25 avec 4 / 5 / 8 / 10 et 16** .

- Chacun des nombres 4 / 5 / 8 / 10 et 16 ne peut être utilisé qu'une fois maximum.
- Une opération peut être utilisée plusieurs fois.
- Une réponse juste (trouver 25 en suivant les règles) rapporte 5 points.
- Une addition ou une multiplication rapporte 1 point.
- Une soustraction rapporte 2 points.
- Une division rapporte 3 points.
- Coup mathador (tu as utilisé tous les nombres une seule fois et les 4 opérations) : tu as un total de 18 points.

Jeu 7 : Apprends à jouer aux échecs et/ou joue une partie !

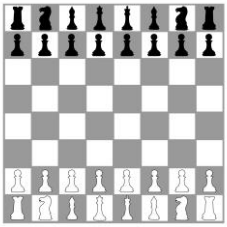

Scanne le QR-code ou clique ici pour devenir un maître des échecs !

Jeu 8 : Sudoku irrégulier

Les chiffres de 1 à 9 sont présents une et une seule fois sur les lignes, les colonnes et les régions de formes irrégulières.

9	5			4			2	3
3				1	5			6
			2	9				
	7		6		8	1		
8	9	3				7	1	4
		9	4		3		8	
				5	9			
2			9	8				1
6	3			2			7	5

Jeu 9 : Une grande différence

On écrit dans l'ordre croissant tous les nombres entiers de 4 chiffres qui ont les mêmes chiffres que le nombre 2013.
Quelle est la plus grande différence possible entre deux nombres successifs de cette liste ?

Jeu 10 : Le jeu des calissons

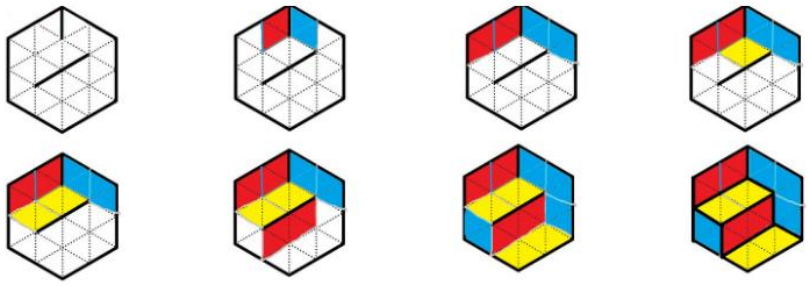

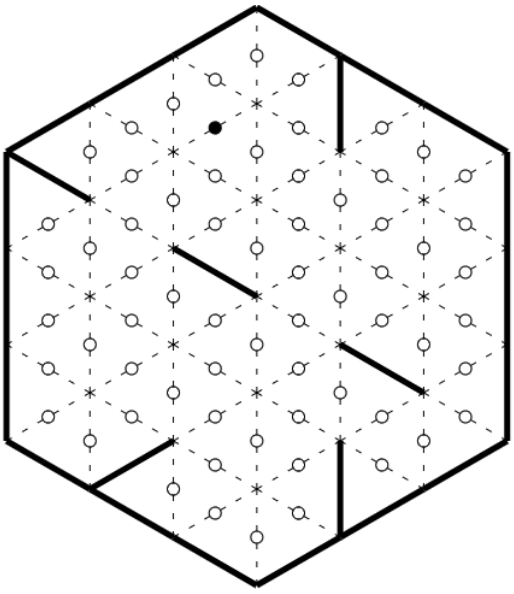

Le but du jeu est de reconstituer un empilement de cubes. Exemple :

Tu aimes le jeu des calissons ?

Découvre de nouvelles grilles en ligne, ici

Jeu 11 : Construis des cubes et des polycubes en origami

Scanne le QR-code ou clique ici pour apprendre à construire des cubes et des polycubes en origami !

Jeu 12 : Les cubes

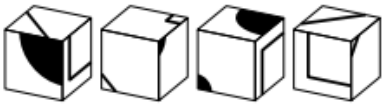

Figure 1

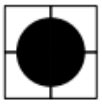

Figure 2

La figure 1 montre 4 cubes identiques, vus sous différents angles.
On les arrange de façon à voir, face à soi, un rond central (figure 2).

Que voit-on alors sur la face opposée ?

A) 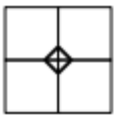
B) 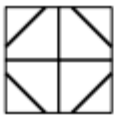
C) 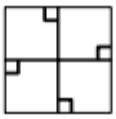
D) 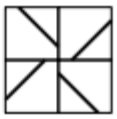
E) 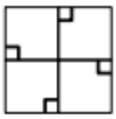

Jeu 13 : Sudoku killer

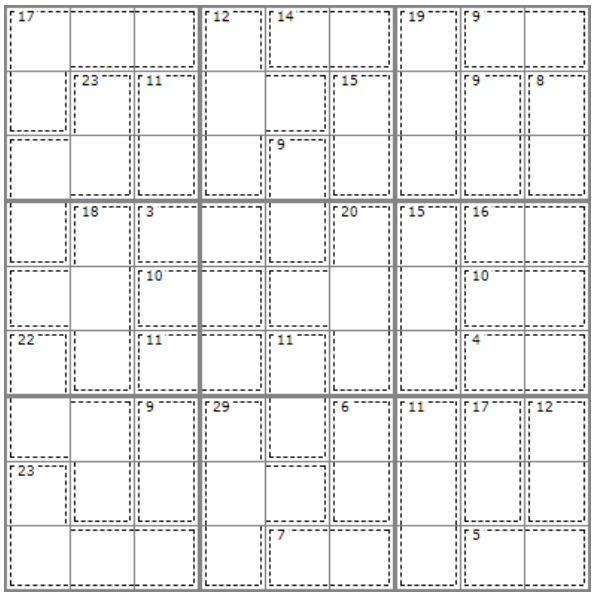

Il y a des nombres dans des zones délimitées par des pointillés. Chaque nombre est égal à la somme des chiffres de la zone correspondante. Les chiffres de 1 à 9 sont présents une et une seule fois sur les lignes, les colonnes et les régions. Et la somme des chiffres présents dans les différentes zones en pointillés doit être égale aux nombres indiqués dans chaque zone. Un chiffre ne peut pas se répéter au sein d'une zone.

Jeu 14 : Le seau

Un seau est à moitié plein.
En rajoutant 2 L d'eau, il devient aux trois quarts plein.
Quel est le volume de ce seau ?

Jeu 15 : La roue

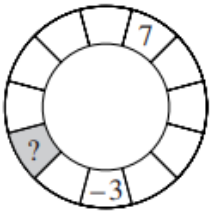

Dans la roue ci-contre, le nombre écrit dans cahque case doit être la somme de ses voisins.
Quel nombre est situé dans la case grisée ?

Jeu 16 : Apprends à jouer au bridge

Scanne le QR-code ou clique ici pour apprendre à jouer au bridge !

Jeu 17 : Sudoku irrégulier niveau 2

	6			7	8	1	3	5
3			7		5			
	8			3		9	2	
					4			
		5	3		7	2		
			4					
	3	6		5			1	
			6		3			2
6	5	4	8	2			9	

Jeu 18 : Sudoku niveau 3

6			1					
1	9			8			2	
			4	7		9		
			2					8
	2	5		6		4	7	
3					4			
		9		3	2			
	8			4			6	7
					8			5

Jeu 19 : Construis un flexaèdre

Scanne le QR-code ou clique ici pour apprendre à construire un flexaèdre

Corrigés

Nombres et Calculs

I. Calculs avec les relatifs

EXERCICE 1 *5 min*

a. -6 **b.** -44 **c.** -13 **d.** 9 **e.** -2,5 **f.** 63 **g.** -12 **h.** 5

EXERCICE 2 *25 min*

$A = 10 - 7 \div 7$
$A = 10 - 1$
$A = 9$

$B = -10 - 3 \times (-4)$
$B = -10 + 12$
$B = 2$

$C = -5 + \dfrac{-6 \times (-2)}{5 - 9}$
$C = \dfrac{-5}{1} + \dfrac{12}{-4}$
$C = \dfrac{-5 \times 4}{1 \times 4} - \dfrac{12}{4}$
$C = \dfrac{-20}{4} - \dfrac{12}{4}$
$C = \dfrac{-32}{4}$
$C = -8$

$D = \dfrac{2,5 \times (1 - 5)}{-1 - 3 \times (-2)}$
$D = \dfrac{2,5 \times (-4)}{-1 + 6}$
$D = \dfrac{-10}{5}$
$D = -2$

$E = 4 \times 5 - 18 \div (-2) - (8 - 10)$
$E = 20 + 9 - (-2)$
$E = 29 + 2$
$E = 31$

$F = 3 - 9 \times [-18 - 5 \times (-7)]$
$F = 3 - 9 \times [-18 + 35]$
$F = 3 - 9 \times 7$
$F = 3 - 63$
$F = -60$

$G = 3 - \dfrac{4 \times [-8 - (-6)]}{2}$
$G = 3 - \dfrac{2 \times \cancel{2} \times [-8 + 6]}{\cancel{2}}$
$G = 3 - 2 \times [-2]$
$G = 3 + 4$
$G = 7$

$H = 3 - 7 \times (-2) - 20 \div (-5)$
$H = 3 + 14 + 4$
$H = 21$

EXERCICE 3 *5 min*

- Choisir un nombre : 8
- Elever ce nombre au carré : $8^2 = 64$
- Multiplier le résultat par -5 : -5 × 64 = -320
- Soustraire 8 : -320 – 8 = -328
- Diviser par 4 : -328 ÷ 4 = **-82**

II. Calculs avec les fractions

EXERCICE 1 *10 min*

$A = \dfrac{27}{72} = \dfrac{3 \times 9}{8 \times 9} = \dfrac{3 \times \cancel{9}}{8 \times \cancel{9}} = \dfrac{3}{8}$

$B = \dfrac{-75}{105} = \dfrac{-\cancel{5} \times 5 \times \cancel{3}}{\cancel{5} \times 7 \times \cancel{3}} = \dfrac{-5}{7}$

$C = \dfrac{24}{-32} = -\dfrac{\cancel{2 \times 2 \times 2} \times 3}{\cancel{2 \times 2 \times 2} \times 2 \times 2} = -\dfrac{3}{4}$

EXERCICE 2

20 min

$$A = \frac{-8}{21} + \frac{3\times3}{7\times3}$$
$$A = \frac{-8}{21} + \frac{9}{21}$$
$$A = \frac{-8+9}{21}$$
$$A = \frac{1}{21}$$

$$B = \frac{5}{24} - \frac{5\times3}{8\times3}$$
$$B = \frac{5}{24} - \frac{15}{24}$$
$$B = \frac{5-15}{24}$$
$$B = \frac{-10\div2}{24\div2} = \frac{-5}{12}$$

$$C = \frac{2\times11}{7\times11} - \frac{3\times7}{11\times7}$$
$$C = \frac{22}{77} - \frac{21}{77}$$
$$C = \frac{22-21}{77}$$
$$C = \frac{1}{77}$$

$$D = \frac{\cancel{2}\times\cancel{3}\times3}{\cancel{3}\times\cancel{5}} \times \frac{-\cancel{5}\times7}{\cancel{2}\times4}$$
$$D = \frac{3\times(-7)}{4}$$
$$D = \frac{-21}{4}$$

$$E = \frac{8}{5}\times\frac{40}{1}$$
$$E = \frac{8}{\cancel{5}}\times\frac{\cancel{5}\times8}{1}$$
$$E = \frac{8\times8}{1}$$
$$E = 64$$

$$F = \frac{81}{\cancel{\times}12} \div \frac{\cancel{\times}27}{16}$$
$$F = \frac{81}{12}\times\frac{16}{27}$$
$$F = \frac{9\times\cancel{9}}{\cancel{4}\times3}\times\frac{\cancel{4}\times4}{\cancel{9}\times3}$$
$$F = \frac{\cancel{9}\times4}{\cancel{9}} = 4$$

$$G = \frac{90}{8}\div\frac{5}{1}$$
$$G = \frac{\cancel{5}\times\cancel{2}\times9}{\cancel{2}\times4}\times\frac{1}{\cancel{5}}$$
$$G = \frac{9}{4}$$

$$H = 35\div\frac{5}{4}$$
$$H = \frac{7\times\cancel{5}}{1}\times\frac{4}{\cancel{5}}$$
$$H = \frac{28}{1}$$
$$H = 28$$

EXERCICE 3

20 min

$$A = \frac{-1}{4} + \frac{\cancel{3}}{4}\times\frac{2}{\cancel{3}}$$
$$A = \frac{-1}{4} + \frac{2}{4}$$
$$A = \frac{-1+2}{4}$$
$$A = \frac{1}{4}$$

$$B = \frac{6}{14} - \frac{17}{14}\div\frac{5}{7}$$
$$B = \frac{6\div2}{14\div2} - \frac{17}{\cancel{7}\times2}\times\frac{\cancel{7}}{5}$$
$$B = \frac{3}{7} - \frac{17}{10}$$
$$B = \frac{3\times10}{7\times10} - \frac{17\times7}{10\times7}$$
$$B = \frac{30}{70} - \frac{34}{70} = \frac{-4}{70}$$
$$B = \frac{-4\div2}{70\div2} = \frac{-2}{35}$$

$$C = \frac{\frac{5}{8}-\frac{3}{1}}{\frac{2}{7}-\frac{3}{1}} = \frac{\frac{5}{8}-\frac{3\times8}{1\times8}}{\frac{2}{7}-\frac{3\times7}{1\times7}}$$
$$C = \frac{\frac{5}{8}-\frac{24}{8}}{\frac{2}{7}-\frac{21}{7}} = \frac{\cancel{\times}\frac{19}{8}}{\cancel{\times}\frac{19}{7}}$$
$$C = \frac{\cancel{19}}{8}\times\frac{7}{\cancel{19}} = \frac{7}{8}$$

$$D = \frac{5}{7}\times\left(\frac{8}{1} - \frac{\cancel{2}}{5}\times\frac{3}{\cancel{2}\times2}\right)$$
$$D = \frac{5}{7}\times\left(\frac{8\times10}{1\times10} - \frac{3}{10}\right)$$
$$D = \frac{5}{7}\times\frac{80-3}{10}$$
$$D = \frac{5}{7}\times\frac{77}{10}$$
$$D = \frac{\cancel{5}}{\cancel{7}}\times\frac{\cancel{7}\times11}{\cancel{5}\times2}$$
$$D = \frac{11}{2}$$

EXERCICE 4

15 min

1. $$A = \frac{3}{1} + \frac{9+2\times5}{21+4}$$
$$A = \frac{3\times25}{1\times25} + \frac{9+10}{25}$$
$$A = \frac{75}{25} + \frac{19}{25}$$
$$A = \frac{94}{25}$$

2. NON, il aurait dû mettre des parenthèses avant le 9 et après le 5, et ensuite avant le 21 et après le 4.

Sa calculatrice va effectuer le calcul : $3+9+\frac{2\times5}{21}+4$

EXERCICE 5

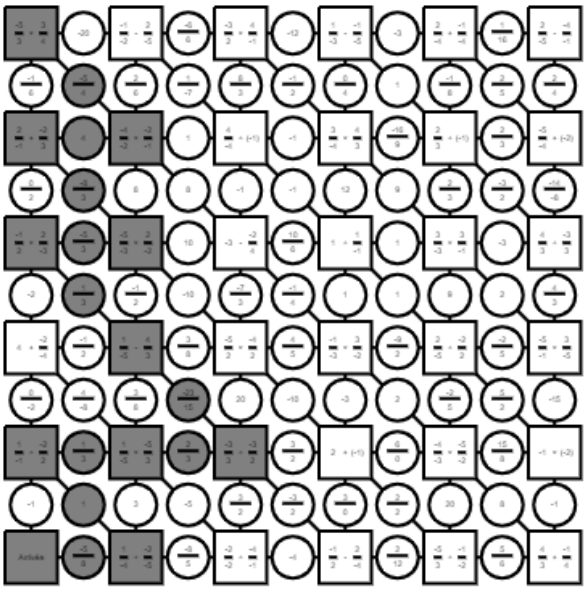

III. Calculs avec les puissances

EXERCICE 1 *5 min*

a. $5^3 = 5 \times 5 \times 5 =$ **75** **b.** $-(9^2) =$ **-81** **c.** $(-6)^2 = -6 \times (-6) =$ **36** **d.** **100 000**

e. $\frac{1}{10^6} = \frac{1}{1\ 000\ 000}$ **f.** **1** **g.** **1** (12 – donc résultat positif) **h.** $-(1^6) =$ **-1**

EXERCICE 2 *5 min*

a. $\frac{1}{2^3} = \frac{1}{2\times2\times2} = \frac{1}{8}$ b. $\frac{1}{(-5)^2} = \frac{1}{(-5)\times(-5)} = \frac{1}{25}$ c. $\frac{1}{(-1)^4} = \frac{1}{1} = 1$ d. $-\frac{1}{1^2} = -\frac{1}{1} = -1$ e. $\frac{1}{10^5} = \frac{1}{100\ 000}$

EXERCICE 3 *15 min*

A = 2×9 = **18** B = 9^2 = **81** C = 5 + 16 = **21** D = **840 000** E = **0,0048** F = 5 + 2 000 = **2 005** G = 9 + 0,05 = **9,05**

EXERCICE 4 *15 min*

a. $7^{4+2} = 7^6$ b. $5^{7-10} = 7^{-3}$ c. $9^1 \times 9^{10} = 9^{11}$ d. $2^{3-4} = 2^{-1}$ e. $4^{8-(-3)} = 4^{11}$ f. $8^{2\times(-7)} = 8^{-14}$ g. $11^{1-8} = 11^{-7}$

h. $\frac{10^{3+5}}{10^{8\times2}} = 10^{8-16} = 10^{-8}$ i. $\frac{3^{-8+5}}{3^{-5+1}} = 3^{-3-(-4)} = 10^{-3+4} = 10^1$

EXERCICE 5

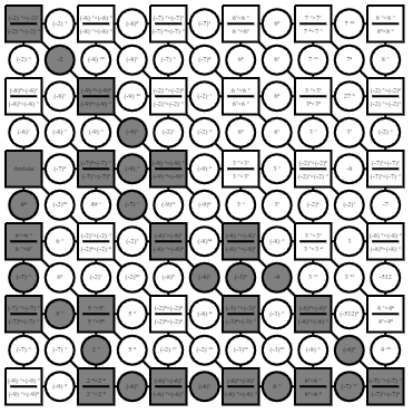

IV. Calcul littéral : utiliser et réduire une expression

EXERCICE 1 *5 min*

a. $15x^2$ **b.** $-2x$ **c.** $-56x$ **d.** $-5x$ **e.** $-105x^2$ **f.** $-3x$ **g.** $14x^2$ **i.** $-2x + 7$

EXERCICE 2 *10 min*

A = $12 - 3h^3$ B = $15k - 2k = 11k$ C = $4x + 7$ D = $12m^2$ E = $-7m^2 + 5m + 9$

F = $7b^2 - 10b - 6$ G = $17l^2 - 6l - 1$ H = $384y^2$ I = $3 \times 5x \times 5x = 75x^2$ J = $15x^2$

EXERCICE 3 *15 min*

a. A = 8 × (-5) - 1 = -40 – 1 = -41

b. B = -6 × (4×(-3) + 1)

= -6 × (-12 + 1) = -6 × (-11) = 66

c. C = $(2\times(-4)+3)(-5\times(-4)+2)$

C = $(-8+3)(20+2)$

C = -5×22

C = -110

d. D = 8 × $(-1)^2$ + 2× (-1) - 10 = 8 × 1 - 2 - 10 = -4

e. E = $-(-5)^2$ + 3× (-5) + 4 = -25 -15 + 4 = - 36

f. F = $(2\times4 - 18)^2 = (8 - 18)^2 = (-10)^2 = 100$

V. Calcul littéral : développer

EXERCICE 1 *10 min*

$A = 3x^2 - 8x + 3x^2 - 7x + 10$
$A = 3x^2 + 3x^2 - 8x - 7x + 10$
$A = 6x^2 - 15x + 10$

$B = -5x^2 - 7 + 5x^2 - 3x + 3$
$B = -5x^2 + 5x^2 - 3x - 7 + 3$
$B = -3x - 4$

$C = -4x^2 + 1 - 9x^2 - 8x + 8$
$C = -4x^2 - 9x^2 - 8x + 1 + 8$
$C = -13x^2 - 8x + 9$

$D = 9x^2 - 4x - 2x^2 - 5x + 2$
$D = 9x^2 - 2x^2 - 4x - 5x + 2$
$D = 7x^2 - 6x + 2$

EXERCICE 2 *10 min*

$A = \underline{6x \times 5x} + \underline{6x \times 7}$
$A = 30x^2 + 42x$

$B = \underline{4 \times (-7x)} + \underline{4 \times 3}$
$B = -28x + 12$

$C = \underline{-2x \times 5x} - \underline{2x \times (-4)}$
$C = -10x^2 + 8x$

$D = \underline{2x \times 4x} + \underline{2x \times 3} + \underline{1 \times 4x} + \underline{1 \times 3}$
$D = 8x^2 + 6x + 4x + 3$
$D = 8x^2 + 10x + 3$

$E = \underline{9x \times 8x} + \underline{9x \times (-1)} - \underline{2 \times 8x} - \underline{2 \times (-1)}$
$E = 72x^2 - 9x - 16x + 2$
$E = 72x^2 - 25x + 2$

$F = \underline{-x \times 2x} - \underline{x \times (-3)} + \underline{4 \times 2x} + \underline{4 \times (-3)}$
$F = -2x^2 + 3x + 8x - 12$
$F = -2x^2 + 11x - 12$

$G = (4x - 2)(4x - 2)$
$G = \underline{4x \times 4x} + \underline{4x \times (-2)} - \underline{2 \times 4x} - \underline{2 \times (-2)}$
$G = 16x^2 - 8x - 8x + 4$
$G = 16x^2 - 16x + 4$

EXERCICE 3 *30 min*

$A = 3x - 8 - \underline{5 \times 3x} - \underline{5 \times (-8)}$
$A = 3x - 8 - 15x + 40$
$A = -12x + 32$

$B = 7x - 9 + \underline{7x \times 2x} + \underline{7x \times (-4)}$
$B = 7x - 9 + 14x^2 - 28x$
$B = 14x^2 - 21x - 9$

$C = 8x - 9 - (\underline{4x \times 9x} + \underline{4x \times 5} - \underline{2 \times 9x} - \underline{2 \times 5})$
$C = 8x - 9 - (36x^2 + 20x - 18x - 10)$
$C = 8x - 9 - 36x^2 - 20x + 18x + 10$
$C = -36x^2 + 8x - 20x + 18x - 9 + 10$
$C = -36x^2 + 6x + 1$

$D = 5x^2 - 10 - \underline{2x \times 2x} - \underline{2x \times (-1)} + \underline{1 \times 2x} + \underline{1 \times (-1)}$
$D = 5x^2 - 10 - 4x^2 + 2x + 2x - 1$
$D = 5x^2 - 4x^2 + 2x + 2x - 10 - 1$
$D = x^2 + 4x - 11$

$E = 9x - 7 - (3x - 2)(3x - 2)$
$E = 9x - 7 - (\underline{3x \times 3x} + \underline{3x \times (-2)} - \underline{2 \times 3x} - \underline{2 \times (-2)})$
$E = 9x - 7 - (9x^2 - 6x - 6x + 4)$
$E = 9x - 7 - 9x^2 + 6x + 6x - 4$
$E = -9x^2 + 9x + 6x + 6x - 7 - 4$
$E = -9x^2 + 21x - 11$

$F = \underline{x \times 2x} + \underline{x \times 1} - \underline{5 \times 2x} - \underline{5 \times 1} - \underline{8x \times 2x} - \underline{8x \times 1}$
$F = 2x^2 + x - 10x - 5 - 16x^2 - 8x$
$F = 2x^2 - 16x^2 + x - 10x - 8x - 5$
$F = -14x^2 - 17x - 5$

$G = -5x^2 - 5x + (9x + 1)(9x + 1)$
$G = -5x^2 - 5x + \underline{9x \times 9x} + \underline{9x \times 1} + \underline{1 \times 9x} + \underline{1 \times 1}$
$G = -5x^2 - 5x + 81x^2 + 9x + 9x + 1$
$G = -5x^2 + 81x^2 - 5x + 9x + 9x + 1$
$G = 76x^2 + 13x + 1$

$H = (4x - 1)(4x - 1) - (x - 1)(x + 1) \leftarrow$ IR
$H = \underline{4x \times 4x} + \underline{4x \times (-1)} - \underline{1 \times 4x} - \underline{1 \times (-1)} - (x^2 - 1)$
$H = 16x^2 - 4x - 4x + 1 - x^2 + 1$
$H = 16x^2 - x^2 - 4x - 4x + 1 + 1$
$H = 15x^2 - 8x + 2$

VI. Calcul littéral : factoriser

EXERCICE 1 *10 min*

$A = 6 \times x - 6 \times 6$
$A = 6(x - 6)$

$B = 12 \times x^2 + 12 \times 2$
$B = 12(x^2 + 2)$

$C = 2x \times 2x + 2x \times (-3)$
$C = 2x(2x - 3)$

$D = 3x \times 5x + 3x \times 6$
$D = 3x(5x + 6)$

$E = 2x \times 1 + 2x \times (-2x)$
$E = 2x(1 - 2x)$

$F = 3 \times 9x^2 + 3 \times 1$
$F = 3(9x^2 + 1)$

$G = 6 \times x + 6 \times (-1)$
$G = 6(x - 1)$

EXERCICE 2 *15 min*

$A=(x-1)[(5x+7)+(2x+7)]$
$A=(x-1)[5x+7+2x+7]$
$A=(x-1)(7x+14)$

$B=[5x-(3x-1)](x-8)$
$B=[5x-3x+1](x-8)$
$B=(2x+1)(x-8)$

$C=(2x-1)(4x-9)-(2x-1)(2x-1)$
$C=(2x-1)[(4x-9)-(2x-1)]$
$C=(2x-1)[4x-9-2x+1]$
$C=(2x-1)(2x-8)$

$D=(5x+1)\times 1+(9x+2)(5x+1)$
$D=(5x+1)[1+(9x+2)]$
$D=(5x+1)[1+9x+2]$
$D=(5x+1)(9x+3)$

EXERCICE 3 *15 min*

$A=x^2-2^2$
$A=(x+2)(x-2)$

$B=7^2-(4x)^2$
$B=(7+4x)(7-4x)$

$C=[(3x+6)+(4x-2)][(3x+6)-(4x-2)]$
$C=[3x+6+4x-2][3x+6-4x+2]$
$C=(7x+4)(-x+8)$

$D=10^2-(9-2x)^2$
$D=[10+(9-2x)][10-(9-2x)]$
$D=[10+9-2x][10-9+2x]$
$D=(-2x+19)(2x+1)$

VII. Résoudre une équation

EXERCICE 1 *15 min*

a. $8x\cancel{-3}\cancel{+3}=10+3$
$8x=13$
$\frac{\cancel{8}x}{\cancel{8}}=\frac{13}{8}$
$x=\frac{13}{8}$

b. $\cancel{18}\cancel{-18}-5x=-7-18$
$-5x=-25$
$\frac{\cancel{-5}x}{\cancel{-5}}=\frac{-25}{-5}$
$x=5$

c. $\cancel{-12}\cancel{+12}+2x=-36+12$
$2x=-24$
$\frac{\cancel{2}x}{\cancel{2}}=\frac{-24}{2}$
$x=-12$

d. $-x\cancel{+30}\cancel{-30}=-70-30$
$-x=-100$
$x=100$

e. $\cancel{90}\cancel{-90}+7x=69-90\cancel{-7x}\cancel{+7x}$
e. $7x=-21$
e. $\frac{\cancel{7}x}{\cancel{7}}=\frac{-21}{7}$
e. $x=-3$

f. $\cancel{20}\cancel{-20}+x=12-20\cancel{-x}\cancel{+x}$
f. $x=-8$

EXERCICE 2 *15 min*

a. $6x-8x\cancel{-4}\cancel{+4}=\cancel{8x}\cancel{-8x}+7+4$
a. $-2x=11$
a. $\frac{\cancel{-2}x}{\cancel{-2}}=\frac{11}{-2}$
a. $x=\frac{-11}{2}$

b. $\cancel{9}\cancel{-9}+15x-11x=\cancel{11x}\cancel{-11x}-9-9$
b. $4x=-18$
b. $\frac{\cancel{4}x}{\cancel{4}}=\frac{-18}{4}$
b. $x=\frac{-9}{2}$

c. $-14x-20x\cancel{-7}\cancel{+7}=\cancel{20x}\cancel{-20x}+3+7$
c. $-34x=10$
c. $\frac{\cancel{-34}x}{\cancel{-34}}=\frac{10}{-34}$
c. $x=\frac{-5}{17}$

d. $6x-5x\cancel{-12}\cancel{+12}=17+12\cancel{+5x}\cancel{-5x}$
d. $x=29$

e. $7x+4x\cancel{-1}\cancel{+1}=\cancel{-4x}\cancel{+4x}-6+1$
e. $11x=-5$
e. $\frac{\cancel{11}x}{\cancel{11}}=\frac{-5}{11}$
e. $x=\frac{-5}{11}$

EXERCICE 3 *15 min*

a. Un produit est nul ssi au moins un des facteurs est nul:

$5x-2=0$ *ou* $8x-4=0$

$5x\cancel{-2}\cancel{+2}=0+2$ *ou* $8x\cancel{-4}\cancel{+4}=0+4$

$5x=2$ *ou* $8x=4$

$\frac{\cancel{5}x}{\cancel{5}}=\frac{2}{5}$ *ou* $\frac{\cancel{8}x}{\cancel{8}}=\frac{4}{8}$

$x=\frac{2}{5}$ *ou* $x=\frac{1}{2}$

solutions : $\frac{2}{5}$ *et* $\frac{1}{2}$

b. Un produit est nul ssi au moins un des facteurs est nul:

$5x=0$ *ou* $27-9x=0$

$\frac{\cancel{5}x}{\cancel{5}}=\frac{0}{5}$ *ou* $\cancel{27}\cancel{-27}-9x=0-27$

$x=0$ *ou* $-9x=-27$

$\frac{\cancel{-9}x}{\cancel{-9}}=\frac{-27}{-9}$

$x=3$

solutions : 0 *et* 3.

c. Un produit est nul ssi au moins un des facteurs est nul:

$8x-10=0$

$8x\cancel{-10}\cancel{+10}=0+10$

$8x=10$

$\frac{\cancel{8}x}{\cancel{8}}=\frac{10}{8}$

$x=\frac{5}{4}$

solution : $\frac{5}{4}$

d. $x^2=7$

$x=\sqrt{7}$ *ou* $x=-\sqrt{7}$

solutions : $\sqrt{7}$ *et* $-\sqrt{7}$

e. Un carré est toujours supérieur ou égal à 0.

Pas de solution.

f. Un produit est nul ssi au moins un des facteurs est nul:

$3-5x=0$ *ou* $2x+8=0$

$\cancel{3}\cancel{-3}-5x=0-3$ *ou* $2x\cancel{+8}\cancel{-8}=0-8$

$-5x=-3$ *ou* $2x=-8$

$\frac{\cancel{-5}x}{\cancel{-5}}=\frac{-3}{-5}$ *ou* $\frac{2x}{2}=\frac{-8}{2}$

$x=\frac{3}{5}$ *ou* $x=-4$

solutions : $\frac{3}{5}$ *et* -4

EXERCICE 4

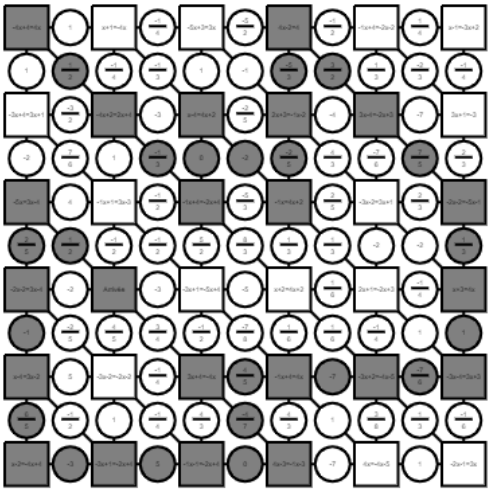

VIII. *Arithmétique*

EXERCICE 1

a. par 2 : 12, 30, 246, 4 238
b. par 3 : 12, 30, 27, 246
c. par 5 : 30, 325
d. par 9 : 27

EXERCICE 2

a. 210 = 2 × 5 × 3 × 7
b. 442 = 2 × 13 × 17
c. 180 = 3 × 2 × 3 × 2 × 5 = $2^2 \times 3^2 \times 5$
d. 507 = 3 × 13^2

EXERCICE 3

1. 900 = 3 × 3 × 2 × 5 × 2 × 5
   750 = 2 × 5 × 5 × 3 × 5

2. $\frac{900}{750}=\frac{\cancel{3}\times 3\times\cancel{2}\times\cancel{5}\times 2\times\cancel{5}}{\cancel{2}\times\cancel{5}\times\cancel{5}\times\cancel{3}\times 5}=\frac{6}{5}$

EXERCICE 4

1. 819 = 3 × 3 × 7 × 13
   2 205 = 5 × 3 × 3 × 7 × 7

2. 162 = 2 × 3 × 3 × 3 × 3
   725 = 5 × 5 × 29

$$\frac{162}{2205}\times\frac{725}{819}=\frac{2\times\cancel{3}\times\cancel{3}\times\cancel{3}\times\cancel{3}}{\cancel{5}\times\cancel{3}\times\cancel{3}\times 7\times 7}\times\frac{\cancel{5}\times 5\times 29}{\cancel{3}\times\cancel{3}\times 7\times 13}=\frac{290}{4\,459}$$

Organisation et gestion de données, fonctions

I. Proportionnalité

EXERCICE 1 *5 min*

Prix d'une punaise dans la 1ère boîte : 3,25 ÷ 50 = 0,065 €.

Prix d'une punaise dans la 2e boîte : 1,30 ÷ 20 = 0,065 €. Le prix est donc proportionnel au nombre de punaises.

EXERCICE 2 *10 min*

1. 20,25 × 6 ÷ 15 = 8,10 €.

2. 4,20 × 0,6 = 2,52 €

3. V= 10 × 10 × 10 = 1 000 cm^3

Masse du cube : 11,35 × 1 000 = 11 350 g

EXERCICE 3

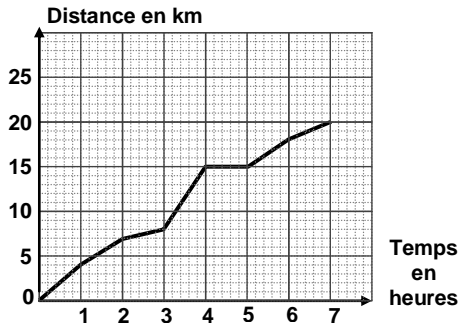

5 min

1. Non, car le graphique n'est pas une ligne droite.

2. **a.** 7h

b. 20 km

c. 18 km

d. 3h

3. Les randonneurs se sont arrêtés.

II. Proportions et pourcentages

EXERCICE 1 *15 min*

1. 45 × 2 ÷ 3 = 30 km

2. 210 × 20 ÷ 100 = 42 élèves

3. $\frac{43,20 \times 4}{9} = 19,20$ € pour Lukas.

$43,20 - 19,20 = 24$ € restants.

$\frac{24 \times 2}{3} = 16$ € pour Marie.

$24 - 16 = 8$. Il lui reste 8 €.

4. $200 \times \frac{35}{100} = 70$ femmes dans l'entreprise.

$70 \times \frac{10}{100} = 7$ femmes ne travaillent pas le samedi.

EXERCICE 2 *15 min*

Pendant une période de soldes, on a interrogé 7 200 personnes dans le cadre d'une étude marketing :

- 68 % des personnes de l'étude sont des femmes.
- 75 % des femmes ont effectué un achat dans un magasin
- 1152 hommes ont fait un achat.

1. $7200 \times \frac{70}{100} = 5040$ femmes interrogées.

$7200 - 5040 = 2160$ hommes interrogés.

2. $5040 \times \frac{75}{100} = 3780$ femmes ont effectué un achat.

3. $\frac{1152}{2160} \approx 0,53 \approx 53$ % des hommes ont effectué un achat.

EXERCICE 3 *15 min*

	Garçons	Filles	Total
Motorisés	130	220	350
Non motorisés	270	380	650
Total	400	600	1 000

1.

2. a. $\frac{400}{1000} = 0,4 = 40$ % de garçons.

b. $\frac{220}{1000} = 0,22 = 22$ % de filles motorisées.

3. a. $\frac{350}{1000} = \frac{7}{20}$ des élèves sont motorisés.

b. $\frac{270}{1000} = \frac{27}{100}$ des élèves sont des garçons non motorisés.

III. Notion de fonction

Exercice 1

a. $g(5) = 8$ **b.** $g(-4) = 10$ **c.** $g(7) = 0$ **d.** $g(0) = -11$ **e.** $g(-2) = 5$ **f.** $g(1) = 4$
g. $g(9) = 5$ **h.** $g(-1) = 20$ **i.** $g(3) = 9$

Exercice 2

a. 2,5
b. 1
c. 0. **d.** 1,5.
e. 1,5 .
f. -1,5 ou -3
g. 1
h. -0,5 ou -2

EXERCICE 3

1. $g(2) = 5 - 2^2 = 5 - 4 = 1$.
2. $g(-1) = 5 - (-1)^2 = 5 - 1 = 4$.
3.

x	–3	–2	–1	0	1	2	3
$f(x)$	-4	1	4	5	4	1	-4

4.

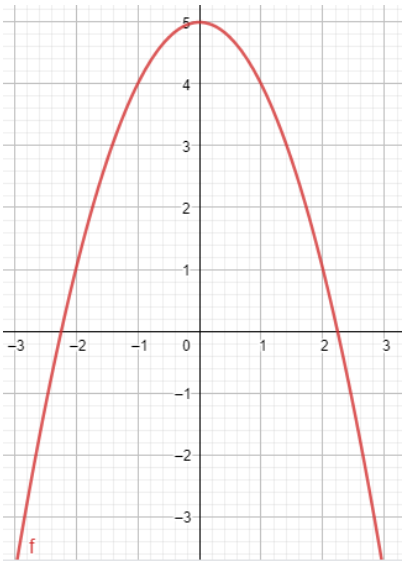

Exercice 4

1. $h(4) = \frac{4+6}{4-2} = \frac{10}{2} = 5$
2. On ne peut pas diviser par 0, donc on ne peut pas diviser par 2-2.

IV. Fonctions affines, linéaires et constantes

Exercice 1

- oui a = -3 et b=5
- oui a=2 et b=-1
- oui a=-5 et b=10
- oui a= $\frac{1}{5}$ et b=-8
- non
- oui a=15 et b=5
- non
- oui a=0 et b=9
- oui a= $\frac{7}{2}$ et b=-6
- oui a=-1 et b=-7
- oui a=3 et b=0
- oui a=1 et b=3
- non

Exercice 2

$f \leftrightarrow d_2$
$t \leftrightarrow d_4$
$g \leftrightarrow d_6$
$s \leftrightarrow d_1$
$k \leftrightarrow d_5$
$m \leftrightarrow d_3$

EXERCICE 3

1. $h(-5) = -2 \times (-5) + 3 = 10 + 3 = 13$.
2. $h(4) = -2 \times 4 + 3 = -8 + 3 = -5$.
3. $h(x) = 1,72$

$-2x + 3 = 1,72$

$-2x + \cancel{3} - \cancel{3} = 1,72 - 3$

$-2x = -1,28$

$\frac{\cancel{-2}x}{\cancel{-2}} = \frac{-1,28}{-2}$

$x = 0,64$.

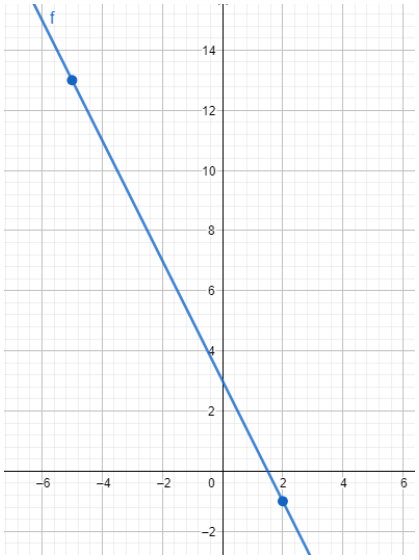

EXERCICE 4

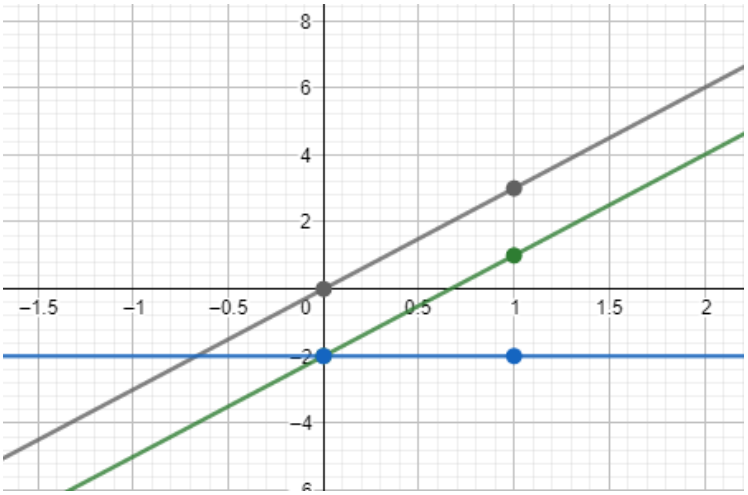

- $f(0)=0$ $f(1)=3$
- $g(0)=-2$ $g(1)=1$
- $h(0)=-2$ $h(1)=-2$

Exercice 5

1. =-8*B1
2. -24 ÷ (-8) = 3
3. $h(x)=f(x)\times g(x)$

$h(x)=-8x\times(-6x+4)$

$h(x)=\underline{-8x\times(-6x)}-\underline{8x\times 4}$

$h(x)=48x^2-32x$

Ce n'est pas une fonction affine.

V. Statistiques

EXERCICE 1

1. Effectif total : 6 + 5 + 3 + 3 + 2 + 3 = 22

$\frac{0\times6+1\times5+2\times3+3\times3+4\times2+5\times3}{22}\approx 2{,}22$

2. L'effectif total est 22 donc on fait deux groupes de 11 valeurs.

La médiane est située entre la 11e et la 12e valeur, donc entre 1 et 2.

m = 1,5

3. e = 5 – 0 = 5

EXERCICE 2

1. moy =

$\frac{14+13+14+15+17+21+24+25+24+21+18+19}{12}\approx 19$

2. L'effectif total est de 12, donc la médiane est entre la 6e et la 7e valeur, donc entre 21 et 24.

m = 22,5

3. e= 25 – 13 = 12

EXERCICE 3

Le diagramme en bâtons ci-contre représente la répartition des notes des élèves d'une classe de 3e lors d'un devoir de mathématiques.

1. Effectif total : 1 + 4 + 3 + 5 + 3 + 4 + 6 + 2 + 1 = 29

moy = $\frac{7\times1+8\times4+10\times3+11\times5+13\times3+14\times4+15\times6+17\times2+18\times1}{29}\approx 12{,}4$

2. L'effectif total est de 29, donc on fait deux groupes de 14 valeurs et la médiane est la 15e valeur.

m = 13.

3. e = 18 – 7 = 11.

VI. Probabilités

EXERCICE 1 *5 min*

1. P(Obtenir un carreau) = $\frac{1}{4}$ ou $\frac{13}{52}$ ou 25%

P(Obtenir un valet) = $\frac{4}{52}=\frac{1}{13}$

P(Obtenir un valet de carreau) = $\frac{1}{52}$

2. Oui, on ajoute deux issues favorables : P(obtenir un carreau) = $\frac{15}{54}$

EXERCICE 2 *5 min*

1. p(tirer une boule blanche) = $\frac{5}{23}$

2. p(tirer une boule noire) = $\frac{8}{23}$

3. p(tirer une boule qui porte le numéro 4) = $\frac{3}{23}$

4. p(tirer une boule qui porte le numéro 9) = $\frac{1}{23}$

EXERCICE 3 *10 min*

1. P(obtenir la lettre T) = $\frac{4}{8}=\frac{1}{2}$. Léa a raison.

2. P(M) = $\frac{3}{8}$

3. P($\overline{M}$) = 1 - $\frac{3}{8}=\frac{5}{8}$.

EXERCICE 4 *10 min*

		Urne 1		
		1	2	3
Urne 2	1	(1 ; 1)	(1 ; 2)	(1 ; 3)
	2	(2 ; 1)	(2 ; 2)	(2 ; 3)
	3	(3 ; 1)	(3 ; 2)	(3 ; 3)

$P=\frac{6}{9}=\frac{2}{3}$

Espace et géométrie

I. L'égalité de Pythagore

EXERCICE 1 *15 min*

1. Le triangle MNP est rectangle en M.
D'après l'égalité de Pythagore, on a :
$NP^2 = NM^2 + MP^2 = 5{,}2^2 + 4{,}8^2 = 50{,}08$
$NP = \sqrt{50{,}08} \approx 7{,}1$ m.

2. Le triangle RST est rectangle en T.
D'après l'égalité de Pythagore, on a :
$RT^2 = RS^2 - ST^2 = 10{,}9^2 - 6^2 = 82{,}81$
$RT = \sqrt{82{,}81} \approx 9{,}1$ cm.

3. Le triangle ABC est rectangle en B.
D'après l'égalité de Pythagore, on a :
$BC^2 = CA^2 - BA^2 = 6{,}8^2 - 5{,}2^2 = 19{,}2$
$BC = \sqrt{19{,}2} \approx 4{,}4$ cm.

EXERCICE 2 *15 min*

1. Le triangle ABD est rectangle en A.
D'après l'égalité de Pythagore, on a :
$BD^2 = BA^2 + AD^2 = 1{,}5^2 + 6^2 = 38{,}25$
$BD = \sqrt{38{,}25} \approx 6{,}2$ cm.

2. Le triangle CBD est rectangle en B.
D'après l'égalité de Pythagore, on a :
$CD^2 = CB^2 + BD^2 = 12^2 + 38{,}25 = 182{,}25$
$CD = \sqrt{182{,}25} = 13{,}5$ cm.

EXERCICE 3 *10 min*

1. $EG^2 = 7{,}5^2 = 56{,}25$ et $EF^2 + FG^2 = 4{,}5^2 + 6^2 = 56{,}25$
On constate que l'égalité de Pythagore est vérifiée,
donc le triangle EFG est rectangle en F.

2. $EG^2 = 7^2 = 49$ et $EF^2 + FG^2 = 3{,}6^2 + 6^2 = 48{,}96$
On constate que l'égalité de Pythagore n'est pas vérifiée,
donc le triangle EFG n'est pas rectangle.

EXERCICE 4 *10 min*

D'une part : $29^2 = 841$
et d'autre part $21^2 + 20^2 = 841$
On constate que l'égalité de Pythagore est vérifiée,
donc le triangle formé par l'étagère et le mur est rectangle.
L'étagère est bien horizontale

II. Translation

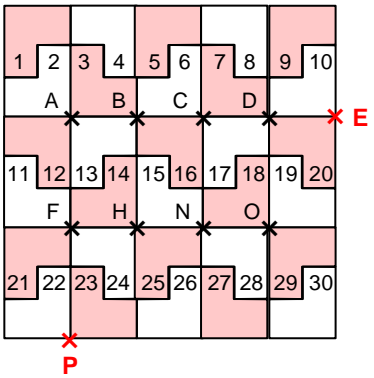

EXERCICE 1 *15 min*

1.
- la 25
- la 18
- la 27
- la 13

2.
- la 13
- la 6
- la 11
- la 8

3. Elles sont l'inverse l'une de l'autre.

4.
- H
- H est l'image de D par la translation qui transforme C en F,

donc CDHF est un parallélogramme.
N est l'image de E par la translation qui transforme C en F,
donc CENF est un parallélogramme.

EXERCICE 2

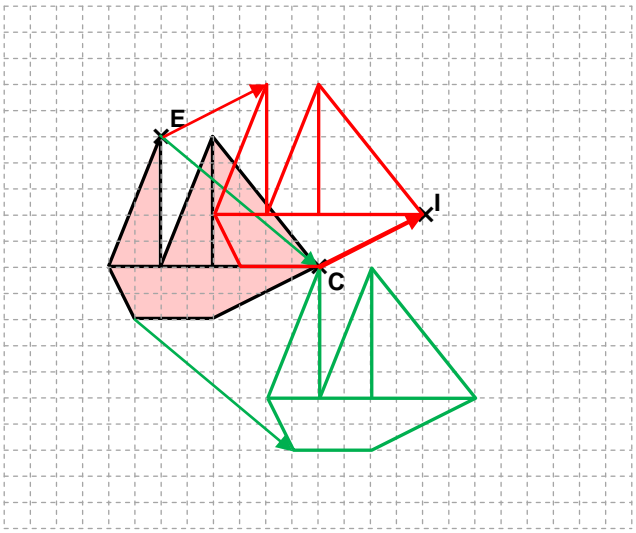

20 min

EXERCICE 3 *10 min*

1.

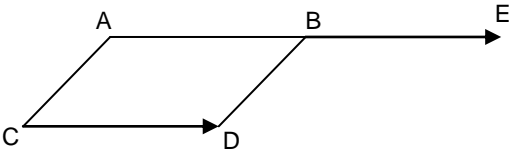

2. ABDC est un parallélogramme, donc B est l'image de A
par la translation qui transforme C en D.
Or, E est l'image de B par la translation qui transforme C en D.
B est donc le milieu de [AE].

III. Trigonométrie

EXERCICE 1 *10 min*

a. Le triangle SOL est rectangle en O.

$\cos(OSL) = \frac{SO}{SL}$

$\frac{\cos(27)}{1} = \frac{SO}{5{,}5}$

$SO = \frac{5{,}5 \times \cos(27)}{1} \approx 4{,}9$ cm

b. Le triangle SOL est rectangle en S.

$\tan(SOL) = \frac{SL}{SO}$

$\frac{\tan(56)}{1} = \frac{7}{SO}$

$SO = \frac{7 \times 1}{\tan(56)} \approx 4{,}7$ cm

c. Le triangle SOL est rectangle en L.

$\sin(SOL) = \frac{SL}{SO}$

$\frac{\sin(83)}{1} = \frac{5}{SO}$

$SO = \frac{5 \times 1}{\sin(83)} \approx 5$ cm

EXERCICE 2

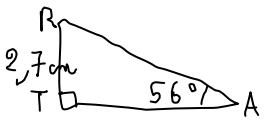

10 min

Dans le triangle RAT rectangle en T,

$\tan(RAT) = \frac{RT}{TA}$

$\frac{\tan(56)}{1} = \frac{2,7}{TA}$

$TA = \frac{2,7 \times 1}{\tan(56)} \approx 1,8$ cm

Dans le triangle RAT rectangle en T,

$\sin(RAT) = \frac{RT}{RA}$

$\frac{\sin(56)}{1} = \frac{2,7}{RA}$

$RA = \frac{2,7 \times 1}{\sin(56)} \approx 3,3$ cm

EXERCICE 3 *10 min*

a. Le triangle MON est rectangle en M.

$\sin(MNO) = \frac{MO}{NO}$

$\sin(MNO) = \frac{2}{5}$

$MNO \approx 24°$

b. Le triangle MON est rectangle en M.

$\cos(MNO) = \frac{MN}{NO}$

$\cos(MNO) = \frac{1,6}{2}$

$MNO \approx 37°$

c. Le triangle MON est rectangle en O.

$\tan(MNO) = \frac{MO}{NO}$

$\tan(MNO) = \frac{5}{7}$

$MNO \approx 36°$

d. Le triangle PNO est rectangle en N.

$\cos(PON) = \frac{NO}{OP}$

$\frac{\cos(55)}{1} = \frac{NO}{8,5}$

$NO = \frac{8,5 \times \cos(55)}{1} \approx 4,9$ cm

Le triangle MON est rectangle en M.

$\sin(MNO) = \frac{MO}{NO}$

$\sin(MNO) = \frac{2}{4,9}$

$MNO \approx 24°$

EXERCICE 4 *20 min*

1. Dans le triangle ACH rectangle en H, la somme des angles est 180°, donc $ACH = 90° - HAC$.

2. $BAH = BAC - HAC = 90° - HAC$.

3. On peut en déduire que $ACH = BAH$.

4. Dans le triangle ACH rectangle en H, $\tan(ACH) = \frac{HA}{HC} = \frac{4,8}{6,4} = \frac{48}{64} = \frac{3}{4}$

5. Dans le triangle BAH rectangle en H, $\tan(BAH) = \frac{HA}{BH} = \frac{4,8}{BH}$

6. Ainsi, $\frac{4,8}{BH} = \tan(BAH) = \frac{3}{4}$

$BH = \frac{4 \times 4,8}{3} = 6,4$ cm

7. $\tan(ACH) = \frac{3}{4}$ donc $ACH \approx 37°$

Algorithmique et programmation

I. Sans ordinateur ni tablette

Exercice 1

1. Le point de départ a pour coordonnées **(-200 , -100).**
2. **5 triangles** sont dessinés par le script.
3. **a**. Le côté du 2e triangle a pour longueur 100 – 20 = **80 pixels**.

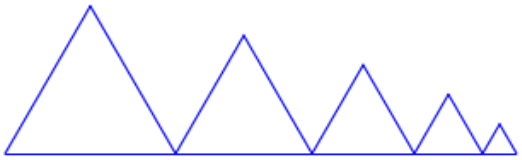

   b. voir ci-contre

4. On peut placer cette instruction **après l'instruction 8 ou l'instruction 9 (mais toujours dans le bloc « répéter »)**.

Exercice 2

1. 2 × 2 – 9 = 4 – 9 = −5. En choisissant 2 comme nombre de départ le programme renvoie −5.

2. a. 5 × 5 – 9 = 25 – 9 = 16. Le programme renvoie 16 si on choisit 5 au départ.
b. (−4)× (−4) – 9 = 16 – 9 = 7. Le programme renvoie 7 si on choisit −4 au départ.

1. **3.** On veut résoudre l'équation :

$x \times x - 9 = 0$

$x^2 = 9$

$x = -3$ ou $x = 3$

Il faut donc choisir −3 ou 33au départ pour que le programme renvoie 0.

Exercice 3

1. Le dessin 2 ne peut pas être réalisé (il faudrait s'orienter dans l'autre sens et utiliser la flèche gauche).
2.

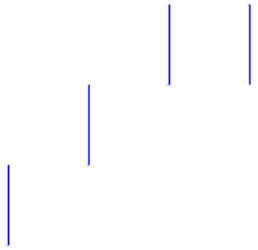

Exercice 4

1. a. $x = 5$
étape 1 = 6 × 5 = 30
étape 2 = 30 + 10 = 40
résultat = 40 : 2 = 20
dire « J'obtiens finalement 20 ».

b. $x = 7$
étape 1 = 6 × 7 = 42
étape 2 = 42 + 10 = 52
résultat = 52 : 2 = 26
dire « **J'obtiens finalement 26** ».

2. résultat = 8 donc étape 2 = 8 × 2 = 16
étape 1 = 16 – 10 = 6
$x = 1$
Julie a choisi **le nombre 1.**

3. étape 1 = $6 \times x = 6x$
étape 2 = $6x + 10$
résultat = $(6x + 10) : 2 = \mathbf{3x + 5}$

4. Soit x le nombre choisi.
Le programme de Maxime donne : $(x + 2) \times 5 = 5x + 10$.
On veut que $5x + 10 = 3x + 5$

$$2x + 10 = 5$$
$$2x = -5$$
$$x = \frac{-5}{2}.$$

Si on choisit $\mathbf{\frac{-5}{2}}$, les deux programmes donnent le même résultat.

II. Avec ordinateur ou tablette

EXERCICE 1

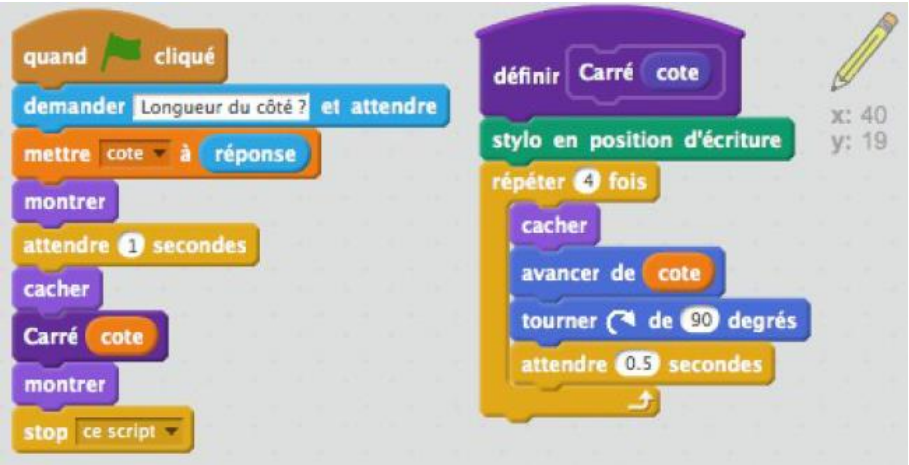

EXERCICE 2

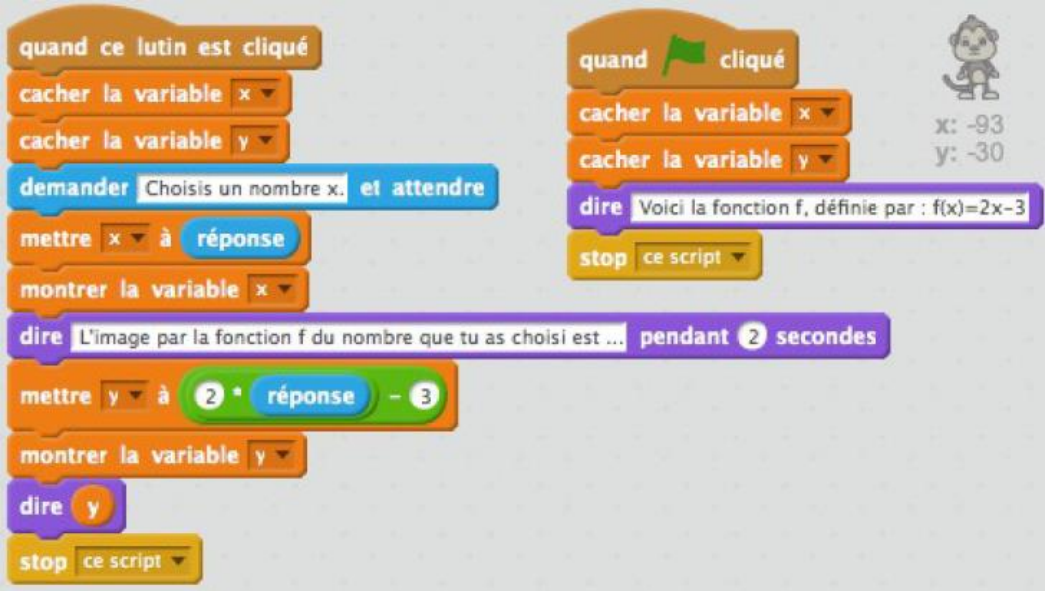

Exercice 3

```
quand [drapeau] cliqué
cacher
effacer tout
mettre x à -200
mettre y à (3 * x) + 50
relever le stylo
aller à x: x y: y
répéter 40 fois
    ajouter à x 10
    mettre y à (3 * x) + 50
    stylo en position d'écriture
    aller à x: x y: y
    attendre 0.1 secondes
stop ce script
```

x: 200
y: 215

Exercice 4

```
quand [drapeau] cliqué
mettre compteur à 0
dire Combien font... pendant 1 secondes
Poser une question
stop ce script

quand je reçois réponse
si (c = c2) alors
    ajouter à compteur 1
    jouer le son screech
    dire Exact ! pendant 1 secondes
    Poser une question
sinon
    jouer le son alien creak1
    dire Erreur ! pendant 1 secondes
    Poser une question
stop ce script

définir Poser une question
si (compteur < 4) alors
    mettre a à nombre aléatoire entre 1 et 10
    dire a pendant 1 secondes
    dire fois pendant 1 secondes
    mettre b à nombre aléatoire entre 1 et 10
    dire b pendant 1 secondes
    dire ? pendant 1 secondes
    envoyer à tous Question
    stop ce script
sinon
    dire Bravo ! pendant 2 secondes
    jouer le son clapping jusqu'au bout
stop tout
```

x: -93
y: 59

```
quand je reçois Question
mettre c à (a * b)
demander ? et attendre
mettre c2 à réponse
dire c2 pendant 1 secondes
envoyer à tous réponse
stop ce script
```

x: 103
y: -75

Corrigé du test

Exercice 1

$$\frac{320 \times 150}{500}$$

Exercice 2
10%

Exercice 3
Faux

Exercice 4
Le graphique A

Exercice 5
30%

Exercice 6
Faux

Exercice 7
Non

Exercice 8
Vrai – Vrai – Vrai – Vrai - Faux

Exercice 9
Vrai – Vrai – Faux - Vrai

Exercice 10
Vrai – Faux - Vrai

Exercice 11
Oui

Exercice 12
100 m

Exercice 13
$EG^2 = 149$

Exercice 14
Vrai – Faux – Vrai – Vrai - Vrai

Exercice 15
d1 est parallèle à d2 et d4 est perpendiculaire à d1

Exercice 16
Les diagonales [AC] et [BD] se coupent en leur milieu.
Or, si un quadrilatère a ses diagonales qui se coupent en leur milieu alors c'est un parallélogramme.
J'en conclus que ABCD est un parallélogramme.

Exercice 17
$a \times 3 - 7$

Corrigés des jeux

Jeu 1 : Sudoku

9	5	8	1	4	6	2	7	3
7	1	3	9	2	5	8	6	4
6	4	2	3	7	8	5	9	1
4	7	5	6	8	2	1	3	9
3	9	6	7	5	1	4	2	8
2	8	1	4	3	9	7	5	6
8	6	7	2	1	3	9	4	5
5	2	9	8	6	4	3	1	7
1	3	4	5	9	7	6	8	2

Jeu 4 : Le carré masqué

Réponse : 27 (8 est voisin de 5, 6, 7 et 9)

Jeu 5 : Sudoku killer

8	2	4	3	9	7	1	6	5
1	6	5	4	8	2	3	9	7
7	3	9	5	1	6	8	4	2
5	8	1	9	4	3	7	2	6
4	7	2	1	6	5	9	3	8
3	9	6	2	7	8	4	5	1
6	1	3	8	2	9	5	7	4
9	4	7	6	5	1	2	8	3
2	5	8	7	3	4	6	1	9

Jeu 6 : Mathador

Coup Mathador :
16 – 8 = 8 ; 8 ÷ 4 = 2 ; 10 x 2 = 20 ; 20 + 5 = 25

10 points :
16 ÷ 4 = 4 ; 8 ÷ 4 = 2 ; 10 x 5 = 50 ; 50 ÷ 2 = 25

9 points :
16 ÷ 8 = 2 ; 4 – 2 = 2 ; 10 x 5 = 50 ; 50 ÷ 2 = 25

8 points :
16 ÷ 8 = 2 ; 5 x 2 = 10 ; 10 x 10 = 100 ; 100 ÷ 4 = 25

…

Jeu 8 : Sudoku irrégulier

9	5	6	7	4	1	8	2	3
3	2	7	8	1	5	4	9	6
1	8	4	2	9	6	5	3	7
4	7	2	6	3	8	1	5	9
8	9	3	5	6	2	7	1	4
5	1	9	4	7	3	6	8	2
7	6	1	3	5	9	2	4	8
2	4	5	9	8	7	3	6	1
6	3	8	1	2	4	9	7	5

Jeu 10 : Calissons

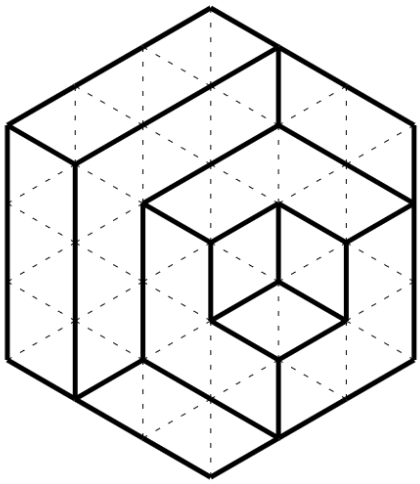

Jeu 9 : Une grande différence

3 012 – 2 310 = **702**.

Jeu 12 : Les cubes

Réponse **A**

Jeu 13 : Sudoku killer niveau 2

3	2	4	6	9	5	7	1	8
8	9	5	2	1	7	3	4	6
7	1	6	3	4	8	9	5	2
6	4	2	1	5	3	8	7	9
1	8	3	7	2	9	5	6	4
9	5	7	4	8	6	2	3	1
4	6	8	5	3	2	1	9	7
2	3	1	9	7	4	6	8	5
5	7	9	8	6	1	4	2	3

Jeu 14 : Le seau

2 L correspondent à un quart du seau, donc il a un volume de **8 L**.

Jeu 15 : La roue

Réponse : **10**

Jeu 17 : Sudoku irrégulier niveau 2

4	6	9	2	7	8	1	3	5
3	2	1	7	6	5	8	4	9
5	8	7	1	3	6	9	2	4
8	9	2	5	1	4	3	6	7
9	1	5	3	4	7	2	8	6
2	7	3	4	8	9	6	5	1
7	3	6	9	5	2	4	1	8
1	4	8	6	9	3	5	7	2
6	5	4	8	2	1	7	9	3

Jeu 18 : Sudoku niveau 3

6	7	8	1	2	9	5	4	3
1	9	4	5	8	3	7	2	6
5	3	2	4	7	6	9	8	1
9	4	6	2	5	7	1	3	8
8	2	5	3	6	1	4	7	9
3	1	7	8	9	4	6	5	2
7	5	9	6	3	2	8	1	4
2	8	1	9	4	5	3	6	7
4	6	3	7	1	8	2	9	5

Tu as fini le cahier ?

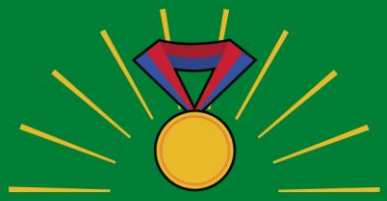

Félicitations !

Tu peux continuer à t'entraîner (ou t'avancer) :

Ici

en sélectionnant les chapitres puis « exercices en ligne »

ou là

ou encore là

en sélectionnant le niveau (3e ou 2de), puis les chapitres puis « exercices interactifs »

Pour aller plus loin !

Pourquoi la carte du monde « classique » est fausse

Classer les objets du quotidien avec les maths

Fabrique ton pavage

Estimer Pi grâce au hasard